BACCALAURÉAT GÉNÉRAL

SESSION 2009

PHYSIQUE-CHIMIE

Série S

DURÉE DE L'ÉPREUVE : **3 h 30** – COEFFICIENT : **8**

spécialité

L'usage des calculatrices EST autorisé.

Ce sujet ne nécessite pas de feuille de papier millimétré.

Les données sont en italique.

Ce sujet comporte un exercice de CHIMIE et deux exercices de PHYSIQUE présentés sur 11 pages numérotées de 1 à 11, y compris celle-ci.

Les pages d'annexes (pages 10 et 11) SONT À RENDRE AGRAFÉES À LA COPIE, même si elles n'ont pas été complétées.

Le candidat doit traiter les trois exercices qui sont indépendants les uns des autres.

EXERCICE I. LE SYNTHOL® (6,5 points)

Médicament créé en 1925 par M. Roger, pharmacien à Orléans, le Synthol® est une solution alcoolisée utilisée en application locale pour calmer les douleurs, décongestionner et désinfecter.

La notice donne la composition du médicament :

Pour 100 g de solution, la composition en substance active est :

Levomenthol.....0,2600 g

Vératrole.....0,2600 g

Résorcinol.....0,0210 g

Acide salicylique.....0,0105 g

Les autres composants sont l'huile essentielle de géranium, l'huile essentielle de cédrat, le jaune de quinoléine (E104).

Toutes les espèces chimiques présentes dans le Synthol® sont solubilisées dans un solvant à base d'éthanol à 96% et d'eau purifiée (titre alcoolique 34,5% en volume).

Après une étude de quelques composés du Synthol®, on vérifiera par un dosage la teneur en acide salicylique de la solution commerciale.

Les deux parties sont indépendantes.

1. Quelques composés du Synthol®

1.1. *On veut identifier les formules de l'acide salicylique, du résorcinol et du vératrole qui entrent dans la composition du Synthol® .*

Sachant que l'acide salicylique est un acide carboxylique et que le résorcinol possède deux groupements hydroxyle, identifier les trois molécules en leur attribuant leur numéro.

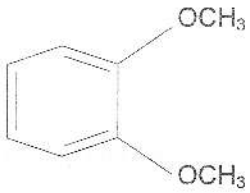

molécule N°1

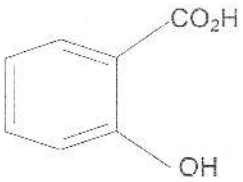

molécule N°2

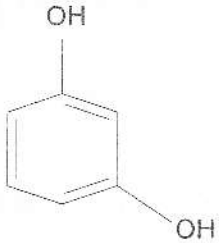

molécule N°3

1.2. Étude de l'acidité d'une solution d'acide salicylique

On note AH la molécule d'acide salicylique. On introduit une quantité de matière $n_0 = 7{,}20\times10^{-4}$ mol de l'acide AH dans un volume V_0 = 100,0 mL d'eau distillée de façon à obtenir une solution de concentration c_0.
Après agitation la valeur du pH mesuré est 2,6.

1.2.1. Écrire l'équation de la réaction de l'acide avec l'eau.

1.2.2. Construire le tableau descriptif de l'évolution du système et le compléter en utilisant des expressions littérales.

1.2.3. Donner la relation entre l'avancement à l'équilibre $x_{éq}$, V_0 et le pH de la solution.

1.2.4. Pour la solution préparée, calculer l'avancement à l'équilibre $x_{éq}$.

1.2.5. Définir le taux d'avancement à l'équilibre. Calculer sa valeur. La transformation est-elle totale ?

2. Dosage de l'acide salicylique dans le Synthol®

Données :

Formule brute de l'acide salicylique : $C_7H_6O_3$

Masse molaire de l'acide salicylique : M_A = 138 g.mol^{-1}

Masse volumique de la solution pharmaceutique : ρ = 0,950 g.mL^{-1}

On admet que l'acide salicylique est le seul composé acide dans la solution pharmaceutique.

2.1. Calcul de la concentration de l'acide salicylique dans la solution pharmaceutique.

À l'aide des informations fournies sur la notice et des données ci-dessus, calculer la quantité de matière d'acide salicylique contenu dans un volume V_A = 100,0 mL de Synthol®.
Vérifier que sa concentration est $c_A = 7{,}23 \times 10^{-4}$ mol.L^{-1}.

2.2. Préparation du dosage

Pour vérifier cette valeur, on souhaite effectuer un dosage acido-basique avec une solution d'hydroxyde de sodium ($Na^+ + HO^-$). Le volume de Synthol® dosé est V_A = 100,0 mL.
On admet que les calculs de concentration se conduisent pour la solution pharmaceutique de la même manière qu'en solution aqueuse.

On écrit l'équation de la réaction support du dosage de la manière suivante :

$$C_7H_6O_3 + HO^- = C_7H_5O_3^- + H_2O$$

2.2.1. Après avoir donné la définition de l'équivalence, écrire la relation entre la quantité de matière d'acide salicylique $n_i(C_7H_6O_3)$ et la quantité de matière d'ions hydroxyde $n(HO^-)$, qui permet d'atteindre cette équivalence. On pourra s'aider d'un tableau d'avancement.

2.2.2. *On souhaite obtenir un volume équivalent V_{BE} compris entre 5,0 mL et 20,0 mL.*
Donner un encadrement de la concentration de la solution d'hydroxyde de sodium à utiliser.

2.2.3. *Au laboratoire on ne dispose que d'une solution S_0 d'hydroxyde de sodium de concentration $c_0 = 1{,}0 \times 10^{-1}$ mol.L^{-1}.*
En justifiant, décrire le protocole pour fabriquer à partir de S_0, un volume de 50,0 mL d'une solution de concentration $c_B = 1{,}0 \times 10^{-2}$ mol.L^{-1}. On précisera la verrerie utilisée.

2.3. Choix du type de dosage

2.3.1. Dosage colorimétrique

a. *Grâce à un logiciel de simulation, on détermine que le pH à l'équivalence lors du dosage est d'environ 7.*

Choisir, en le justifiant, l'indicateur coloré approprié pour le dosage, dans la liste ci-dessous.

Nom de l'indicateur coloré	Teinte acide	Zone de virage	Teinte basique
hélianthine	rouge	3,1 – 4,4	jaune
bleu de bromothymol	jaune	6,0 – 7,6	bleu
phénolphtaléine	incolore	8,2 – 10,0	rose

b. Quel composé, entrant dans la composition du Synthol®, peut empêcher de bien observer le changement de couleur de l'indicateur coloré ? Justifier.

2.3.2. Dosage suivi à l'aide d'un pH-mètre
Les électrodes pH-métriques utilisées en terminale sont adaptées uniquement à des mesures en solution aqueuse.

D'après le texte introductif, quelle espèce chimique présente en quantité relativement importante dans le Synthol® ne permet pas de recommander un dosage pH-métrique ?

2.4. Réalisation du dosage conductimétrique

On opte finalement pour un dosage suivi par conductimétrie. On ajoute progressivement au volume V_A de Synthol®, à l'aide d'une burette graduée, une solution d'hydroxyde de sodium ($Na^+ + HO^-$) de concentration $c_B = 1{,}00 \times 10^{-2}$ mol.L^{-1}. On mesure la conductivité et on obtient la courbe ***DE LA FIGURE 1 DE L'ANNEXE EN PAGE 10.*** *Le volume de solution dosée étant grand devant l'ajout de solution titrante, on peut considérer le volume de solution dans le bécher constant.*

Faire un schéma légendé du dispositif de titrage.

2.5. Exploitation de la courbe

On rappelle que la conductivité σ d'une solution s'exprime selon la loi :

$$\sigma = \sum_i \lambda_i [X_i]$$

où $[X_i]$ représente la concentration d'une espèce ionique en solution et λ_i la conductivité molaire ionique de cette espèce.

2.5.1. Expliquer pourquoi la conductivité augmente après l'équivalence.
2.5.2. *Dans les conditions de l'expérience, on observe que les deux portions de courbe (avant et après l'équivalence) ne sont pas rectilignes. Pour déterminer le volume versé à l'équivalence, on utilise alors les tangentes aux portions de courbe dans la zone proche de l'équivalence.*
Déterminer graphiquement le volume V_{BE} d'hydroxyde de sodium versé à l'équivalence.
2.5.3. Calculer la concentration en acide salicylique de la solution dosée. Comparer cette valeur à celle trouvée dans la question 2.1.

EXERCICE II. FROTTEMENTS AVEC L'AIR : QU'EN DIT LA NASA ? (5,5 points)

La question 6 est indépendante des précédentes.

Intrigué par la notion de frottement fluide introduite en classe, un élève recherche des informations sur la notion de force de traînée. Sur le site de la NASA, "National Aeronautics and Space Administration", dont l'activité se partage entre domaine spatial et aéronautisme, l'élève trouve :
"La force de traînée sur un avion ou une navette dépend de la densité de l'air, du carré de la vitesse, de la viscosité et de la compressibilité de l'air, de la taille et de la forme de l'objet ainsi que de son inclinaison par rapport à l'écoulement d'air. En général, la dépendance à l'égard de la forme du corps, de l'inclinaison, de la viscosité et de la compressibilité de l'air est très complexe." (d'après www.nasa.gov)
A l'issue de cette recherche, l'élève dégage deux modèles pour rendre compte des frottements exercés par l'air sur les objets.

- modèle 1 : les frottements dépendent, entre autres, de la viscosité de l'air η_{air} et de la valeur v de la vitesse du centre de gravité G du système. On exprime alors la force sous la forme : $\vec{f}_1 = -A.\eta_{air}.v.\vec{k}$ où A est une constante.

- modèle 2 : les frottements dépendent, entre autres, de la masse volumique de l'air ρ_{air} et du carré de v. On écrit alors la force sous la forme : $\vec{f}_2 = -B.\rho_{air}.v^2.\vec{k}$ où B est une constante.

Les constantes A et B sont liées à la forme du corps et à son inclinaison.

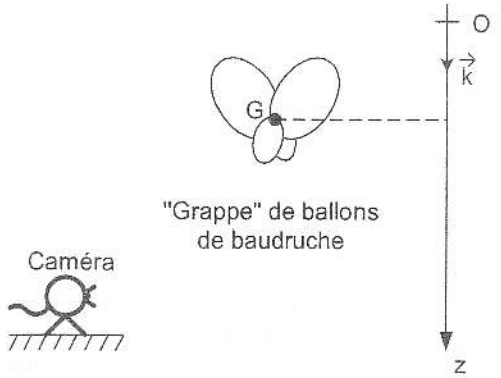

Le choix entre ces deux modèles est lié à l'expérience. Son professeur lui conseille de les appliquer à la chute verticale d'une grappe de ballons de baudruche dont il peut lui fournir le film. Il lui donne également les valeurs approchées des constantes A et B.

Un logiciel adapté permet d'obtenir la courbe d'évolution temporelle de la valeur v de la vitesse du centre d'inertie G du système **DE LA FIGURE 2 DE L'ANNEXE EN PAGE 10.**

Le système fourni par l'ensemble des ballons de baudruche, de masse m et de volume total V, est lâché sans vitesse initiale, dans le champ de pesanteur $\vec{g}$ uniforme et vertical.

Toute l'étude de cet exercice est faite dans le référentiel terrestre supposé galiléen, muni d'un repère $(O\,;\vec{k})$ dont l'axe Oz vertical est orienté vers le bas. On pose $v_z = v$, valeur de la vitesse du centre d'inertie G du système.

Données pour l'objet étudié :

Valeurs approchées de A et B calculées à partir de la géométrie de l'objet :	*masse du système : m = 22 g*
$A \approx 1 \times 10^{1}$ m	*valeur du champ de pesanteur : g = 9,8 m.s^{-2}*
$B \approx 2 \times 10^{-2}$ m^2	*masse volumique de l'air : ρ_{air} = 1,2 kg. m^{-3}= 1,2 g.L^{-1}*
	viscosité dynamique de l'air : $\eta_{air} = 2 \times 10^{-5}$ kg.m^{-1}.s^{-1}

1. Rappeler ce que signifie le caractère uniforme du champ de pesanteur.

2. *Le système est soumis à trois forces, son poids $\vec{P}$, les frottements ($\vec{f}_1$ ou $\vec{f}_2$) et la poussée d'Archimède $\vec{\Pi}$.*

Donner les caractéristiques de la poussée d'Archimède $\vec{\Pi}$.

3. Si l'on choisit le modèle 1, montrer que dans le référentiel terrestre (supposé galiléen), la vitesse v vérifie l'équation différentielle :

$$m.\frac{dv}{dt} = m.g\left(1 - \frac{V.\rho_{air}}{m}\right) - A.\eta_{air}.v \qquad (1)$$

De la même façon, montrer que pour le modèle 2 on obtient l'équation suivante :

$$m.\frac{dv}{dt} = m.g\left(1 - \frac{V.\rho_{air}}{m}\right) - B.\rho_{air}.v^2 \qquad (2)$$

4. Accélération initiale

4.1. Déduire des équations différentielles l'expression littérale de a_0, valeur de l'accélération à la date $t = 0$, en fonction de m, V, g et ρ_{air}. (On pourra prendre indifféremment l'une ou l'autre des deux équations différentielles pour trouver l'expression littérale de a_0).
4.2. Vérifier par une méthode graphique, sur **LA FIGURE 2 DE L'ANNEXE EN PAGE 10**, que la valeur de l'accélération initiale a_0 est de l'ordre de : $a_0 = 6\ m.s^{-2}$.
4.3. Retrouver cette valeur par un calcul sachant que le volume V du système est de l'ordre de 7 L.

5. Vitesse limite

5.1. Déterminer graphiquement sur **LA FIGURE 2 DE L'ANNEXE EN PAGE 10,** la valeur de la vitesse limite v_{lim}. La construction graphique devra apparaître sur la figure.
5.2. À l'aide de l'équation différentielle, démontrer dans le cas du modèle 1 que l'expression de cette vitesse limite est :

$$v_{lim,1} = \frac{m.g\left(1 - \frac{V.\rho_{air}}{m}\right)}{A.\eta_{air}}$$

On admet également dans le cas du modèle 2 que :

$$v_{lim,2} = \sqrt{\frac{m.g\left(1 - \frac{V.\rho_{air}}{m}\right)}{B.\rho_{air}}} \qquad \textit{(Ne pas démontrer cette relation)}$$

5.3. Calculer la valeur approchée de $v_{lim,1}$ en utilisant les données fournies en début d'énoncé. On rappelle que le volume V du système est de l'ordre de 7 L.
5.4. Sachant que $v_{lim,2} = 2\ m.s^{-1}$, comparer ces deux vitesses limites avec la valeur v_{lim} trouvée expérimentalement. En déduire lequel des deux modèles est le plus adapté à l'étude réalisée.

6. Force de frottement et énergie : retour de la navette spatiale

Le travail de la force de frottement est dissipé sous forme de chaleur ; le bouclier thermique des navettes spatiales est destiné à les protéger lors de leur entrée dans l'atmosphère.

Pour l'expliquer sur un forum, l'élève a rédigé le texte suivant :
« La navette pèse 70 tonnes ; elle quitte une orbite basse (250 km) autour de la Terre et se déplace à environ 28 000 km/h par rapport à la Terre lorsqu'elle amorce sa descente. Le plus problématique avant l'atterrissage n'est pas de descendre de 250 km, mais de ralentir afin que la vitesse soit d'environ 400 km/h. Pour cela il faut dissiper environ 2 térajoules en 2 000 secondes, soit 1 mégawatt moyen ! Actuellement, cette énergie est dissipée sous forme de chaleur lors du frottement de la Navette avec l'air de l'atmosphère ; l'énergie cinétique de la navette diminue, la navette ralentit et se réchauffe ».

6.1. Citer les noms des formes d'énergie que possède la navette en orbite autour de la Terre.
6.2. Dans la phrase : « *... il faut dissiper <u>2 térajoules</u> en 2000 secondes, soit <u>1 mégawatt</u> moyen* », donner le nom des deux grandeurs physiques dont les valeurs numériques sont soulignées.
6.3. En ne prenant en compte que la variation de vitesse comme le suggère l'élève, calculer la valeur des deux grandeurs citées dans la question précédente, à partir des données fournies dans le texte. Vos résultats sont-ils en accord avec ceux de l'élève ?

Rappels : 1 térajoule = 1 TJ = 10^{12} J *1 mégawatt = 1 MW = 10^{6} W*

EXERCICE III. DÉTECTION D'EXOPLANÈTES (4 points)

La première exoplanète, planète gravitant autour d'une autre étoile que le Soleil, a été détectée en 1995.
Avec les instruments actuels, la détection « directe » des exoplanètes n'est guère possible. En effet, d'après Michel Mayor, un des grands spécialistes du sujet, observer une exoplanète reviendrait à essayer de distinguer à 1000 km une flamme de bougie près d'un phare.
Différents moyens sont employés pour « deviner » l'existence de ces planètes si éloignées de nous. En décembre 2006, le satellite Corot, équipé d'un télescope et de différents instruments de mesure, a été mis en orbite avec pour objectif la détection et l'étude de nouvelles exoplanètes. En mai 2007, un communiqué de presse annonce le succès des premières observations de Corot : une nouvelle exoplanète a été découverte. Les résultats à venir sont très attendus par les scientifiques aussi bien que par le grand public.

D'après Science magazine et Internet.

La première partie de cet exercice montre que la présence d'une exoplanète ne peut pas être détectée par un télescope classique.
La deuxième partie montre que l'on peut détecter une exoplanète en observant ses passages périodiques devant son étoile.

1. Observation au télescope

À la lecture de différents articles scientifiques, Julie et Léa, deux jeunes astronomes amateurs, décident d'observer avec leur télescope une exoplanète et son étoile hôte. Grâce à une base de données d'exoplanètes disponible sur Internet, elles choisissent le couple HD 209458 située dans la constellation de Pégase.
Julie et Léa pointent leur télescope dans la direction souhaitée et après vérification des réglages, observent l'étoile mais sans sa compagne... Analysons le problème sans tenir compte de la luminosité de l'étoile par rapport à l'exoplanète.
Un extrait de la fiche technique du télescope utilisé pour leurs observations est donnée ci-dessous :

Télescope de Newton	
Diamètre :	*300 mm*
Distance focale du miroir primaire :	$f_1 = 1200$ *mm*
Distance focale de l'oculaire :	$f_2 = 30$ *mm*

Le schéma du télescope est représenté sur la ***FIGURE 3 DE L'ANNEXE EN PAGE 11****.*
On note :
- (M1), le miroir sphérique concave d'axe optique Δ, de sommet S et de foyer F_1
- (M2), le miroir secondaire plan incliné de 45°par rapport à Δ
- et (L), l'oculaire assimilable à une lentille mince convergente de foyers F_2 et F'_2 et d'axe optique Δ'.

Le couple étoile - exoplanète situé à l'infini est noté AB et son diamètre apparent α . L'image de AB donnée par le miroir primaire (M1) est notée A_1B_1

1.1. Indiquer, en justifiant, la position du foyer F_1 sur la **FIGURE 3 DE L'ANNEXE PAGE 11**.

1.2 *On rappelle que le diamètre apparent α est l'angle sous lequel l'œil de l'observateur voit l'objet.* Donner son expression en fonction de A_1B_1 et f_1. On considère que, α étant petit, tan $\alpha = \alpha$ avec α exprimé en radians.

1.3. *On note A_2B_2 l'image de A_1B_1 donnée par le miroir plan (M2).*
1.3.1. Sur la **FIGURE 3 DE L'ANNEXE PAGE 11**, indiquer la position de l'image A_2B_2 donnée par le miroir plan de l'image intermédiaire A_1B_1.
1.3.2. Quelle relation existe-t-il entre les longueurs A_1B_1 et A_2B_2 ?

1.4. *Le réglage du télescope étant afocal, l'image A_2B_2 se forme dans le plan focal objet de l'oculaire. On appelle A'B' l'image de l'objet A_2B_2 donnée par l'oculaire.*

1.4.1. Où se trouve l'image définitive A'B' du couple étoile - exoplanète ?

1.4.2. Justifier la réponse précédente après avoir fait le tracé sur la **FIGURE 3 DE L'ANNEXE PAGE 11**, deux rayons lumineux caractéristiques, à partir du point B_2, traversant l'oculaire (*L*).

1.5. Étude du grossissement

1.5.1. Faire figurer sur la **FIGURE 3 DE L'ANNEXE PAGE 11**, le diamètre apparent α' sous lequel est vu le couple étoile - exoplanète à travers le télescope.

1.5.2. Exprimer α' en fonction de A_2B_2 et de f_2. *On considère que, α' étant petit, tan $\alpha' = \alpha'$ avec α' exprimé en radians.*

1.5.3. *Le grossissement Gr d'un instrument d'optique est défini par la relation* $Gr = \frac{\alpha'}{\alpha}$

Montrer que $Gr = \frac{f_1}{f_2}$. Calculer la valeur de ce rapport.

1.6. *On considère que deux points sont aisément discernables à l'œil nu s'ils sont observés sous un diamètre apparent supérieur ou égal à $3{,}5 \times 10^{-4}$ rad.*

Document 1 : Caractéristiques du couple étoile - exoplanète :

Exoplanète HD 209458 b	*Étoile hôte : HD 209458*
Distance moyenne à son étoile : 0,045 u. a *Type : « Hot Jupiter », planète semblable à Jupiter mais très proche de son étoile*	*Distance à la Terre : 153 années de lumière*

1 unité astronomique : 1 u.a = 150×10^6 km ; 1 année de lumière : 1 a.l = $9{,}5 \times 10^{15}$ m

1.6.1. En vous aidant des caractéristiques du couple étoile - exoplanète données dans le **document 1**, estimer la valeur du diamètre apparent α sous lequel est vu le couple étoile - exoplanète à l'œil nu.

1.6.2. Calculer la valeur du diamètre apparent α' sous lequel est vu le couple étoile - exoplanète à travers le télescope.

1.6.3. Montrer que même si la luminosité de l'étoile hôte n'était pas si importante, Léa et Julie n'auraient pas pu obtenir une image où l'étoile et sa compagne seraient séparées.

2. Méthode des transits

*Comme on l'a vu précédemment, on ne peut pas détecter de manière directe la présence d'une exoplanète autour d'une étoile. La méthode des transits peut alors être utilisée en se servant d'un photomètre à la sortie du télescope ; cet instrument permet de mesurer la luminosité de l'astre observé. Dans le cas présent, le passage répété d'une planète (**figure 4**) devant son étoile provoque une diminution périodique de la luminosité de l'étoile.*

*Par exemple la mesure de la luminosité de l'étoile HD 209458 en fonction du temps conduit au graphe de la **figure 5**.*

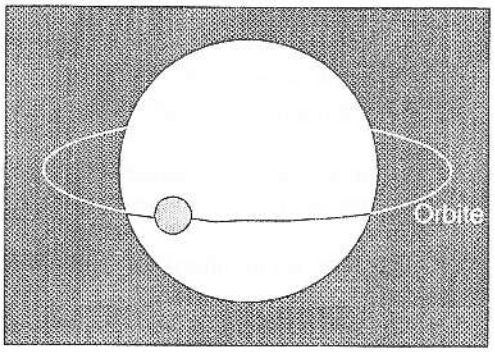

Figure 4 : Passage de la planète devant son étoile hôte

Figure 5 : évolution temporelle de la luminosité de l'étoile HD 209458

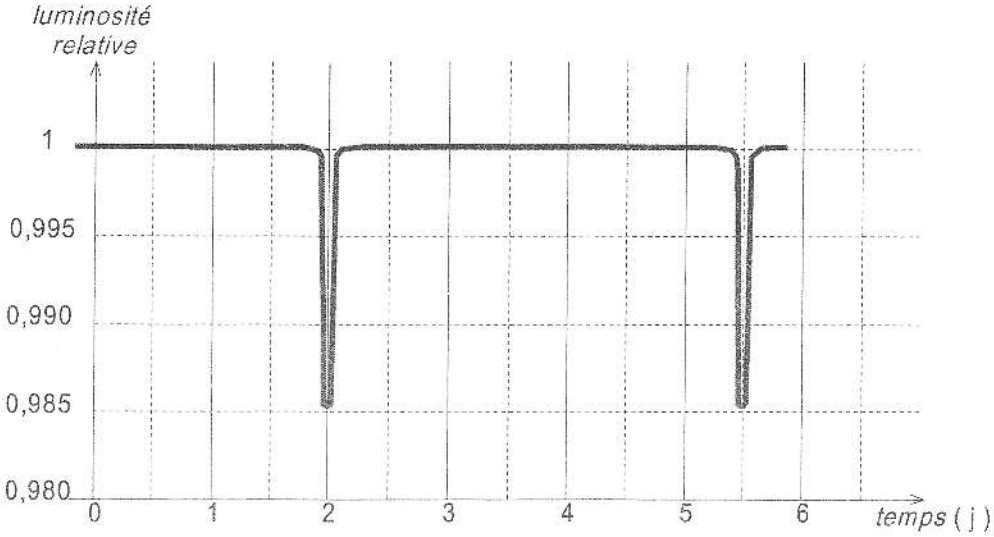

Document 2 : Caractéristiques du couple étoile - exoplanète:

Exoplanète HD 209458 b	*Etoile hôte : HD 209458*
Masse : $M_b = 0{,}69 \times M_J$ *M_J étant la masse de Jupiter*	*Masse : $M = 1{,}057 \times M_s$* *M_s étant la masse du Soleil*

Constante de gravitation universelle : $G = 6{,}67 \times 10^{-11}$ (S.I.)
Masse du Soleil : $M_s = 2{,}00 \times 10^{30}$ kg ; Masse de Jupiter : $M_J = 1{,}90 \times 10^{27}$ kg
1 jour = 86 400 s.

2.1. D'après la **figure 5**, quelle est la période de révolution *T* de la planète HD 209458 b ? Exprimer cette période T en secondes.

2.2. En utilisant la troisième loi de Kepler et les données du **document 2**, calculer la valeur du demi grand axe *a* de l'ellipse parcourue par la planète autour de son étoile. Comparer avec la valeur de la distance moyenne de la planète à son étoile donnée dans le **document 1**.

Rappel : la troisième loi de Kepler donne une relation entre la période de révolution T de la planète, le demi grand axe a de l'orbite elliptique de la planète autour de son étoile et la masse M de l'étoile :

$$\frac{T^2}{a^3} = \frac{4\pi^2}{GM}$$

ANNEXE À RENDRE AGRAFÉE AVEC LA COPIE

ANNEXE DE L'EXERCICE I

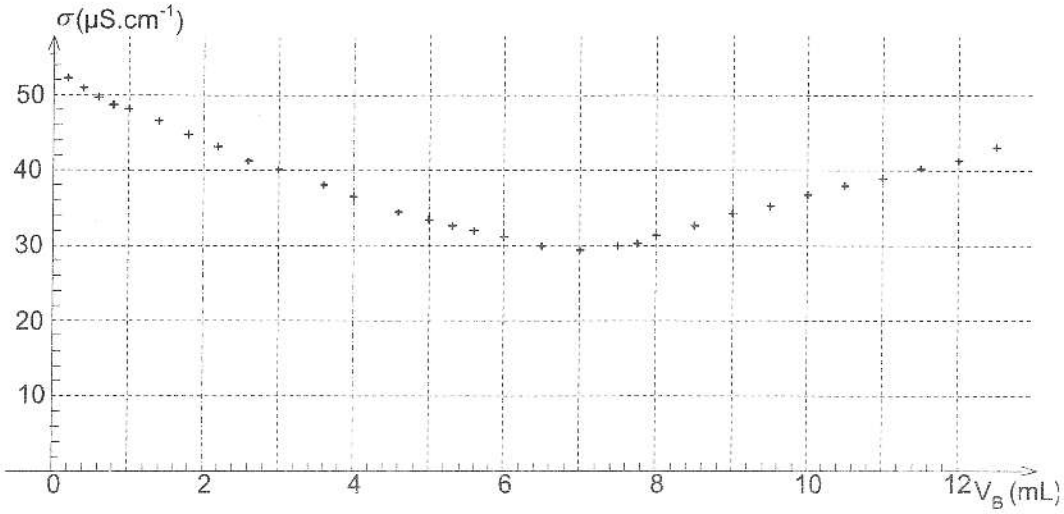

Figure 1 : courbe d'évolution de la conductivité de la solution au cours du dosage

ANNEXE DE L'EXERCICE II

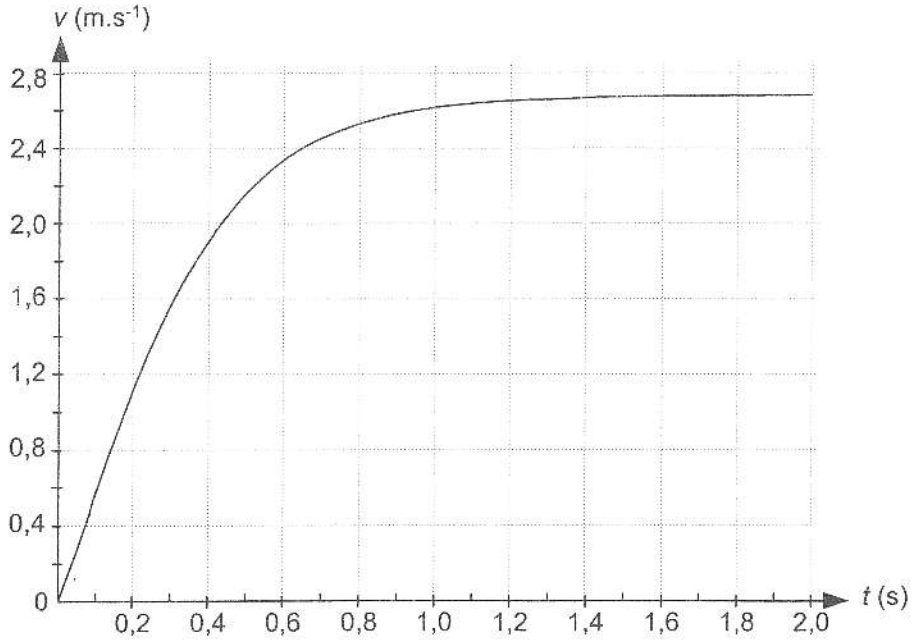

Figure 2 : courbe d'évolution temporelle de la valeur v de la vitesse du centre d'inertie G du système

ANNEXE À RENDRE AGRAFÉE AVEC LA COPIE

ANNEXE DE L'EXERCICE III

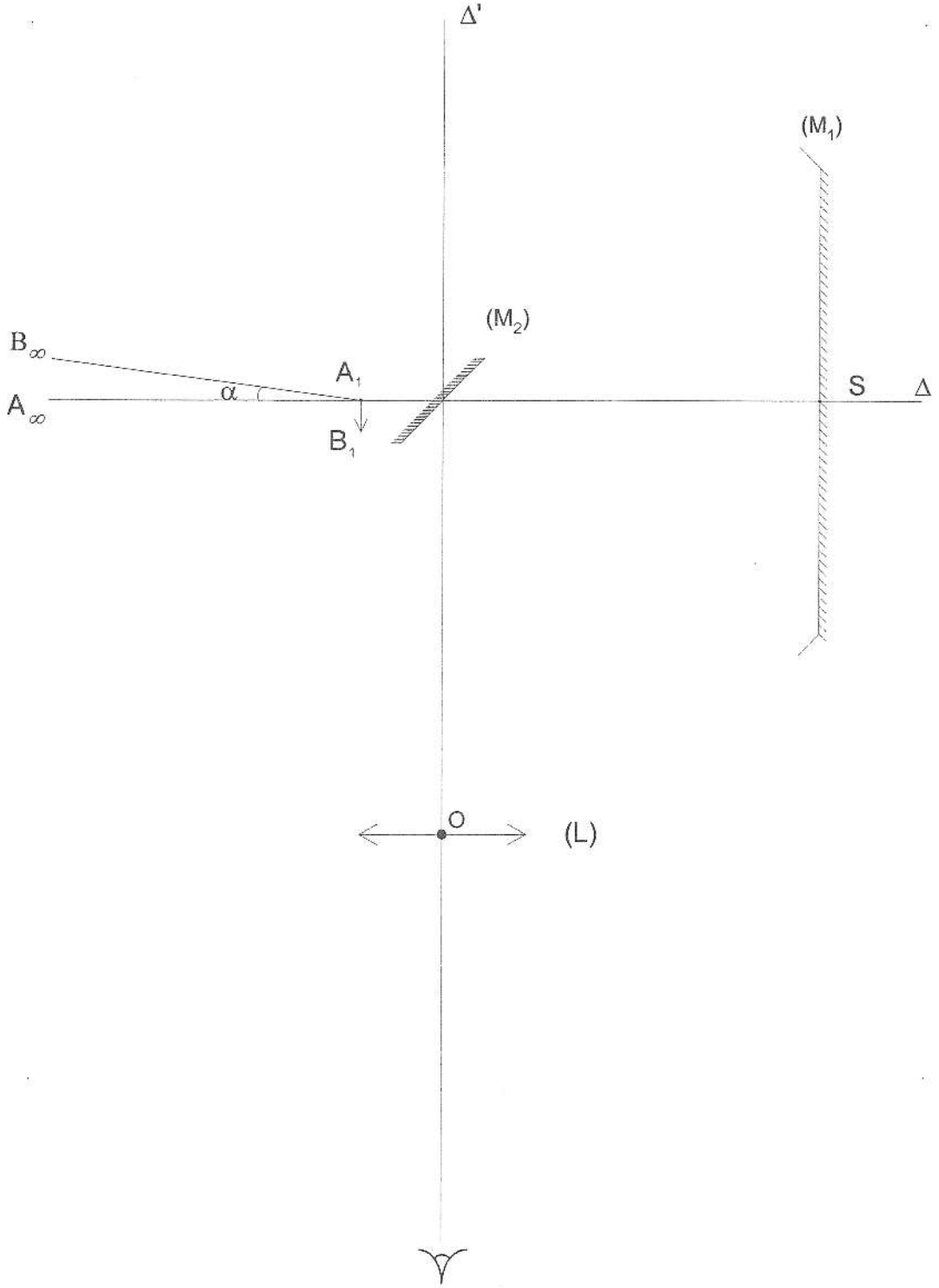

Figure 3 : schéma du télescope