CAE3CI

.Session **2004**

BREVET de TECHNICIEN SUPÉRIEUR

CONTRÔLE INDUSTRIEL et RÉGULATION AUTOMATIQUE

SCIENCES PHYSIQUES

Chimie-Physique industrielles U-31

Durée : *2 heures* ***Coefficient :*** *2,5*

	Durée conseillée
Physique industrielle	1 h 15
Chimie industrielle	45 minutes

Avant de composer, assurez-vous que l'exemplaire qui vous a été remis est bien complet. Ce sujet comporte 5 pages numérotées de 1/5 à 5/5.

- ***Chimie industrielle : page 1 à page 2***
- ***Physique industrielle : page 3 à page 5***

Aucun document autorisé.

Calculatrice réglementaire autorisée.

Téléchargé sur www.ideeam.com

Préambule :

Une usine chimique possède des bureaux qu'elle souhaite chauffer. Comme elle traite des eaux de lavage, elle hésite entre deux solutions : soit une chaudière classique au fuel, soit un échangeur thermique utilisant des eaux chaudes de lavage.

CHIMIE INDUSTRIELLE

Premier exercice : combustion du fioul dans une chaudière (13 points)

L'autre solution possible pour chauffer le local est d'utiliser une chaudière au fioul. Compte tenu du rendement, la puissance de la chaudière est de 30 kW. On admet que le fioul est assimilable à de l'heptane, de formule brute C_7H_{16}.

1) Écrire l'équation de la réaction de combustion totale de l'heptane dans le dioxygène de l'air.

2) On donne les enthalpies standard de formation à 25 °C suivantes :

ΔH^0_f (H_2O_{vap}) = – 242 kJ·mol^{-1}

ΔH^0_f ($CO_{2\ vap}$) = – 393 kJ·mol^{-1}

ΔH^0_f ($C_7H_{16\ vap}$) = – 245 kJ·mol^{-1}

Calculer la variation d'enthalpie de cette combustion, tous les corps étant pris à l'état gazeux, l'enthalpie de combustion est supposée indépendante de la température.
En déduire le pouvoir calorifique inférieur (PCI) de l'heptane, en kJ·kg^{-1}. On donne les masses molaires atomiques : M(C) = 12,0 g·mol^{-1}, M(H) = 1,0 g·mol^{-1}.

3) Le pouvoir calorifique inférieur (PCI) d'un hydrocarbure est donné en kJ·mol^{-1} par la formule empirique suivante : PCI = 220 + 606n, où n représente le nombre d'atomes de carbone. Calculer celui de l'heptane en kJ·mol^{-1}, puis en kJ·kg^{-1}. Comparer au résultat de la question précédente.

4) Calculer l'énergie que doit fournir la chaudière en 1 heure.
En déduire sa consommation horaire en fioul en kilogrammes et en moles.

5) Calculer le débit d'air d'alimentation de la chaudière en m^3·h^{-1}. (On admet que l'air contient 20 % de dioxygène en volume et que le volume molaire des gaz est V_m = 24 L·mol^{-1} aux température et pression considérées ici)

Téléchargé sur www.aidexam.com

<u>Deuxième exercice</u> : <u>étude des eaux de lavage</u> (7 points)

Les eaux de lavage contiennent du carbonate de sodium de formule brute Na_2CO_3, dont l'équation de dissolution dans l'eau s'écrit :

$$Na_2CO_{3\,(s)} \rightleftarrows 2\,Na^+_{(aq)} + CO_3^{2-}{}_{(aq)}$$

1) Si s est la solubilité de ce sel dans l'eau, déterminer le produit de solubilité K_s en fonction de s.

2) En déduire s (en $mol \cdot L^{-1}$) si $K_s = 1{,}2$.

3) Quelle est la concentration massique (exprimée en $g \cdot L^{-1}$) de carbonate de sodium à ne pas dépasser pour éviter le dépôt de sel dans les tubes de l'échangeur ?

Données : $M(Na) = 23\ g \cdot mol^{-1}$; $M(C) = 12\ g \cdot mol^{-1}$; $M(O) = 16\ g \cdot mol^{-1}$.

Téléchargé sur www.aidexam.com

Buy Now to Create PDF without Trial Watermark!!

PHYSIQUE INDUSTRIELLE

Dans ce problème, on étudie l'échangeur. Les trois parties du problème sont indépendantes et peuvent être traitées séparément.

I. Détermination de la puissance thermique : 9 points

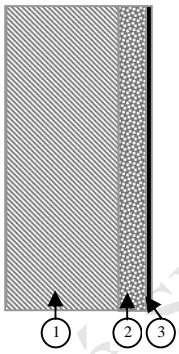

On considère que les murs du local à chauffer sont tous constitués de la façon suivante :

a) une partie en béton notée ①, d'épaisseur e_1 (e_1 = 20 cm)
et de conductivité thermique k_1 : $k_1 = 1{,}4\ \mathrm{W{\cdot}m^{-1}{\cdot}K^{-1}}$;

b) une isolation de polystyrène notée ②, d'épaisseur e_2 (e_2 = 5 cm)
et de conductivité thermique k_2 : $k_2 = 0{,}03\ \mathrm{W{\cdot}m^{-1}{\cdot}K^{-1}}$;

c) une finition intérieure en plaques de plâtre notée ③ d'épaisseur e_3 (e_3 = 1 cm)
et de conductivité thermique k_3 : $k_3 = 0{,}4\ \mathrm{W{\cdot}m^{-1}{\cdot}K^{-1}}$

(conformément au schéma représenté ci-dessous).

L'air intérieur du local est maintenu à la température constante θ_1 (θ_1 = 20 °C) avec un coefficient d'échange de chaleur par convection h_1 ($h_1 = 5\ \mathrm{W{\cdot}m^{-2}{\cdot}K^{-1}}$) ; l'air extérieur est supposé être à la température constante θ_2 (θ_2 = 5 °C) avec un coefficient d'échange de chaleur par convection h_2 ($h_2 = 12\ \mathrm{W{\cdot}m^{-2}{\cdot}K^{-1}}$).

1.1)

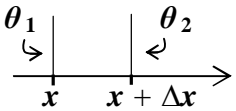

La puissance thermique P à travers un mur de surface S de conductivité thermique k est donnée par la relation :

$$P = -k\,\frac{\Delta\theta}{\Delta x}$$

avec $\Delta\theta = \theta_2 - \theta_1$.

En déduire l'expression de la résistance thermique R' par conduction d'un mur de surface Σ = 1m² et d'épaisseur e.

1.2) Quelle est l'expression de la résistance thermique R" par convection pour une paroi de surface Σ = 1m², de coefficient de convection h ? (On appellera $\Delta\theta'$ la différence de température entre l'air et la paroi).

1.3) Calculer la résistance thermique totale R_t du mur du local à chauffer ici.

1.4) Calculer la puissance thermique P_u traversant 1m² du mur.

Téléchargé sur www.aidezam.com

Created by eDocPrinter PDF Pro!!

Buy Now to Create PDF without Trial Watermark!!

2) La surface totale des murs étant S ($S = 2{,}0 \cdot 10^3$ m^2), déterminer la puissance thermique P_M traversant les murs.

3) La déperdition thermique à travers la toiture et les ouvertures étant estimée à 5 kW, calculer la puissance thermique totale P_T qu'il faut fournir au local pour maintenir sa température constante.

4) On a choisi un échangeur dont la puissance thermique P est égale à 25 kW.
Quel doit être son rendement minimum pour satisfaire aux besoins ?

II. Étude de l'échangeur eau / eau : 11 points

L'usine produit des eaux de lavage (fluide chaud) à la température θ_{ce} = 80 °C, que l'on envoie dans le circuit primaire de l'échangeur. Elles ressortent à la température θ_{cs} = 40 °C.

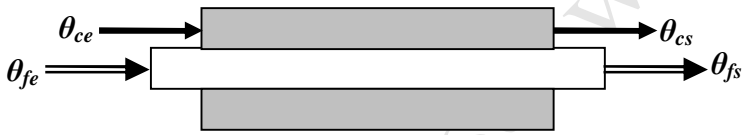

Dans le circuit secondaire de l'échangeur, l'eau froide entre à la température θ_{fe} = 14°C et ressort à une température de chauffage θ_{fs}. (voir schéma ci-dessous).

On admet que pour les deux eaux la capacité thermique massique est $c_p = 4{,}2 \cdot 10^3$ J·kg^{-1}·K^{-1}.

La masse volumique de l'eau du circuit primaire est ρ_1 = 985 kg·m^{-3}, celle de l'eau du circuit secondaire est ρ_2 (ρ_2 = 995 kg·m^{-3}).

La puissance thermique de l'échangeur est P = 25 kW. Dans cette partie, il est supposé parfaitement calorifugé et on néglige toutes les pertes thermiques.

1) Écrire l'équation exprimant le bilan thermique de cet échangeur à partir des débits et des températures d'entrée et de sortie des deux fluides. Calculer le débit volumique Q_{v1} du circuit primaire de l'échangeur, en m^3·s^{-1} et en L·min^{-1}.

2) Le débit volumique de l'eau dans le circuit secondaire est $Q_{v2} = 3{,}0 \cdot 10^{-4}$ m^3·s^{-1}.
Déterminer la température de sortie θ_{fs}.

3) Exprimer et calculer la « différence de température moyenne » $\Delta\theta_{ln}$. On rappelle que :

$$\Delta\theta_{ln} = \frac{\Delta\theta - \Delta\theta'}{\ln \frac{\Delta\theta}{\Delta\theta'}}$$

avec $\Delta\theta = \theta_{ce} - \theta_{fe}$ et $\Delta\theta' = \theta_{cs} - \theta_{fs}$.

En déduire la surface totale d'échange Σ connaissant le coefficient global d'échange K ($K = 2{,}5 \cdot 10^3$ W·m^{-2}·K^{-1}).

Téléchargé sur www.adexam.com

Created by eDocPrinter PDF Pro!!

Buy Now to Create PDF without Trial Watermark!!

III. Étude du circuit de chauffage : 10 points

Le circuit de chauffage dans le sol se fait dans un tuyau de diamètre intérieur d (d = 18 mm).
On utilisera les données précédentes pour l'eau de chauffage :

- débit volumique : $Q_{v2} = 3{,}0\ 10^{-4}\ m^3 \cdot s^{-1}$
- masse volumique : $\rho_2 = 995\ kg \cdot m^{-3}$

1) Calculer la vitesse notée v de l'eau dans le tuyau.

2) Calculer le nombre de Reynolds R_e. En déduire la nature de l'écoulement. On donne la viscosité dynamique de l'eau : $\eta = 1{,}0\ 10^{-3}$ Pl.
On rappelle que :

- si le nombre de Reynolds est inférieur à $2{,}0\ 10^3$, le régime est laminaire ;
- si le nombre de Reynolds est $2{,}0\ 10^3 \leq R_e < 40\ 10^3$, le régime est turbulent lisse ;
- si le nombre de Reynolds est $R_e \geq 40\ 10^3$, le régime est turbulent rugueux.

3) Calculer les pertes de charge dans le circuit de chauffage, si la longueur des tuyaux est L (L = 150 m).

On rappelle la formule : $J = \dfrac{\lambda v^2 L}{2d}$ avec $\lambda = \dfrac{0{,}316}{R_e^{0,25}}$ pour le régime étudié.

Indiquer l'unité des pertes de charge J.

4) Calculer la puissance minimale théorique de la pompe, notée P_{min}, nécessaire pour assurer la circulation de l'eau dans le circuit de chauffage.

Téléchargé sur www.aidexam.com

Created by eDocPrinter PDF Pro!!