BREVET DE TECHNICIEN SUPÉRIEUR

ÉLECTROTECHNIQUE

Épreuve E4.1

ÉTUDE D'UN SYSTÈME TECHNIQUE INDUSTRIEL PRÉ-ÉTUDE ET MODÉLISATION

SESSION 2011

Durée : 4 heures
Coefficient : 3

Matériel autorisé :
- Calculatrice à fonctionnement autonome autorisée conformément à la circulaire nº 99-186 du 16/11/99. L'usage de tout autre matériel ou document est interdit.

Documents à rendre avec la copie :
- Le candidat répondra sur le document-réponse et sur feuilles de copie. Le document réponse est à rendre agrafé au bas d'une copie.

Dès que le sujet vous est remis, assurez-vous qu'il est complet.
Ce sujet se compose de **16** pages numérotées de **1/16** à **16/16** dont
1 document-réponse et 1 annexe.

Il sera tenu compte de la qualité de rédaction, en particulier pour les réponses aux questions ne nécessitant pas de calcul. Le correcteur attend des phrases complètes respectant la syntaxe de la langue française.

Utiliser les notations indiquées dans le texte, justifier toutes les réponses, présenter clairement les calculs et les résultats.

PRÉSENTATION GÉNÉRALE

Créée en 1933, la Compagnie Nationale du Rhône (CNR) reçoit de l'État en 1934 la concession unique du fleuve pour l'aménager et l'exploiter selon trois missions solidaires :

- la production d'électricité ;
- le développement de la navigation ;
- l'irrigation et autres usages agricoles.

La CNR a mis en service en 1980 l'usine de production d'énergie hydroélectrique de Motz (Savoie) composée de deux groupes de 45 MW chacun. Cela a nécessité la création d'un canal artificiel (représenté sur la figure 1 et noté canal principal) long de 11 km et présentant un dénivelé de 18 m.

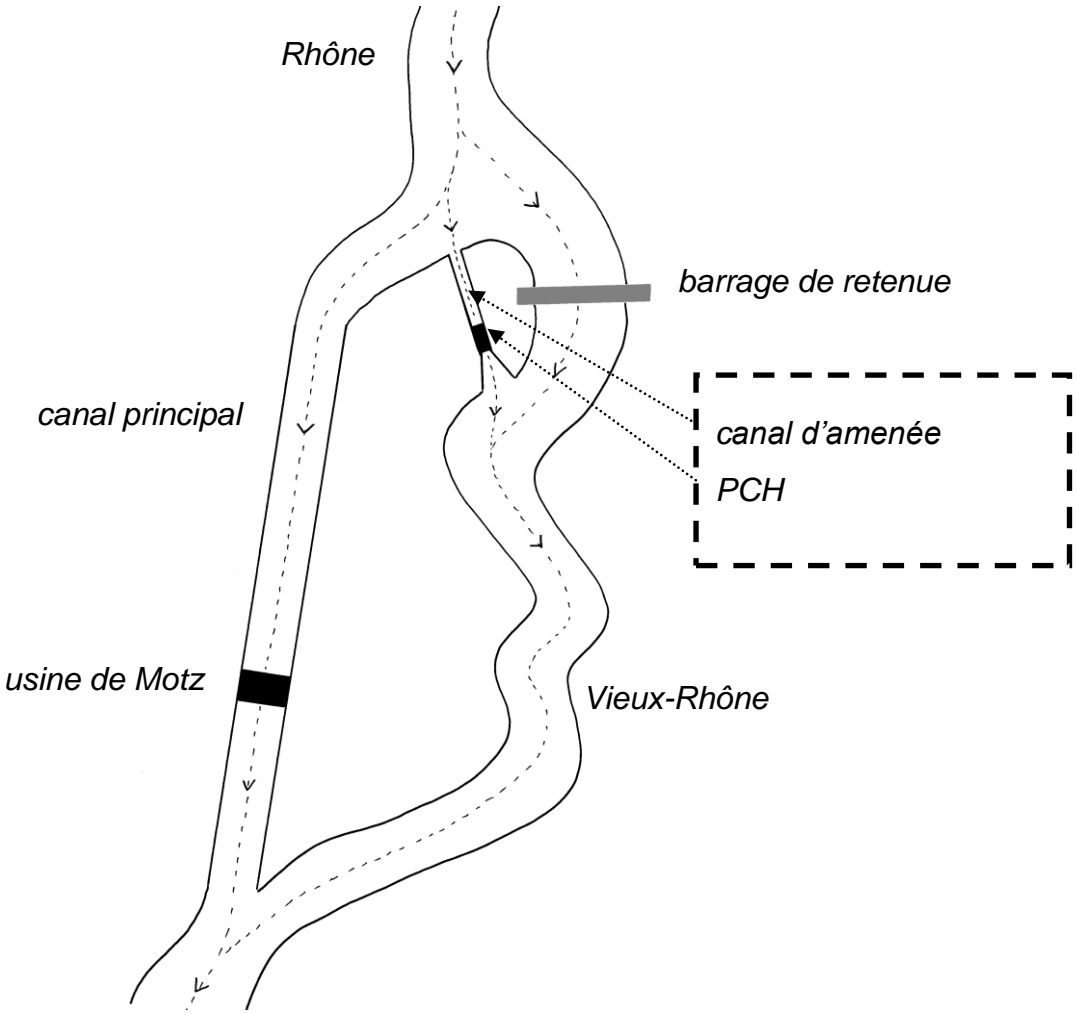

Figure 1

Sur le site de Motz, le débit du Rhône varie de 275 $m^3.s^{-1}$ en hiver à 600 $m^3.s^{-1}$ en été avec une moyenne sur l'année de 400 $m^3.s^{-1}$. L'essentiel du débit est dirigé vers l'usine de Motz, le reste circulant dans le lit initial du fleuve, dorénavant appelé Vieux-Rhône (figure 1).

ENJEU

Afin de garantir en permanence la vie et la reproduction des espèces, la loi sur l'eau de 2006, et plus précisément l'article L214-18 du **Code de l'environnement,** impose de nouvelles contraintes sur les ouvrages construits dans le lit d'un cours d'eau. Un débit minimal doit y être garanti quelles que soient les contraintes saisonnières. Appliquée au site de Motz, cette loi impose d'augmenter le débit du Vieux-Rhône, aux dépens du débit dans le canal principal.

À l'occasion de la mise en application de cette loi, la CNR doit donc construire un canal d'amenée (figure 1) permettant d'augmenter le débit du Vieux-Rhône. Afin de compenser la diminution de la production d'énergie électrique de l'usine de Motz, la nouvelle installation est valorisée d'un point de vue énergétique par l'implantation sur le canal d'amenée d'une Petite Centrale Hydraulique, appelée par la suite PCH.

PROBLÉMATIQUE

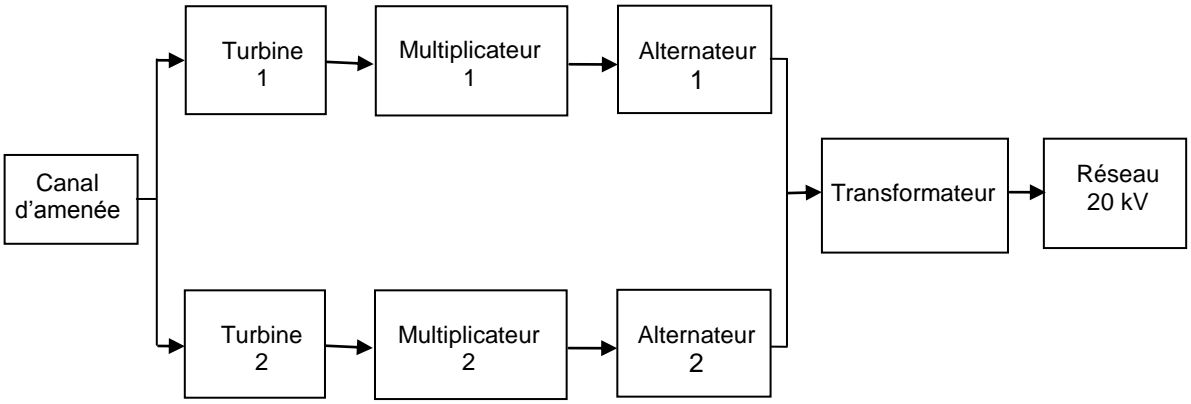

Figure 2

La PCH est constituée de deux groupes turbo-alternateurs identiques dont l'organisation est présentée figure 2.

Au niveau de la PCH, l'écoulement entraîne deux turbines de type Kaplan. Chaque turbine est couplée à un alternateur triphasé (par l'intermédiaire d'un multiplicateur). L'induit de chaque alternateur est couplé au réseau triphasé 20 kV par l'intermédiaire d'un transformateur.

Suivant les saisons, le débit de l'eau au niveau de la PCH peut prendre deux valeurs notées dorénavant Q_1 et Q_2.

Q_1= 50 $m^3.s^{-1}$ en période hivernale.
Q_2= 70 $m^3.s^{-1}$ en période estivale.

Ce débit se divise à parts égales entre les deux turbines.

La pré-étude consistera à :

- calculer la puissance hydraulique disponible ;

- calculer la puissance électrique produite;

- valider le principe de réglage du courant inducteur et du facteur de puissance.

Les résultats de la pré-étude serviront de base pour l'étude de la rentabilité de l'investissement et l'étude de l'injection de la puissance générée dans le réseau 20kV avec un facteur de puissance imposé.

Les parties A, B et C sont indépendantes.

PARTIE A : Détermination de la puissance mécanique disponible

Dans cette partie, on étudie les caractéristiques hydrauliques du canal d'amenée afin de déterminer la puissance mécanique disponible au niveau de chaque alternateur.

A.1. Détermination de la puissance hydraulique

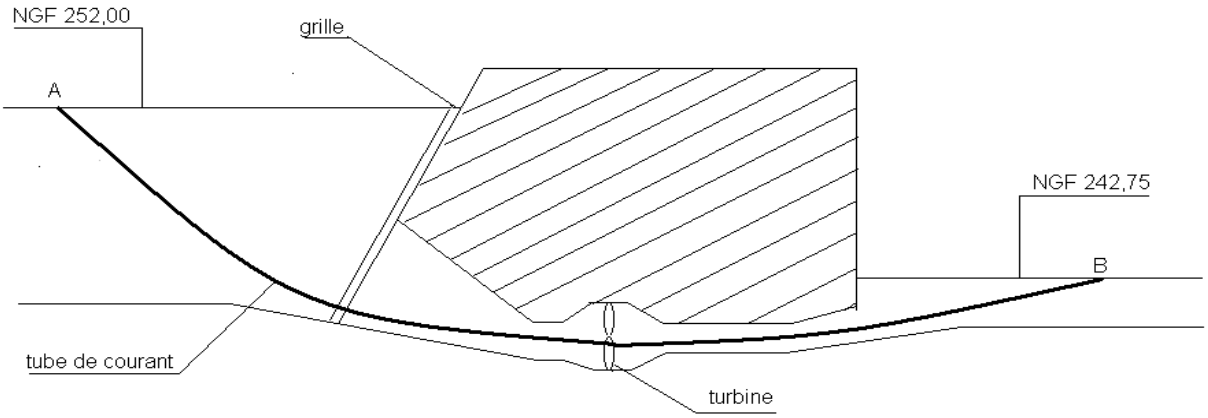

Figure 3

Pour les altitudes, on prendra comme référence le NGF (Niveau Général Français) mentionné sur la figure 3 (exprimé en mètre).

Sur la figure 3 est représenté un tube de courant modélisant l'écoulement de l'eau au niveau de la PCH.

Le tableau 1 fixe les notations utilisées pour les paramètres de l'écoulement aux points A et B.

	Point A	*Point B*
Altitude	z_A	z_B
Vitesse	v_A	v_B
pression	P_A	P_B

Tableau 1

On rappelle les données suivantes :

- *masse volumique de l'eau : $\rho = 10^3$ kg.m^{-3} ;*
- *accélération de la pesanteur : $g = 9{,}81$ m.s^{-2} ;*
- *pression atmosphérique supposée normale : $P_0 = 10^5$ Pa.*

A.1.1. Que valent les pressions P_A et P_B ?

A.1.2. *Le théorème de Bernoulli généralisé entre les points A et B du tube de courant s'écrit :*

$$\rho g z_A + \frac{1}{2}\rho V_A^{\ 2} + P_A = \rho g z_B + \frac{1}{2}\rho V_B^{\ 2} + P_B + \frac{P_T}{Q}$$

où P_T est la puissance hydraulique prélevée par les deux turbines, et Q le débit à travers les deux turbines. Les vitesses d'écoulement aux points A et B sont du même ordre de grandeur. On admet qu'elles sont égales.

Donner l'expression de la puissance hydraulique prélevée par les deux turbines en fonction de z_A, z_B, g, ρ *et* Q.

A.1.3. Pour les débits Q_1 et Q_2, calculer la puissance hydraulique prélevée par **l'ensemble des deux turbines**.

A.2. Détermination de la puissance mécanique fournie à chaque alternateur

En production, la vitesse des turbines est maintenue constante à la valeur $n_T = 214{,}3$ tours.min^{-1}.
*Le rendement des turbines est supposé constant, $\eta_T = 0{,}95$. Le rendement des multiplieurs (de rapport de **multiplication** r = 3,5) est $\eta_M = 0{,}98$.*

A.2.1. Calculer la puissance mécanique fournie par **chaque** turbine à son alternateur pour les débits Q_1 et Q_2.

A.2.2. Pour les débits Q_1 et Q_2, déterminer la vitesse d'entraînement des deux alternateurs.

A.3. Loi sur l'eau

Loi sur l'eau 2006

« Art. L. 214-18. - I. - Tout ouvrage à construire dans le lit d'un cours d'eau doit comporter des dispositifs maintenant dans ce lit un débit minimal garantissant en permanence la vie, la circulation et la reproduction des espèces vivant dans les eaux au moment de l'installation de l'ouvrage ainsi que, le cas échéant, des dispositifs empêchant la pénétration du poisson dans les canaux d'amenée et de fuite.
Ce débit minimal ne doit pas être inférieur au dixième du module du cours d'eau en aval immédiat ou au droit de l'ouvrage correspondant au débit moyen interannuel, évalué à partir des informations disponibles portant sur une période minimale de cinq années, ou au débit à l'amont immédiat de l'ouvrage, si celui-ci est inférieur. Pour les cours d'eau ou parties de cours d'eau dont le module est supérieur à 80 mètres cubes par seconde, ou pour les ouvrages qui contribuent, par leur capacité de modulation, à la production d'électricité en période de pointe de consommation et dont la liste est fixée par décret en Conseil d'Etat pris après avis du Conseil supérieur de l'énergie, ce débit minimal ne doit pas être inférieur au vingtième du module du cours d'eau en aval immédiat ou au droit de l'ouvrage évalué dans les mêmes conditions ou au débit à l'amont immédiat de l'ouvrage, si celui-ci est inférieur. »

D'après la loi sur l'eau de 2006, et sachant que le débit moyen annuel du Rhône est de 400 m^3.s^{-1}, calculer le débit minimal devant être maintenu dans le Vieux-Rhône. Les débits Q_1 et Q_2 respectent-ils cette loi ?

PARTIE B : Détermination de la puissance électrique disponible

Dans cette partie, on étudie les caractéristiques des alternateurs permettant d'effectuer la conversion de la puissance mécanique disponible, en puissance électrique.
On suppose que les alternateurs sont couplés au réseau qui impose une tension composée de valeur efficace 6,3 kV, et de fréquence 50 Hz.
Les grandeurs, intensités et tensions, sont supposées purement sinusoïdales.

Conformément à la partie A, et compte-tenu du rendement des liaisons mécaniques, on admet que les puissances disponibles sur l'arbre des alternateurs, notées P_1 et P_2 sont :

$P_1 = 2,11$ MW pour le débit Q_1 ;
$P_2 = 2,96$ MW pour le débit Q_2.

Le tableau 2 est un extrait de la documentation sur l'alternateur fournie par la Compagnie Nationale du Rhône.
On précise que les enroulements du stator de l'alternateur sont couplés en étoile.

Dénomination	***Symbole***	***Unité***	***Valeur***
Puissance nominale apparente	S_n	*kVA*	*3200*
Puissance active nominale	P_n	*MW*	*2,88*
Tension nominale entre phases	U_n	*kV*	*6,3*
Vitesse nominale	n	*tour.min^{-1}*	*750*
Résistance d'un enroulement du stator	R	*mΩ*	*80*
Résistance de l'enroulement d'excitation	R_e	*Ω*	*0,12*

Tableau 2

B.1. Caractéristiques générales de l'alternateur

B.1.1. Calculer le nombre de paires de pôles noté p de l'alternateur.

Pour le point de fonctionnement nominal de l'alternateur, calculer :

B.1.2. la valeur efficace, notée I_n, du courant dans un enroulement du stator ;

B.1.3. le facteur de puissance, noté f_n ;

B.1.4. la puissance réactive notée Q_n.

B.2. Rendement et pertes

Le tableau 3 fourni par la CNR indique le rendement (exprimé en pourcentage) de chaque alternateur en fonction de l'évolution de sa puissance apparente et de son facteur de puissance.

Puissance KVA / cosφ	800	1600	2400	3200
1	94,7	96,7	97,3	97,5
0,9	93,9	96,3	96,7	97,0

Tableau 3

B.2.1. D'après les tableaux 2 et 3, calculer les pertes totales de l'alternateur en fonctionnement nominal.

B.2.2. Calculer les pertes joules dans l'induit pour un courant de valeur efficace 293 A.

B.2.3. Calculer les pertes joules dans l'inducteur pour un courant d'excitation de 405 A.

B.2.4. Quel pourcentage des pertes totales représentent les pertes joules de l'alternateur en fonctionnement nominal ? Quelle est l'origine des autres pertes ?

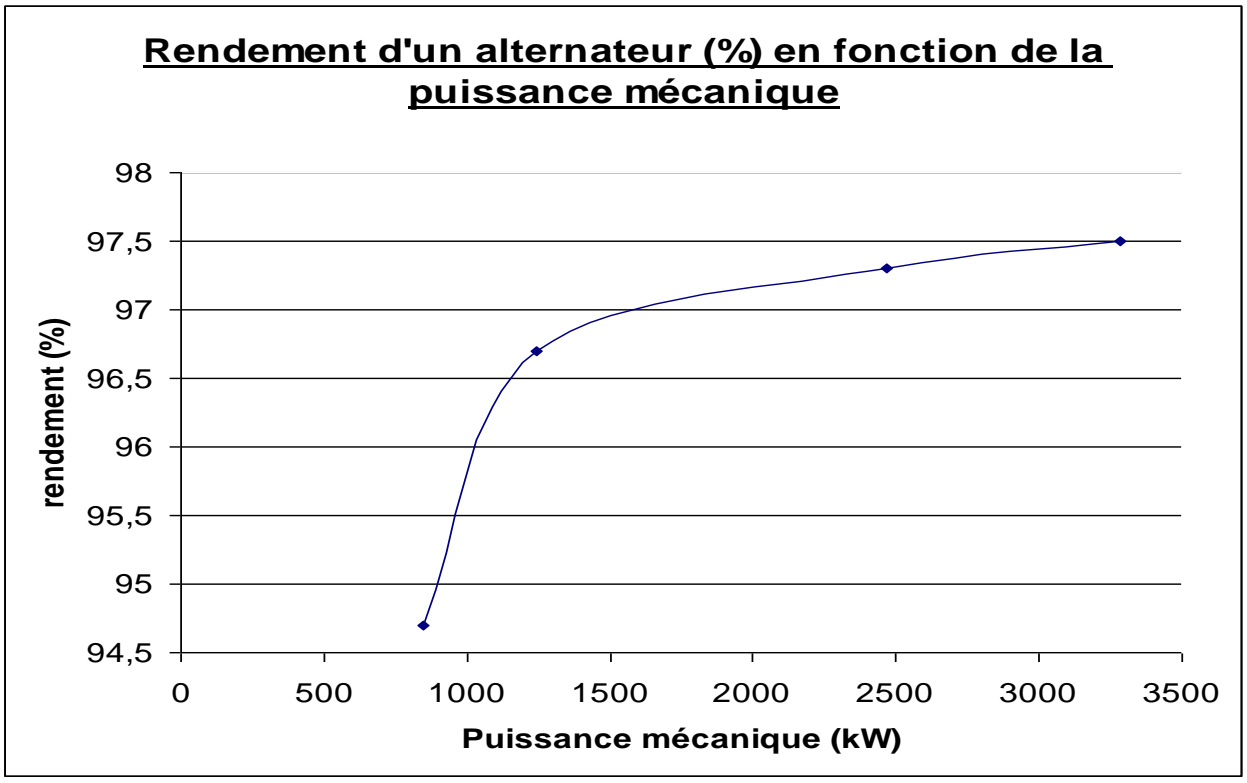

Figure 4

À partir des données du tableau 3, on a tracé (figure 4) la courbe du rendement d'un alternateur en fonction de la puissance mécanique à facteur de puissance unitaire.

B.2.5 À partir de cette courbe, estimer la puissance électrique produite par la PCH pour chaque débit (Q_1 et Q_2).

B.3. Réglage du point de fonctionnement électrique

L'alternateur choisi par la CNR est une génératrice synchrone à pôles saillants. Bien que conçu pour des machines à pôles lisses, le modèle de Behn-Eschenburg conduit, dans cet exemple, à des résultats comparables à ceux obtenus à partir de modèles plus élaborés. On cherche à montrer, à débit et à puissance donnés, l'influence du réglage du courant inducteur sur le facteur de puissance.

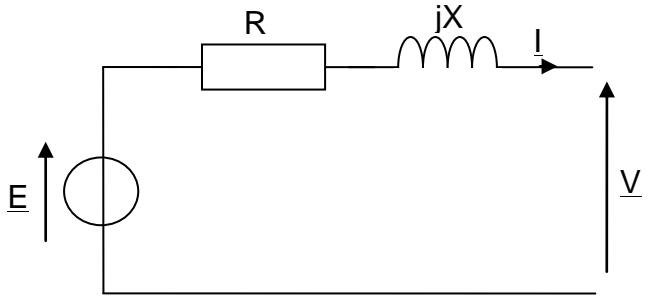

Figure 5

Le modèle équivalent par phase de la génératrice en régime permanent est représenté par le schéma de la figure 5.

B.3.1. Quelle est la valeur de R ?

B.3.2. Décrire le protocole expérimental permettant d'obtenir la caractéristique à vide de l'alternateur présentée dans l'annexe 1.

B.3.3. À l'aide des deux courbes présentées en annexe 1, calculer la valeur de la réactance X. Chaque étape du calcul sera soigneusement expliquée.

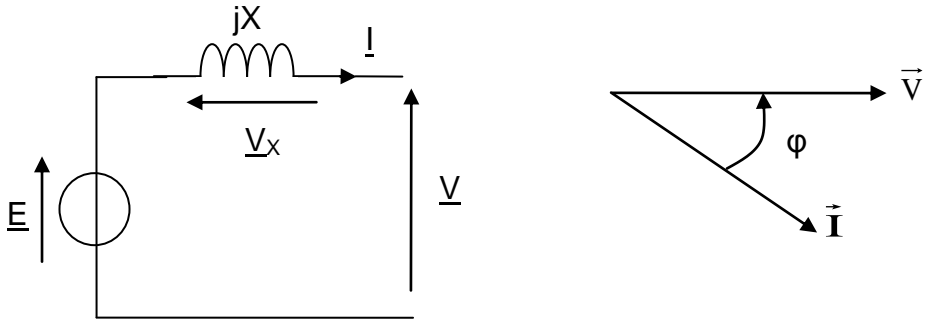

Figure 6

On prendra pour la suite X = 12 Ω

B.3.4. Justifier que, dorénavant, le modèle retenu pour une phase de la génératrice est celui de la figure 6.

B.3.5. On cherche à déterminer le réglage du courant inducteur pour les deux points de fonctionnement suivants :

Point A : $Q_1 = 50\ m^3.s^{-1}$ et P = 2,05 MW à cosφ = 1

Point B : $Q_1 = 50\ m^3.s^{-1}$ et P = 2,05 MW à cosφ = 0,9 (AR)

B.3.5.1. Construire les deux diagrammes de Behn-Eschenburg de l'alternateur sur le document réponse (Faire figurer les vecteurs tensions $\vec{V}, \vec{V}_X$ et $\vec{E}$, ainsi que la direction du vecteur courant $\vec{I}$). La tension $\vec{V}$ sera orientée suivant l'axe origine des phases.

B.3.5.2. Déterminer, dans chaque cas, la valeur efficace de la fem E du modèle de Behn- Eschenburg.

B.3.5.3. Déterminer dans chaque cas, en se référant à l'annexe 1, la valeur I_e du courant d'excitation.

PARTIE C : Réglage du courant d'excitation

Le courant d'excitation est généré par une machine auxiliaire montée sur l'arbre de rotation de l'alternateur et délivrant la tension v_e d'alimentation de l'inducteur.

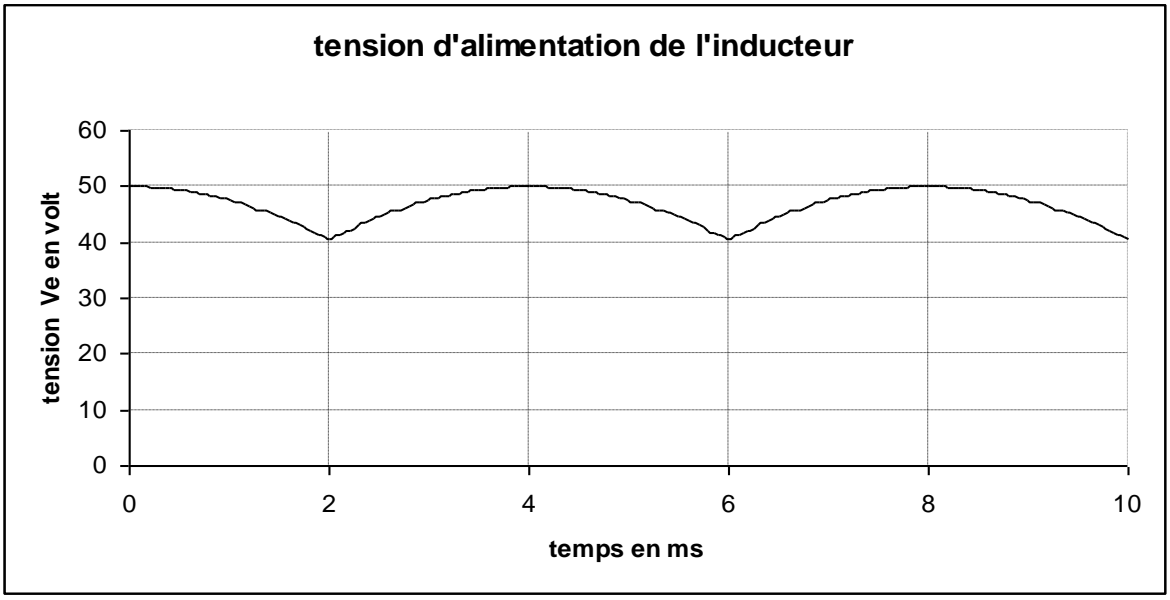

Figure 7

*Les figures 7 et 8 représentent le chronogramme de cette tension ainsi que son spectre (**en amplitude**).*

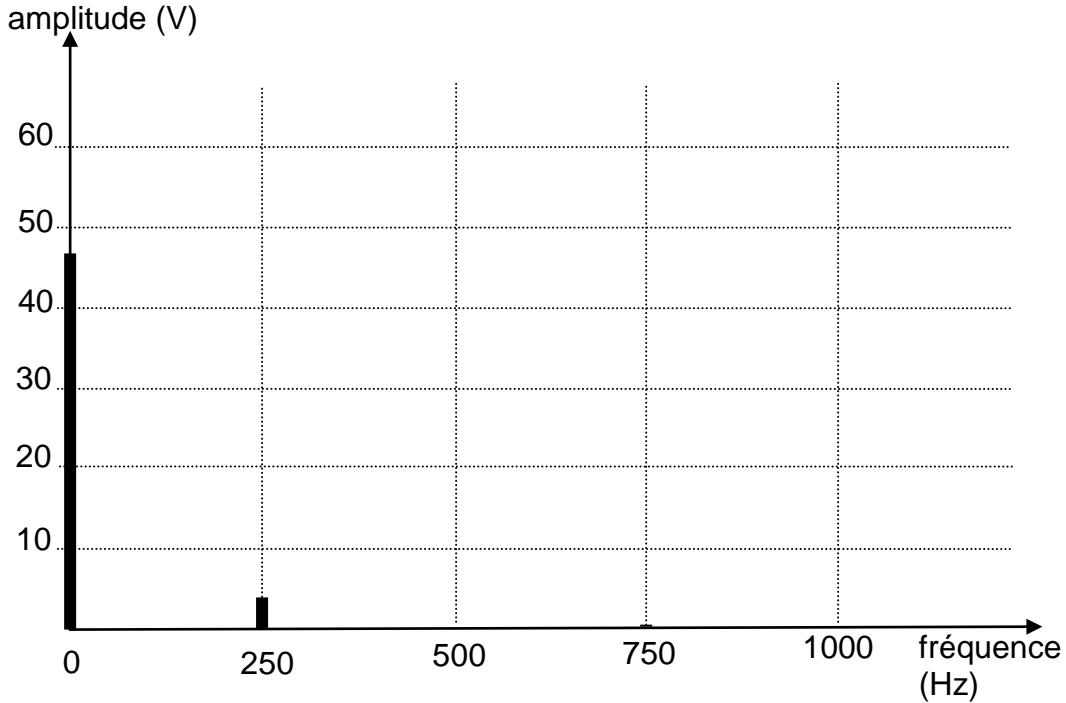

Figure 8

C.1. Ondulation du courant d'excitation

C.1.1. Déterminer la période et la fréquence de la tension v_e.

C.1.2. *La valeur moyenne de la tension v_e est donnée par l'expression :*

$$< v_e >= \frac{5}{\pi}\sin(\frac{\pi}{5}).V_M$$ *où V_M est la valeur maximum de la tension v_e.*

Calculer la valeur moyenne de la tension v_e.

C.1.3. *Pour estimer l'ondulation de la fem e du modèle de Behn-Eschenburg résultant de l'ondulation de la tension v_e, on fait l'hypothèse du premier harmonique, c'est-à-dire que l'on néglige les harmoniques de rangs supérieurs à 1. Ainsi, on peut écrire :*

$$v_e(t) = V_0 + V_{1M}\cos(\omega_1 t)$$

Calculer la valeur de la pulsation ω_1. Préciser les valeurs de V_0 et de V_{1M}.

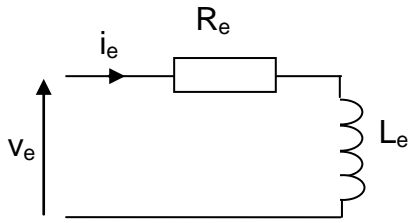

Figure 9

Conformément à la figure 9, l'inducteur est modélisé par la mise en série d'une résistance R_e = 0,12 Ω et d'une inductance propre L_e = 0,33 H.

C.1.4. Calculer la valeur moyenne I_{e0} du courant d'excitation i_e.

C.1.5. En se référant à l'annexe 1, en déduire la valeur E_0 de la fem e du modèle de Behn-Eschenburg créée par la valeur moyenne I_{e0}.

C.1.6. Calculer l'amplitude I_{1M} du fondamental du courant i_e. Conclusion ?

C.2. Asservissement du courant d'excitation

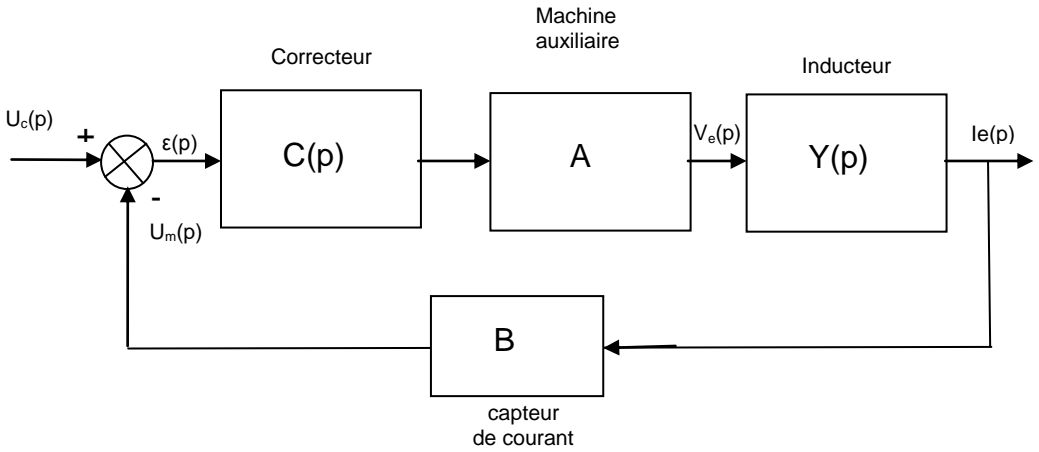

Figure 10

La fonction de transfert de la machine auxiliaire est assimilée à une constante dont la valeur est A = 22.

Le courant d'excitation est réglé par action sur la tension de consigne U_c afin de maintenir une valeur donnée du facteur de puissance. Pour s'affranchir d'éventuelles perturbations, on met en œuvre la boucle d'asservissement décrite à la figure 10.

U_m est la mesure de i_e fournie par un capteur de courant de sensibilité B = 10 mV.A^{-1}.
Le correcteur choisi est de type proportionnel intégral. Sa fonction de transfert s'écrit

$$C(p) = \frac{K_p(1+T_i.p)}{T_i.p}$$

C.2.1. L'inducteur est modélisé par la fonction de transfert :

$$Y(p) = \frac{1}{R_e + L_e p}$$

Mettre Y(p) sous la forme $Y(p) = \frac{K_e}{1+T_e p}$. Donner les expressions de K_e et de T_e en fonction de R_e et de L_e. Préciser les unités de K_e et de T_e.

C.2.2. Justifier que l'erreur en régime établi (appelée également erreur statique) de cet asservissement est nulle. En déduire la valeur du courant I_e en régime établi, pour une tension de consigne U_c = 3,92 V.

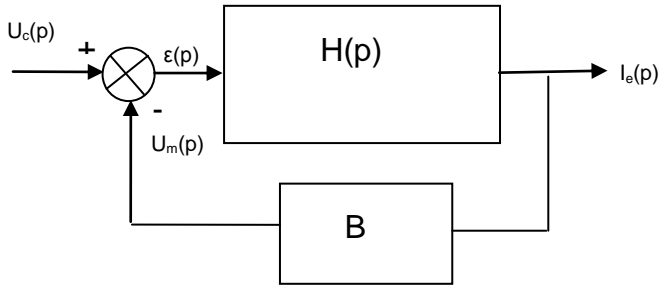

Figure 11

C.2.3. On souhaite ramener le schéma bloc de la figure 10 au schéma simplifié de la figure 11. Déterminer l'expression de la fonction de transfert H(p) en fonction de K_p, T_i,T_e, K_e et A.

C.2.4. Montrer que si on choisit $T_i = T_e$, H(p) peut se mettre sous la forme :

$$H(p) = \frac{K}{p}$$

Donner l'expression de K en fonction de K_p, K_e, A, et T_e.

C.2.5. À partir du schéma bloc réduit représenté figure 11, montrer que la fonction de transfert en boucle fermée peut être mise sous la forme

$$T_{BF}(p) = \frac{1}{B}\frac{1}{(1+T.p)} \text{ avec } T = \frac{T_e}{K_p.A.B.K_e}$$

C.2.6. On souhaite obtenir un temps de réponse à un échelon à 95% de 20 ms.

C.2.6.1. Calculer la valeur de la constante de temps T.

C.2.6.2. Avec les valeurs T_e = 2,75 s et K_e = 8,33 calculer le gain K_p du correcteur.

DOCUMENT-RÉPONSE

Diagrammes de Behn-Eschenburg
1 cm représente 500 V

Point A

Axe origine des phases

Point B

Axe origine des phases

ANNEXE 1

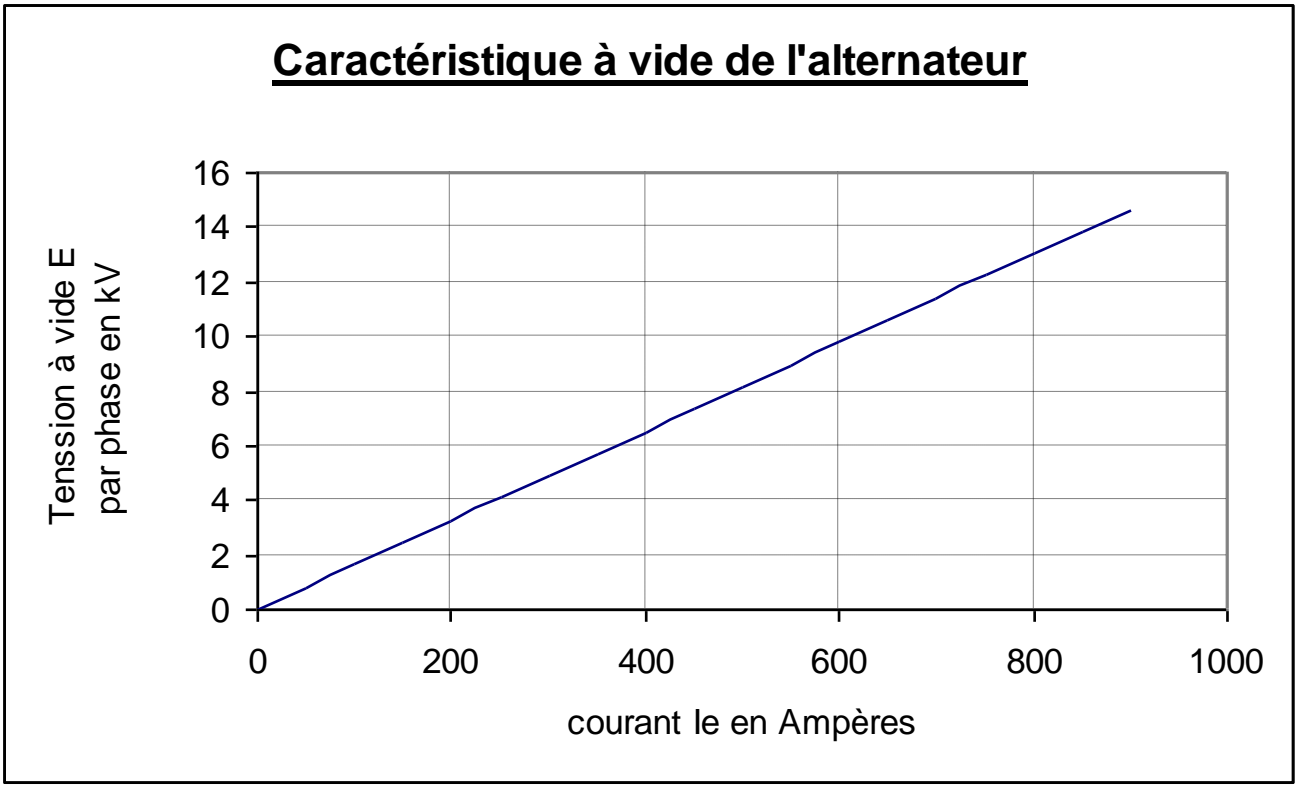
Caractéristique à vide de l'alternateur
Tenssion à vide E
par phase en kV
16
14

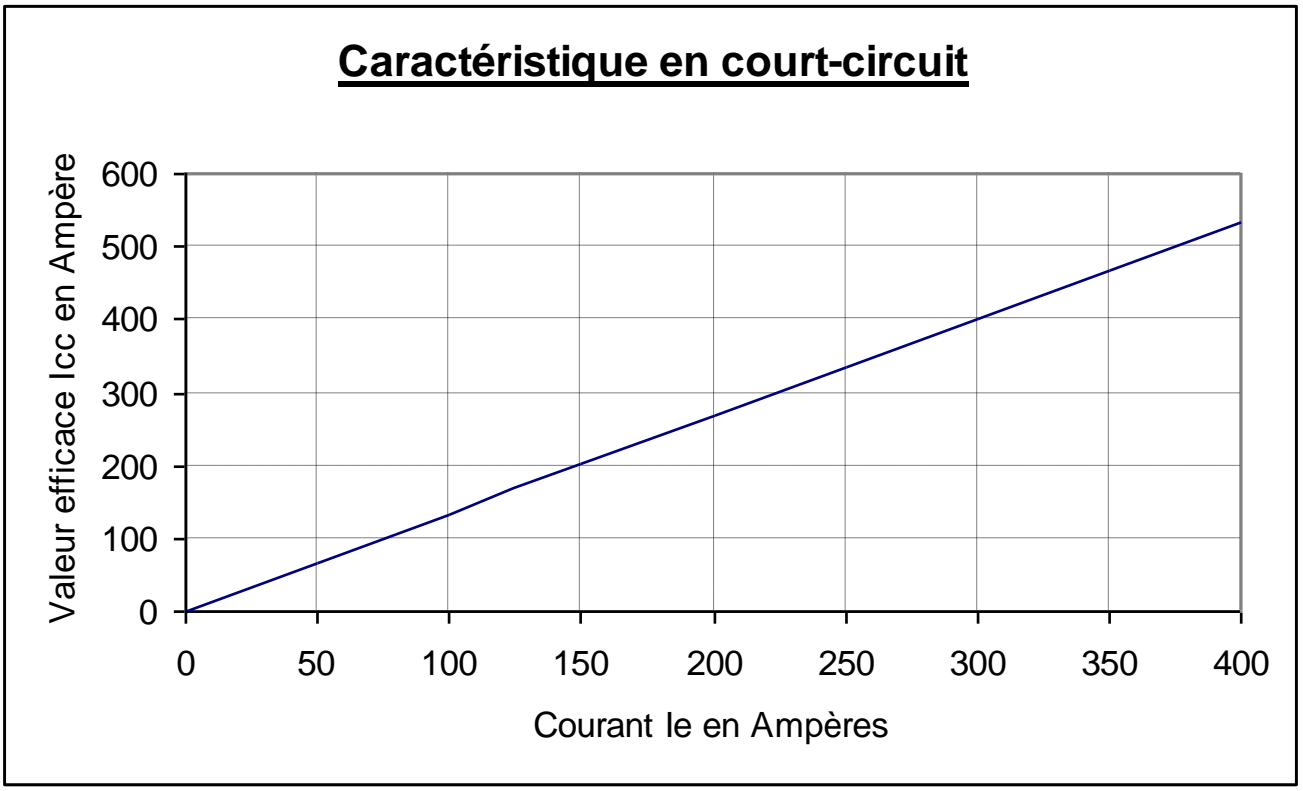

12
10
8
6
4
2
0
0
200
400
600
800
1000
courant Ie en Ampères

Caractéristique en court-circuit
Valeur efficace Icc en Ampère
600
500
400
300
200
100
0
0
50
100
150
200
250
300
350
400
Courant Ie en Ampères