BREVET DE TECHNICIEN SUPÉRIEUR
SYSTÈMES NUMÉRIQUES

Option A – Informatique et Réseaux

Épreuve E4 : ÉTUDE D'UN SYSTÈME NUMÉRIQUE ET D'INFORMATION

SESSION 2023

Durée : 6 heures

Coefficient : 5

L'usage de la calculatrice avec mode examen actif, est autorisé.
L'usage de la calculatrice sans mémoire, « type collège », est autorisé.

Tout autre matériel est interdit.

Ce sujet comporte :

Présentation du système	PR1 à PR3
Sujet	
Questionnaire Partie 1 Informatique	S-Pro1 à S-Pro9
Document réponses à rendre avec la copie	DR-Pro1 à DR-Pro7
Questionnaire Partie 2 Physique	S-SP1 à S-SP11
Document réponses à rendre avec la copie	DR-SP1
Documentation	DOC1 à DOC16

Dès que le sujet vous est remis, assurez-vous qu'il est complet.

Chaque candidat remettra deux copies séparées : une copie « domaine professionnel » dans laquelle seront placés les documents réponses DR-Pro1 à DR-Pro7 et une copie « Sciences Physiques » dans laquelle seront placés le document réponses DR-SP1.

PRÉSENTATION DU SYSTÈME

Système de gestion d'affichage sur panneaux à messages lumineux

1. Présentation du contexte

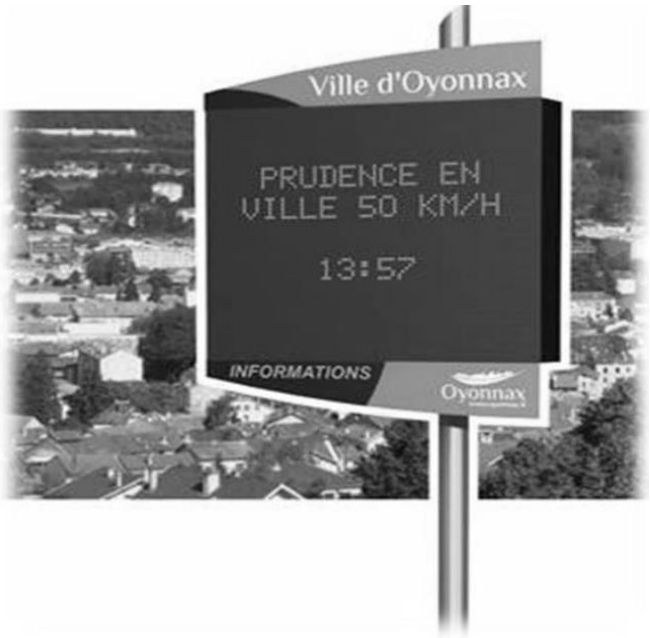

Figure 1 : panneau à messages lumineux (PML)

Dans le cadre des marchés publics, Signaux Girod, leader français de la signalisation routière, propose un système d'affichage sur panneaux à messages lumineux (PML) aux communes et agglomérations.

Ces panneaux sont contrôlés à partir d'un poste de gestion situé dans les services techniques municipaux et connectés à Internet via un modem 4G.

Dans le cadre d'un marché, une collectivité souhaiterait pouvoir contrôler certains panneaux sur site, sans passer par le poste de gestion ou un équipement spécifique. Cela permettrait notamment de gagner en réactivité lorsqu'une annonce est à diffuser d'urgence.

La partie communication du système est réalisée par la société KORTEX psi, spécialiste des solutions d'accès réseaux M2M (*Machine To Machine*). Elle propose de piloter l'affichage de certains panneaux depuis un téléphone portable par le simple envoi d'un SMS formaté.

2. Architecture du système

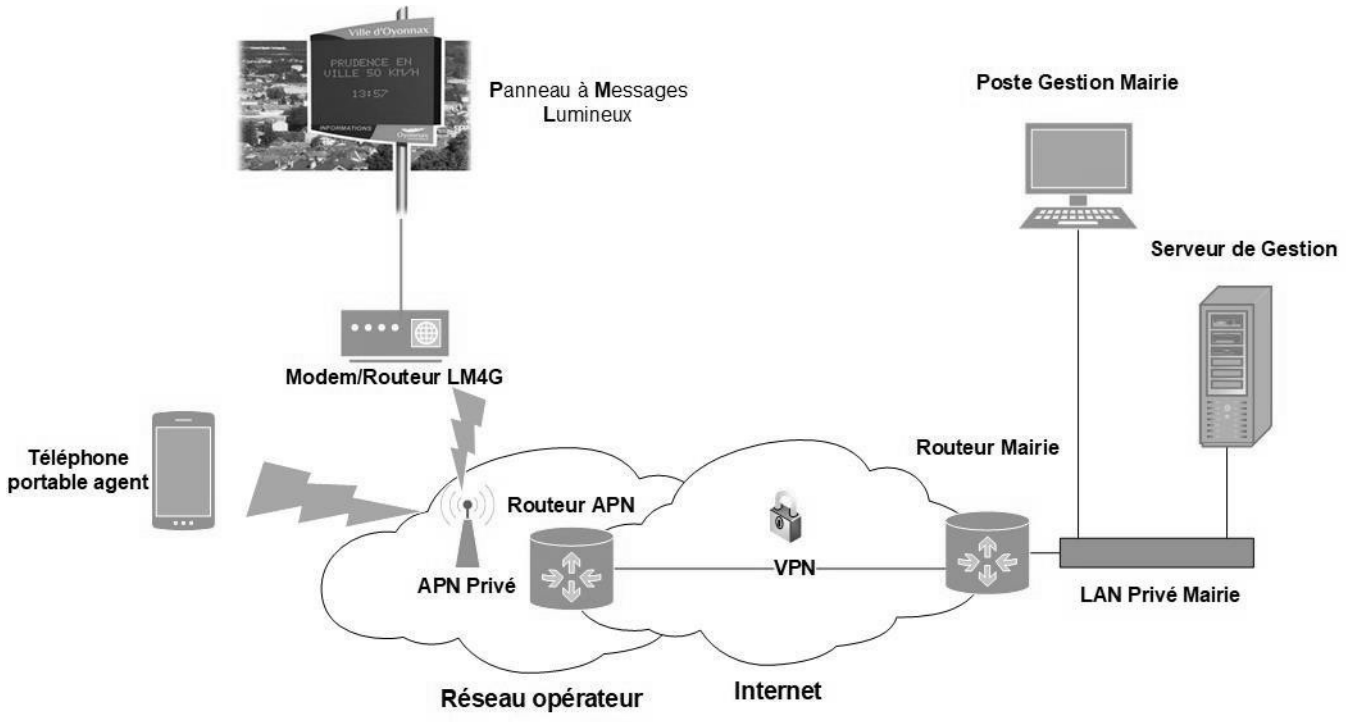

Figure 2 : infrastructure du système simplifiée

Pour des raisons de sécurité, les panneaux sont accessibles en technologie GPRS/3G/4G par l'intermédiaire d'un modem LM4G (Kortex) via une architecture réseaux sécurisée mettant en œuvre un APN Privé (*Access Point Name*) (documentations **PP1** et **PP2**).

Pour garantir la sécurité des échanges, un VPN IPSec est utilisé pour se connecter au réseau APN de l'opérateur depuis le poste de gestion mairie.

3. Principe de fonctionnement du système et son évolution

Une application métier fournie par le fabricant de panneaux est présente sur le poste de gestion mairie. Elle permet l'édition et la gestion des messages à distance. L'historisation des messages est également assurée dans une base de données.

L'évolution du système consiste à permettre à un agent sur site d'éditer un nouveau message à l'aide d'un simple téléphone portable. Le nouveau message est alors envoyé sur le panneau et mis à jour dans la base de données.

Une application web a été développée pour pouvoir visualiser les panneaux sur une carte.

4. Gestion des panneaux

Chaque panneau est identifiable par une zone, une adresse IP et une position GPS (latitude et longitude).

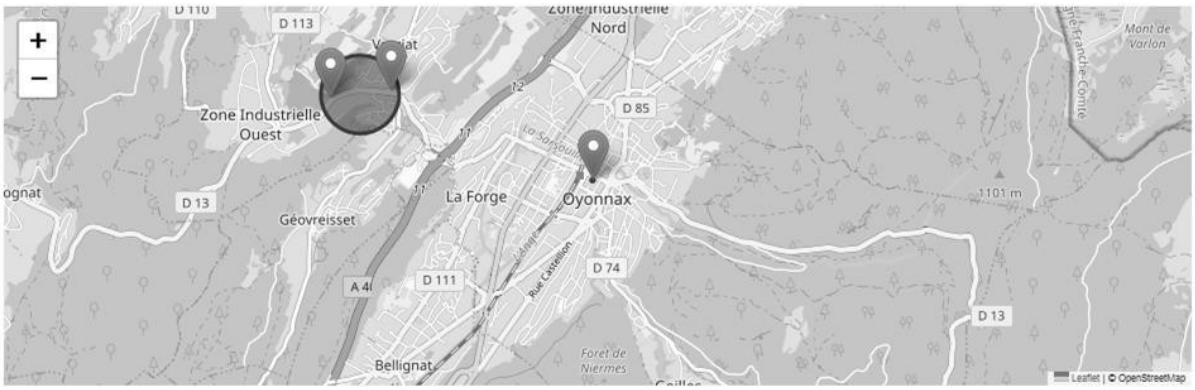

Chaque zone a son propre Modem/Routeur LM4G et peut contenir jusqu'à quatre panneaux. Ils sont repérables sur une application installée sur le poste de gestion mairie par des points (tags) sur une carte auxquels sont associés les messages affichés.

ip zone	ip panneaux	latitude	longitude	message
172.16.88.6	192.168.0.100	46.259206	5.655003	CINEMA PRIX 5E REMISE JEUNESSE
172.16.88.10	192.168.0.100	46.2669422304	5.61934991134	FERME
172.16.88.10	192.168.0.102	46.267615	5.627524	LA DECHETERIE EST FERMEE JUSQU AU 15

Figure 3 : carte de géolocalisation des panneaux

5. Objectif du sujet

L'étude porte sur l'évolution du système permettant aux agents sur site de modifier les messages affichés sur les PML par l'envoi d'un SMS formaté.

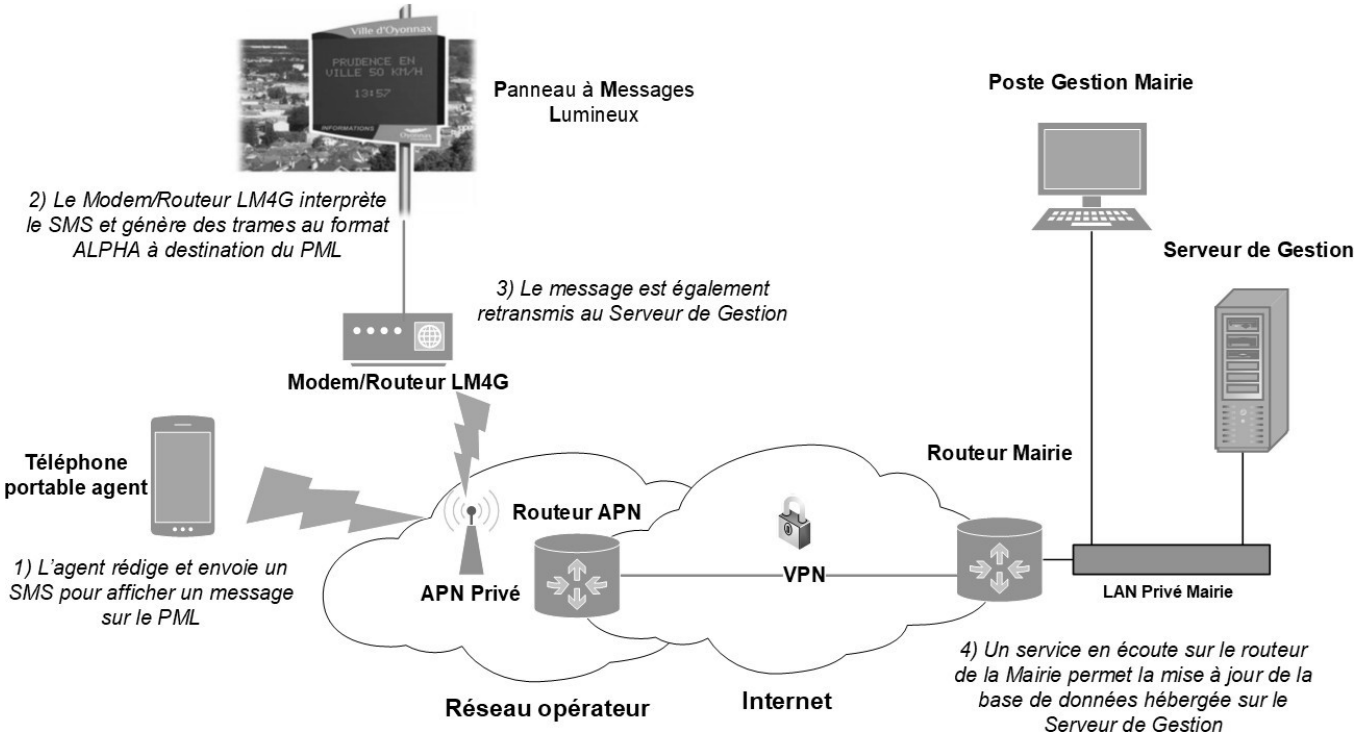

Figure 4 : scénario d'envoi d'un SMS par un agent

Le sujet s'attachera à suivre l'information depuis la rédaction du SMS par l'agent sur site jusqu'à son affichage sur les PML et son historisation en base de données.

SUJET

Option A Informatique et Réseaux

Partie 1 Domaine Professionnel

Durée 4 h - Coefficient 3

Partie A. Analyse du système

- **Problématique : analyse de l'évolution du système consistant à proposer une solution de contrôle de l'affichage des panneaux par SMS.**

Le système permet au public de visualiser des informations pratiques sélectionnées par l'agglomération. Par exemple, les expositions temporaires, les informations météorologiques, l'état d'ouverture/fermetures des services municipaux (déchetterie, piscine, médiathèque…).
La gestion des panneaux est réalisée par les agents des services techniques municipaux. Lors de cette gestion, ils peuvent :

- *consulter en temps réel les messages affichés sur les différents panneaux sur une carte,*
- *afficher un message sur un panneau,*
- *gérer les messages en constituant ou en éditant des messages sauvegardés.*

Q1. Compléter le diagramme UML des cas d'utilisation du document réponse **DR-Pro1** en spécifiant les liaisons entre acteurs et cas d'utilisation ainsi qu'entre les cas **« gérer les panneaux »**, **« gérer les messages »** et **« consulter les messages sur une carte »**.

Dans le cadre de notre étude, un agent mobile (en déchetterie) peut lui aussi afficher un message sur un PML mais uniquement à l'aide d'un SMS.

Q2. Ajouter au diagramme UML des cas d'utilisation du document réponse **DR-Pro1**, l'acteur **« Agent mobile »** et le cas **« Afficher un message via SMS »** qui est une spécialisation du cas « **Afficher un message sur un panneau** ». Spécifier les éventuelles liaisons avec les acteurs et les cas d'utilisation existants.

Partie B. Étude de l'architecture du système

- **Problématique : étude de l'architecture du système permettant aux agents de modifier l'affichage des panneaux lumineux en temps réel sur site tout en conservant une vision centralisée pour les services techniques.**

L'architecture globale est basée sur une infrastructure réseau qui met en œuvre un réseau local privé du côté des services techniques de la collectivité.
Un VPN permet de se connecter au réseau APN Privé fourni par le réseau opérateur afin de communiquer avec les PML.
Une connexion à internet est aussi possible par l'intermédiaire d'une BOX dans les locaux techniques.
Les Modem/routeurs LM4G (documentation PP1) peuvent être connectés à un ou plusieurs panneau (jusqu'à 4 panneaux).
Les PML peuvent être reliées au Modem par liaison RS232 ou par Ethernet. Il peut y avoir plusieurs agents mobiles qui interagissent avec le système.

Q3. En vous aidant de la partie « Présentation du système », caractériser les liaisons du diagramme UML de déploiement du système sur le document réponse **DR-Pro2**.

Q4. Compléter les cardinalités sur le diagramme de déploiement du système sur le document réponse **DR-Pro2**.

Les panneaux peuvent être considérés comme des objets connectés. L'IOT (Internet Of Things) permet la connexion directe d'objets connectés à internet mais il a été choisi d'utiliser un APN Privé fourni par un réseau d'opérateurs.

Q5. A l'aide de la documentation PP2, préciser la signification du sigle APN. Expliquer en un mot le principal atout d'un APN privé pour des objets connectés plutôt qu'une connexion directe à Internet ?

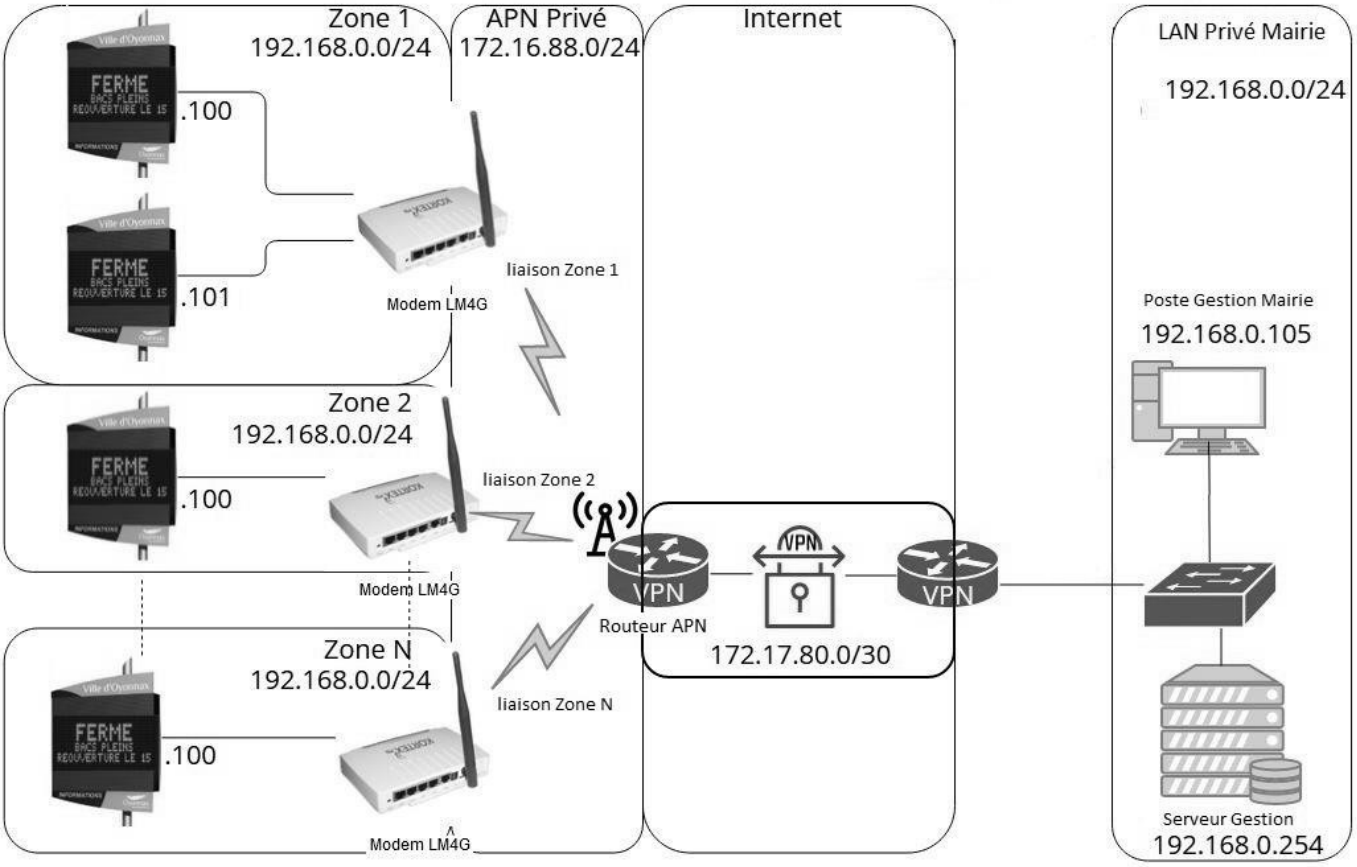

Figure 5 : Infrastructure réseau du système

Nous allons approfondir l'étude de l'infrastructure réseaux précisée à la figure 5.

Les panneaux sont répartis dans différentes « zones » à travers l'agglomération et chaque zone peut contenir jusqu'à quatre panneaux.

Chaque zone dispose d'un Modem/Routeur LM4G qui réalise une translation d'adresse (NAT) entre son réseau local (dans lequel sont connectés les PML) et l'APN Privé.

Le réseau APN privé 172.16.88.0/24 doit être découpé en 64 sous-réseaux. Chaque sous-réseau est attribué à la liaison Routeur APN - Modem/Routeur LM4G d'une zone.

Q6. Compléter le document réponse **DR-Pro3** avec le masque à appliquer dans l'APN Privé pour obtenir 64 sous réseaux. Utiliser la notation CIDR et la notation décimale pointée.

Q7. Préciser le nombre d'hôtes dans chaque sous réseau sur le document réponse **DR-Pro3**.

Q8. Compléter le document réponse **DR-Pro3** en précisant l'adresse du sous réseau, la première et la dernière adresse utilisable pour les hôtes ainsi que l'adresse de diffusion pour les deux premiers sous réseaux et le dernier sous réseau.

Pour la suite de l'énoncé, on considèrera que la déchetterie se trouve dans le deuxième sous réseau du découpage de l'APN privé.

La sécurisation des échanges sur Internet est garantie par la mise en place d'un VPN IPSec (documentation PP3) d'adresse 172.17.80.0/30.

Q9. Préciser au-dessus de quelle couche du modèle OSI se situe le protocole SSL/TLS.

Q10. Préciser la couche du modèle OSI que le protocole IPsec encapsule.

Partie C. Afficher un message sur le PML.

 Problématique : étude du format du SMS à rédiger pour modifier l'affichage sur un PML.

Le protocole de rédaction du SMS est détaillé dans la documentation PP4. Il permet d'afficher des messages pré-enregistrés sur les panneaux.

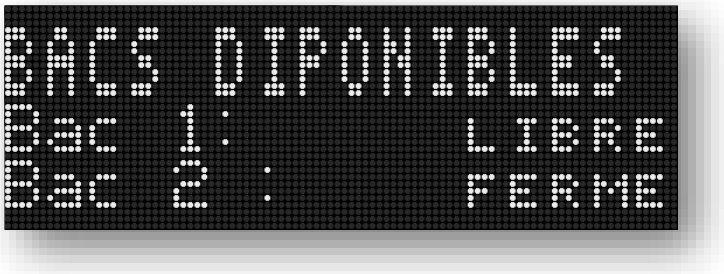

Figure 6 : Affichage panneau déchetterie

*L'agent souhaite afficher le message dont l'identifiant est **« C »** sur le panneau **2** de la zone de déchetterie.*

*Ce message doit indiquer que le bac 1 est **LIBRE »** et que le bac 2 est **« FERME »**. La zone variable B est associée à l'état du bac 1 et la zone variable C est associée à l'état du bac 2.*

Q11. En vous aidant de la documentation PP4, compléter le document réponse **DR-Pro3** en précisant la syntaxe des deux SMS à envoyer permettant l'affichage du message de la figure 6.

Le protocole ALPHA® utilisé par le logiciel embarqué sur le modem LM4G pour communiquer avec le panneau est détaillé dans la documentation PP5.

Q12. En vous aidant de la documentation PP5, préciser sur le document réponse **DR-Pro3** la taille (en octets) des différents champs d'une trame du protocole de communication Alpha® utilisé par les panneaux. Préciser aussi le rôle du champ A.

Q13. Compléter le document réponse **DR-Pro3** avec la trame permettant l'affichage du message suivant : **« Fermé, bacs plein, réouverture le 15 »** :
- Sur tous les panneaux de la zone ;
- Avec le mode **« Write TextFile »**.

 Problématique : décodage du SMS pour qu'il soit compris par le panneau.

Le modem LM4G de Kortex est un modem « intelligent » doté d'un noyaux linux et qui embarque toute une suite de logiciels métier. Cette suite intègre notamment une application codée en C++ permettant d'envoyer la trame formattée au PML.

Q14. En vous aidant du diagramme de classes de la documentation PP6, compléter le document réponse DR-Pro4 en réalisant la déclaration de la classe ***CPanneau***.

*On s'intéresse à la classe **CProtocole** qui permet d'implémenter le protocole ALPHA® utilisé par les PML. Ce protocole est présenté dans le document PP5.*

*La méthode «**CProtocole::ajouterTexte(string texte)** » ajoute le message à envoyer à la trame.*

*La méthode «**CProtocole::ajouterControle()** » ajoute EOT à la fin de la trame.*
Afin de pouvoir accéder à tout type de panneau, le « TypeCode » du champ C de la trame sera « All Signs » et le mode de transmission sera « Write TEXT File ».

Q15. Compléter le code source C++ de la méthode « ***CProtocole::fabriquerTrame(int num, string texte) »*** sur le document réponse **DR-Pro5**.

*La méthode « **CProtocole::envoyerTrame(int num, string texte)** se sert de l'attribut **f** de la classe **CProtocole** pour envoyer et recevoir des trames. Cet attribut est une instance de la classe **CCommunicationPML**.*

*La méthode « **CProtocole::envoyerTrame(int num, string texte)** renvoie « **true** » si le message est destiné à tous les panneaux (num = 0). Dans le cas de l'envoi à un seul panneau (num != 0), le panneau retournera un caractère d'accusé de réception **ACK** ou **NAK**. Si le caractère est **NAK** la méthode renvoie « **false** ».*

Q16. Compléter le code source de la fonction « **CProtocole::*envoyerTrame(int num, string texte) »*** sur le document **DR-Pro6.**

Partie D. Dialogue entre le routeur et le serveur de gestion

- **Problématique : retransmission des SMS de configuration des messages lumineux au serveur de gestion.**

Le synoptique du système ainsi que la chronologie des actions réalisées lors de la rédaction d'un SMS sont représentés sur la figure 4 du dossier de présentation.

Tous les messages SMS réceptionnés par les Modem/Routeur LM4G sont encodés puis envoyés également à un serveur de gestion situé sur le réseau privé de la mairie. Chaque Modem/Routeur LM4G gérant ses panneaux délimite une zone d'affichage et est identifié par une adresse IP de zone. Les panneaux appartenant à cette zone sont identifiés par leurs adresses ip privées.

Le dialogue entre tous les panneaux via le Modem/Routeur LM4G de zone et le serveur de gestion est basé sur le protocole TCP/IP. Les trames reçues par le serveur de gestion informent notamment du message affiché par un panneau lumineux.

Comme le montre la figure 7, le format du message envoyé au serveur de gestion est une chaîne de caractères ASCII où chaque champ est séparé par une virgule.

Le serveur de gestion offre un service « SmsToSql » sur un port TCP dédié. Ce service reçoit les messages SMS encapsulés dans une communication TCP*.*
Le routeur permettant l'accès au VPN réalise une translation d'adresse (NAT) entre un port ouvert coté VPN et le port TCP du serveur de gestion.

Structure de la chaîne qui est envoyé au serveur de gestion :

Champ1,Champ2,Champ3,Champ4,Champ5

avec : tous les Champs séparés par une virgule

Champ 1 Adresse IP Privée du panneau	Champ 3 latitude du panneau	Champ 5 message du panneau
Champ 2 Description du panneau	Champ 4 longitude du panneau	

Tous les caractères appartiennent à la table ASCII. La taille maximale de cette chaîne est de 256 caractères.

Message envoyé au serveur de gestion :

192.168.0.100,Decheterie,46.2669422304,5.61934991134,FERME BACS PLEINS REOUVERTURE LE 15

La taille maximale du champ 2 description du panneau est de 45 caractères.
La taille maximale du champ 3 et Champ 4 est de 20 caractères

Figure 7 : Format du message envoyé au serveur de gestion

Comme le montre la figure 8, ce message est ensuite encapsulé dans une communication TCP :

No.	Time	Source	Destination	Protocol	Length	Info
1	0.000000	172.16.88.6	172.17.80.1	TCP	74	50686 → 15015 [SYN] Seq=0 Win=64240 Len=0 MSS=1460 SACK
2	0.073573	172.17.80.1	172.16.88.6	TCP	66	15015 → 50686 [SYN, ACK] Seq=0 Ack=1 Win=65535 Len=0 MS
3	0.094605	172.16.88.6	172.17.80.1	TCP	54	50686 → 15015 [ACK] Seq=1 Ack=1 Win=64256 Len=0
4	0.094631	172.16.88.6	172.17.80.1	TCP	1…	50686 → 15015 [PSH, ACK] Seq=1 Ack=1 Win=64256 Len=89
5	0.210471	172.17.80.1	172.16.88.6	TCP	54	15015 → 50686 [ACK] Seq=1 Ack=90 Win=262656 Len=0
6	2.251313	172.16.88.6	172.17.80.1	TCP	54	50686 → 15015 [FIN, ACK] Seq=90 Ack=1 Win=64256 Len=0
7	2.323427	172.17.80.1	172.16.88.6	TCP	54	15015 → 50686 [ACK] Seq=1 Ack=91 Win=262656 Len=0

```
> Frame 4: 143 bytes on wire (1144 bits), 143 bytes captured (1144 bits)
> Ethernet II, Src: cc:03:15:30:00:00 (cc:03:15:30:00:00), Dst: cc:02:e0:fc:00:01 (cc:02:e0:fc:00:01)
> Internet Protocol Version 4, Src: 172.16.88.6, Dst: 172.17.80.1
> Transmission Control Protocol, Src Port: 50686, Dst Port: 15015, Seq: 1, Ack: 1, Len: 89
v Data (89 bytes)
    Data: 3139322e3136382e302e3130302c44656368657465726965 2c34362e3236363934323233…
    [Length: 89]
```

Figure 8 : Capture de trame réalisée dans le VPN

```
0000  cc 02 e0 fc 00 01 cc 03  15 30 00 00 08 00 45 00   ........ .0....E.
0010  00 81 32 82 40 00 3f 06  08 cc ac 10 58 06 ac 11   ..2.@.?. ....X...
0020  50 01 c5 fe 3a a7 96 5f  d3 2c 73 4d 2b 15 50 18   P...:.._ .,sM+.P.
0030  01 f6 0d 7a 00 00 31 39  32 2e 31 36 38 2e 30 2e   ...z..19 2.168.0.
0040  31 30 30 2c 44 65 63 68  65 74 65 72 69 65 2c 34   100,Dech eterie,4
0050  36 2e 32 36 36 39 34 32  32 33 30 34 2c 35 2e 36   6.266942 2304,5.6
0060  31 39 33 34 39 39 31 31  33 34 2c 46 45 52 4d 45   19349911 34,FERME
0070  20 42 41 43 53 20 50 4c  45 49 4e 53 20 52 45 4f    BACS PL EINS REO
0080  55 56 45 52 54 55 52 45  20 4c 45 20 31 35 0a      UVERTURE  LE 15.
```

Figure 9 : Octets de la trame 4

Q17. À l'aide de la figure 3 du dossier de présentation et des figures 7, 8 et 9, compléter le document **DR-Pro7** en précisant :

- l'adresse ip du panneau ;
- l'adresse ip de la zone ainsi que le port utilisé ;
- l'adresse ip et le port d'écoute du service *« SmsToSql »* coté VPN.

Partie E. Sauvegarde des messages

 Problématique : stocker les données (messages) sur le serveur.

Quand un panneau communique le message au serveur, l'information est automatiquement stockée dans la base de données. Cette base de données dont le modèle est précisé sur le document PP7 s'articule autour de trois tables :

Table zones

La table « zones » identifie toutes les zones d'affichage au sein de la ville. Une zone est un ensemble de panneaux et doit être approuvée par l'administrateur. Si la zone est approuvée, le champ « approuve » est à « O » (Oui), sinon le champ est à « N » (Non). Chaque zone possède une description sous la forme d'une chaine de caractères.
*L'adresse **ipZone** est utilisée comme clé primaire de cette table.*

Table panneaux
La table « panneaux » présente tous les panneaux en relation avec les zones (ipZone). Un panneau se caractérise par son adresse ip privée (intitulée « ipPanneau »), d'une description du panneau (intitulée « designation »), sa localisation GPS avec sa latitude (intitulée « lati ») et sa longititude (intitulée « longi »).

Table messages
Si le message et/ou la position GPS et/ou l'adresse privée sont/est modifié(s), l'ensemble des données est sauvegardé et le champ « date » de la table « messages » est initialisé par défaut avec la date et l'heure du système.

Utilisation d'adresses IP comme clé primaire
Dans la table zones, on souhaite utiliser la donnée ***ipZone*** *comme clé primaire.*
Le stockage sous forme de caractère en décimal pointé n'est pas approprié, notamment parce qu'il peut y avoir plusieurs représentations d'une même adresse. Exemple : l'adresse 192.168.1.2 peut aussi s'écrire 192.168.001.002.
Une adresse IPv4 est en réalité un mot de 32 bits. On décide donc de stocker toutes les adresses IPv4 dans des champs de type entier occupant 4 octets.

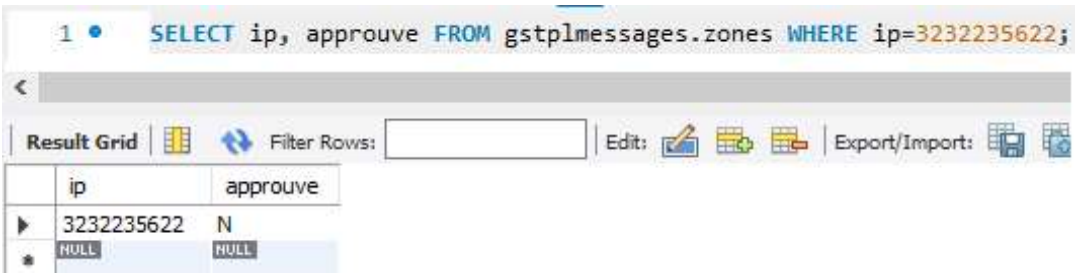

Figure 10 : requête Bdd (IP stockée dans un entier)

Comme on peut le constater sur la figure 10, l'adresse IP est stockée sous la forme d'un entier dans la base de données :

Dans l'exemple de la Figure 10, la valeur 3 232 235 622 correspond à l'adresse IP 192.168.0.102, car (192 x 256^3) + (168 x 256^2) + (0 x 256) + 102 = 3 232 235 622.

Q18. En vous aidant de cet exemple, calculer en décimal la valeur de l'entier qui correspond à l'adresse IP **171.16.88.6**.

Q19. En vous aidant de la documentation PP8, indiquer le type de données MySQL approprié pour stocker les adresses IP.

Q20. Peut-on utiliser l'adresse IP privée des panneaux comme clé primaire de la table panneaux ? Argumenter votre réponse.

La table messages comporte un champ date dans lequel on stocke la date d'envoi du message. Les concepteurs de l'application ont sélectionné le type TIMESTAMP pour stocker cette donnée. On prévoit que le système pourra être maintenu en exploitation jusqu'en 2040.
.

Q21. En vous aidant de la documentation PP8, indiquer si le type TIMESTAMP est compatible avec la date limite d'exploitation du système. Proposer une alternative si ce n'est pas le cas (justifier votre réponse).

Q22. En vous aidant de la documentation PP9, préciser la requête SQL permettant de récupérer toutes les zones en état approuvé à Oui.

On souhaite créer un enregistrement dans la table zones avec les valeurs suivantes :

ipZone : 3232235622
description : "ZI Ouest – Avenue Magellan "
approuve : 'O'

Q23. En vous aidant de la documentation PP9, préciser la requête SQL permettant d'insérer l'enregistrement dans la table zones.

Q24. En vous aidant de la documentation PP9, préciser la requête SQL permettant de modifier la table « messages », en ajoutant un champ « titreMessage » pouvant contenir une chaine de taille fixe de 16 caractères.

DOCUMENT RÉPONSES – Domaine Professionnel

À RENDRE AVEC LA COPIE

<u>Réponse aux questions Q1 et Q2</u>

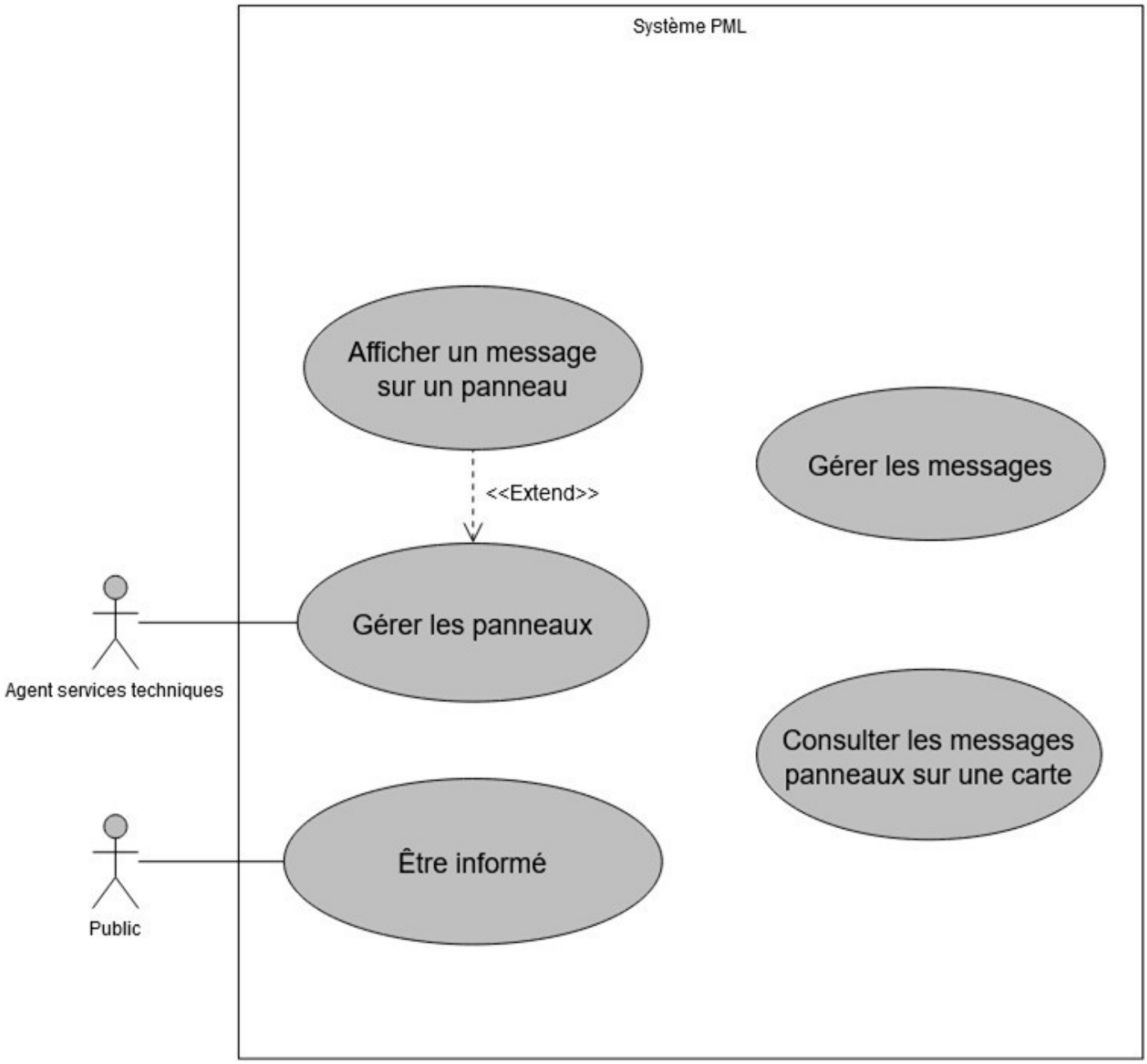

Réponse à la question Q3 et Q4

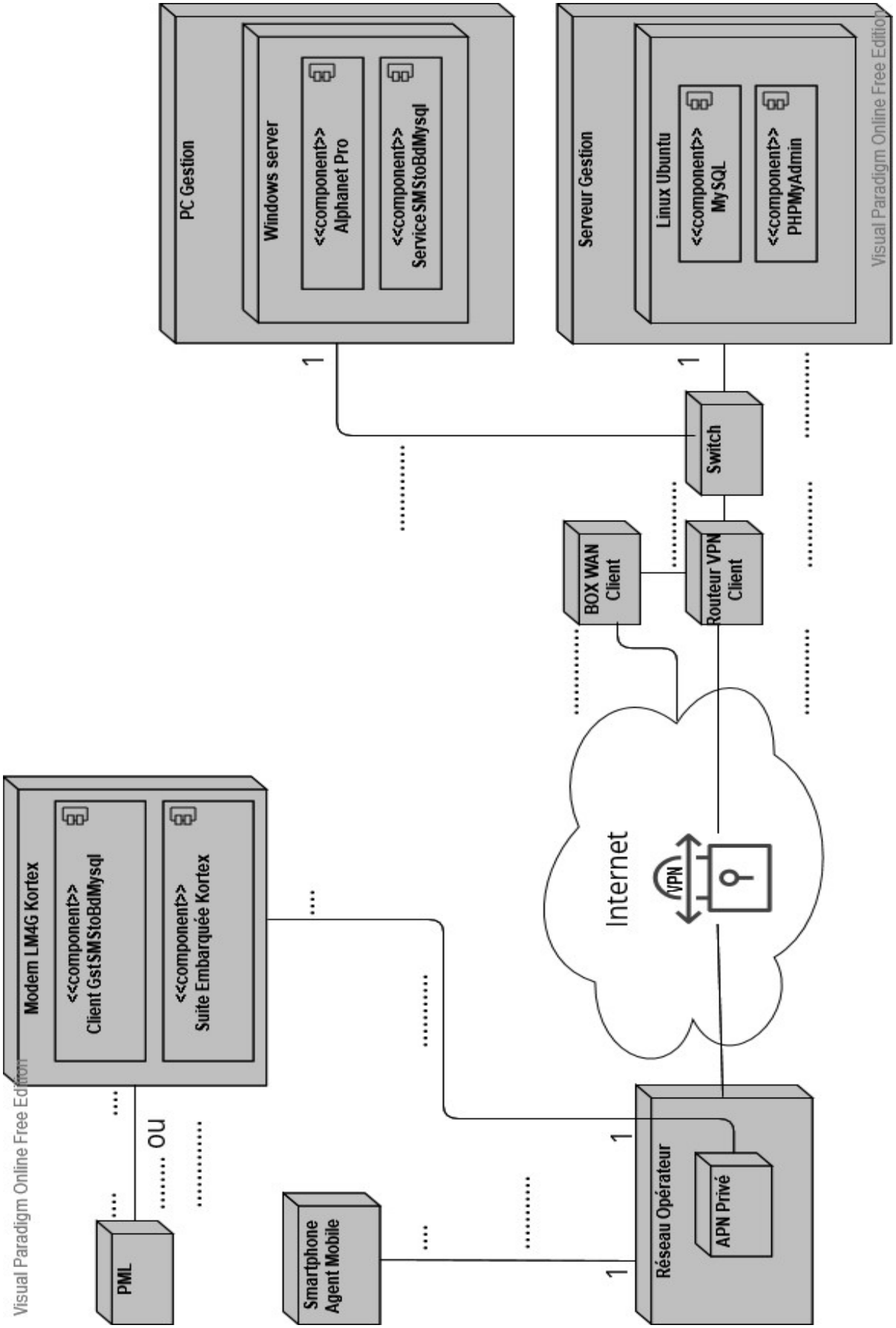

Réponse aux questions Q6 et Q7

Réseau APN Privé 172.16.88.0

	Notation CIDR	Notation décimale pointée
Masque de sous réseau		
Nombre d'hôtes par sous réseau		

Réponse à la question Q8

	Adresse sous réseau	1ère adresse hôte	Dernière adresse hôte	Adresse de diffusion
1er sous réseau				
2èmesous réseau				
…	…	…	…	…
64ème sous réseau				

Réponse à la question Q11

Ordre d'envoi	Syntaxe
1er SMS	**MT1 = ...**
2ème SMS	**. . . . . = ...**

Réponse à la question Q12

Champs	A	B	C	D	E	F	G	H
Taille en Octets							0 à 255	

Rôle du champ A : _____

_____

Réponse à la question Q13

Trame :

Champs	A	B	C	D	E	F	G	H
Valeur en Hexadécimal	**0x00** **0x00** **0x00** **0x00** **0x00**		**0x5A**				**Fermé, bacs plein, réouverture le 15**	

Réponse à la question Q14

Fichier panneau.h

```
#ifndef _PANNEAU_H
#define _PANNEAU_H

#include "protocole.h"

class CPanneau : public . . . .
{

private:

   CProtocole protocole;

   - - - - - - - - - - - - - - - - -

   - - - - - - - - - - - - - - - - -

public:

   - - - - - - - - - - - - - - - - - - - - - - - - - - - - -

   - - - - - - - - - - - - - - - - - - - - - - - - - - - - -

   - - - - - - - - - - - - - - - - - - - - - - - - - - - - -

   - - - - - - - - - - - - - - - - - - - - - - - - - - - - -

   - - - - - - - - - - - - - - - - - - - - - - - - - - - - -

   - - - - - - - - - - - - - - - - - - - - - - - - - - - - -


};
#endif
```

Réponse à la question Q15

Fichier protocole.cpp

```
#include "protocole.h"

#define NUL 0        //
#define SOH 1        // Début entête
#define STX 2        // Début texte
#define ETX 3        // Fin texte
#define EOT 4        // Fin de transmission
#define ACK 6
#define NAK 21
#define ESC 27       //(0x1B) Mode field

#define ALL_SIGNS       0x5A      // Type Code = All Signs
#define WRITE_TEXT_FILE 0x41      // Command Code = Write TEXT file

CProtocole::CProtocole(void){}
CProtocole::~CProtocole(void){}

//méthodes de la classe non détaillées
void CProtocole::ajouterTexte(string texte){…}        //ajoute le message à la trame
void CProtocole::ajouterControle(){…}                 //ajoute la fin de trame EOT


// Création de la trame à envoyer pour une transmission standard au panneau
// En entrée: num: numéro du panneau destinataire (1 à 99). 0 pour diffuser à tous les panneaux
// texte: texte du message à envoyer.

void CProtocole::fabriquerTrame(int num, string texte)
{
      . . . . . . . . . . . . . . . . . . . . . . . . . . . . . . // Ajout des caractères de

      . . . . . . . . . . . . . . . . . . . . . . . . . . . . . . // synchronisation (Champ A)

      trame[5]= SOH ; . . . . . . . . . . . . . . . . . . . . . . // Champ B

      . . . . . . . . . . . . . . . . . . . . . . . . . . . . . . // Champ  C

      . . . . . . . . . . . . . . . . . . . . . . . . . . . . . . // Champ  D

      . . . . . . . . . . . . . . . . . . . . . . . . . . . . . . // Champ  E

      . . . . . . . . . . . . . . . . . . . . . . . . . . . . . . // Champ  F

      ajouterTexte(texte) ;                                       // Champ G

      ajouterControle();                                          // Champ H

}
```

Réponse à la question Q16

Fichier protocole.cpp (suite)

```
// Ecriture de la trame sur le flux d'E/S f.
// Si le numéro de panneau num est 0, tous
// les panneaux reçoivent la trame, mais aucun ne renvoie d'acquittement.
// Si num est différent de 0, un panneau particulier est destinataire de la trame et
// renvoie un caractère d'acquittement (ACK ou NAK)
// Valeur de retour : false si acquittement négatif reçu (NAK)
//                    true dans tous les autres cas.
// Note: fonction bloquante en cas de non réponse du panneau. Aucun timeout n'est
// mis en place dans cette version du logiciel.

bool CProtocole::envoyerTrame (int num, string texte)
{
      int i = 0;

      fabriquerTrame(num,texte);        //compose la trame à envoyer vers le panneau

      while(trame[i] != EOT)

            f.put(trame[i++] ;          //écriture de la trame sur le flux de communication

      if (.......................)       //pas de broadcast : un seul panneau destinataire
      {
      char acquittement;

      . . . . . . . . . . . . . . . . . . //Lecture du caractère d'acquittement sur le flux de
                                          // communication

      . . . . . . . . . . . . . . . . . . //Si pas d'acquittement

      . . . . . . . . . . . . . . . . . . //retourner faux

      }
      else return true;

}
```

Réponse à la question Q17

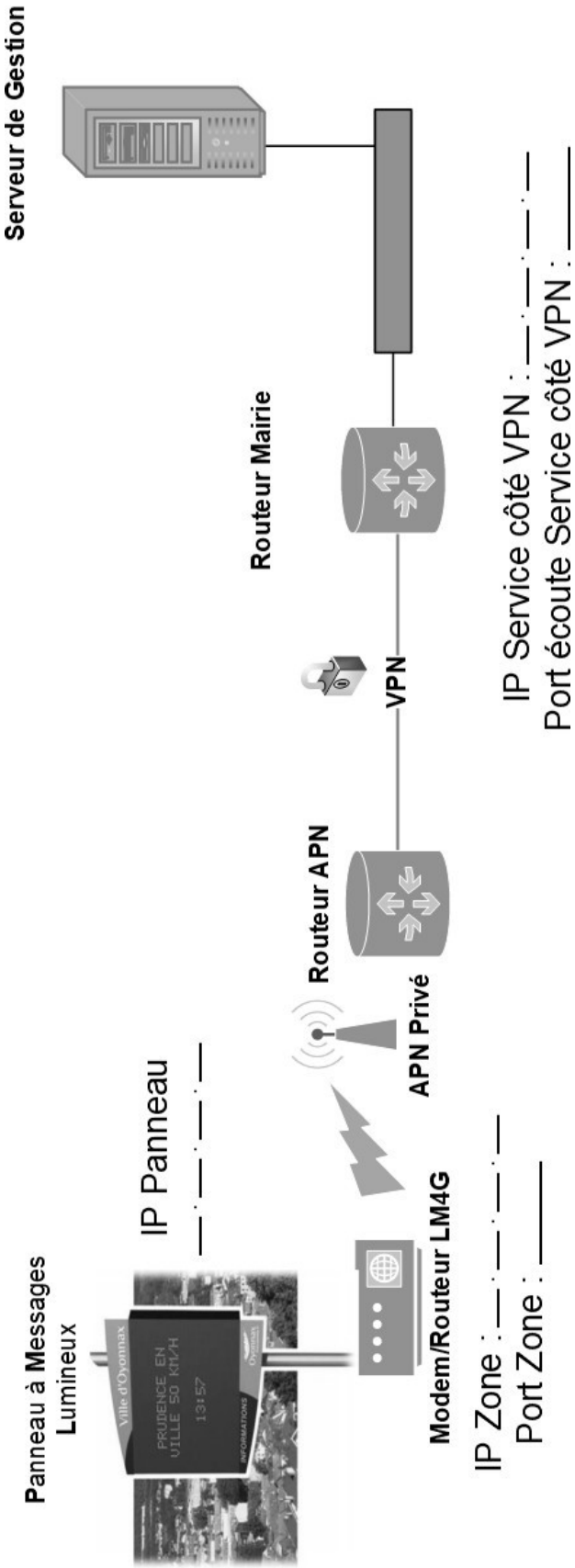

SUJET

Option A – Informatique et Réseaux

Partie 2 - Sciences Physiques

Durée 2 h - Coefficient 2

Le sujet est composé de 3 parties indépendantes :

- Partie A : numérisation de la température.
- Partie B : détection d'un pic de température par filtrage.
- Partie C : performances comparées de deux modulations 4G-LTE.

Présentation

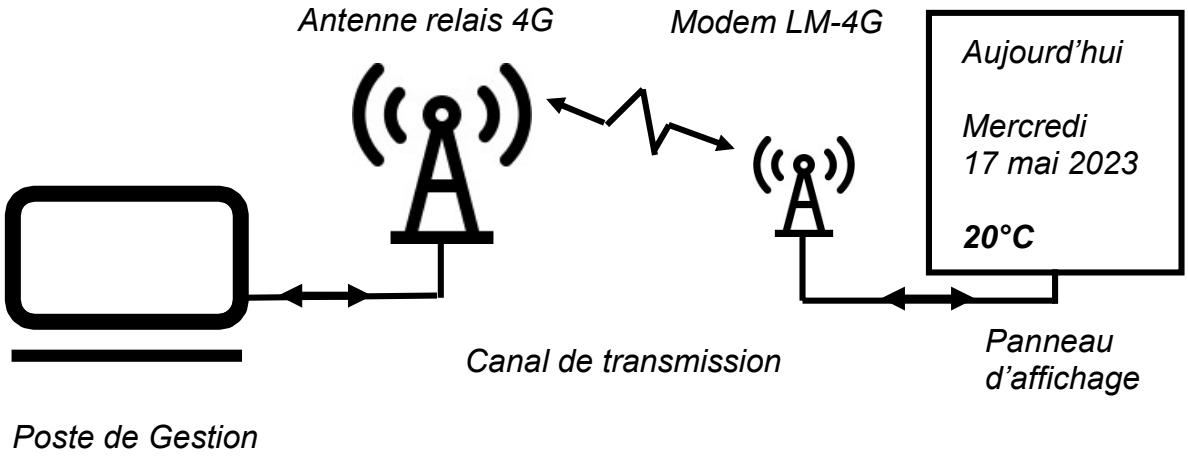

Figure 1 – Gestion à distance d'un panneau d'affichage

Le poste de gestion des services techniques de la mairie communique avec les panneaux d'affichage de la commune en passant par un réseau de téléphonie mobile de 4ème génération, de type 4G-LTE (figure 1). Ces liaisons permettent de commander l'affichage depuis le poste de gestion (flux descendant), mais aussi de sauvegarder dans une base de données, des informations locales comme la température (flux montant).

Partie A. Numérisation de la température

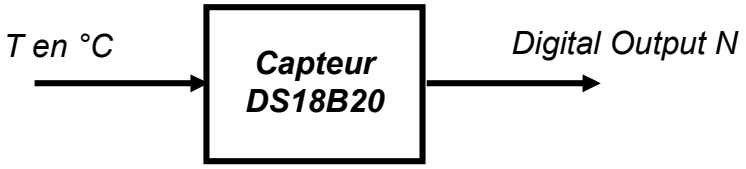

Un capteur numérique de température, de référence DS18B20, est placé dans un panneau d'affichage afin d'anticiper une défaillance du modem LM-4G, due à une température trop élevée. Le DS18B20 est un capteur linéaire qui fonctionne entre -55 °C et +125 °C.

Le format du nombre entier N délivré par le capteur est réglé par l'utilisateur sur 12 bits.

L'objectif de cette partie est de déterminer le mot binaire correspondant à une valeur de la température non présente dans la documentation technique.

Le tableau de la figure 2 est un extrait de la documentation technique du DS18B20.

Température (°C)	Digital output N (Binary) D_{11} . . . D_1 D_0
+125	0 1 1 1 1 1 0 1 0 0 0 0
+85	0 1 0 1 0 1 0 1 0 0 0 0
+25,0625	0 0 0 1 1 0 0 1 0 0 0 1
+10,125	0 0 0 0 1 0 1 0 0 0 1 0
+0,5	0 0 0 0 0 0 0 0 1 0 0 0
0	0 0 0 0 0 0 0 0 0 0 0 0
-0,5	1 1 1 1 1 1 1 1 1 0 0 0
-10,125	1 1 1 1 0 1 0 1 1 1 1 0
-25,0625	1 1 1 0 0 1 1 0 1 1 1 1
-55	1 1 0 0 1 0 0 1 0 0 0 0

Figure 2 - Température pour un format de N codé sur 12 bits

Q25. Identifier, justification à l'appui, le bit du nombre N qui permet de distinguer une température positive d'une température négative.

Dans la suite, pour simplifier l'étude, seules les températures positives seront considérées.

Q26. Vérifier que l'écriture en binaire sur 12 bits indiquée figure 2 pour une température de 0,5 °C est cohérente avec le quantum de 0,0625 °C annoncé dans la documentation technique, le bit D_0 étant celui de poids le plus faible.

Q27. Déterminer l'écriture en binaire sur 12 bits pour une température de +55 °C.

Partie B. Détection d'un pic de température par filtrage

Le capteur considéré dans la partie A mesure la température dans un panneau d'affichage. Le modem LM-4G envoie la valeur de température mesurée au poste de gestion qui stocke ces valeurs dans une base de données.

L'objectif de cette partie est d'étudier le traitement numérique qui permet de détecter une variation « anormale » de température supérieure à 4 °C pour deux mesures effectuées avec un écart de 24 h.

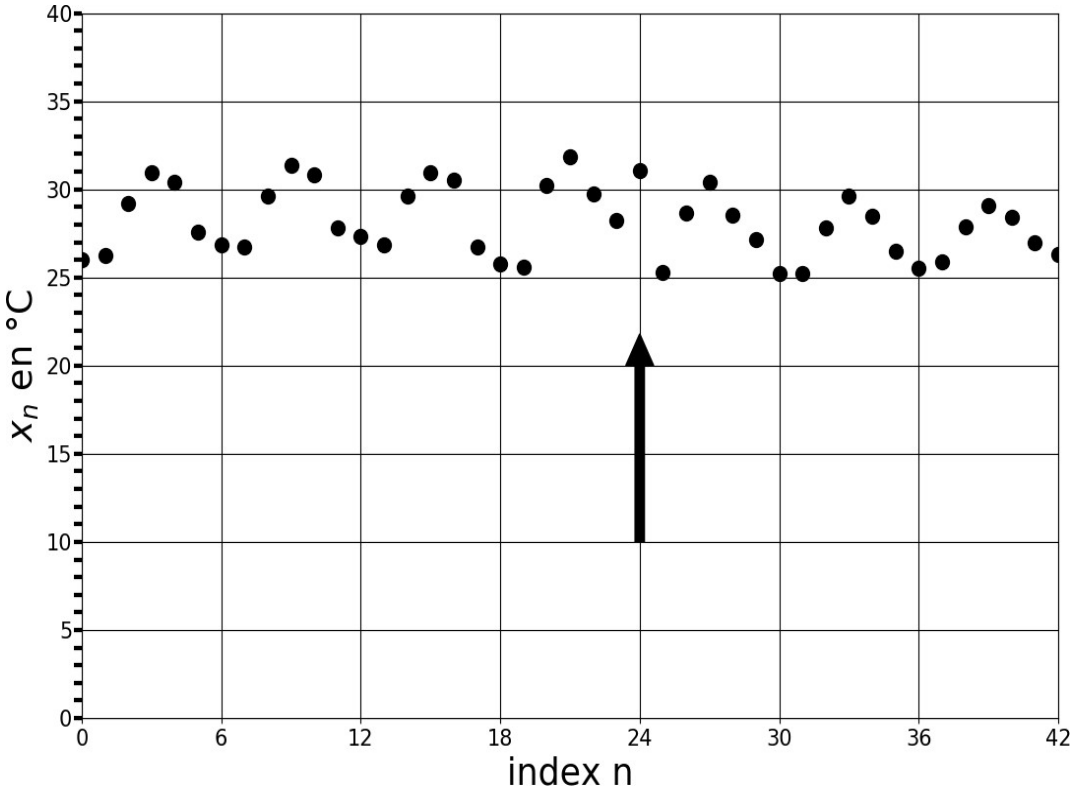

Figure 3 – Relevé de température sur une semaine

La valeur de la température du panneau d'affichage est transmise toutes les 4 heures. La figure 3 donne un extrait d'évolution de la température sur les 7 jours d'une même semaine.

Q28. Indiquer le nombre de points de mesure transmis par jour.

À l'index n égal à 24, le technicien constate une anomalie de température, repérée par une flèche sur la figure 3. L'utilisation d'un comparateur à seuil serait inefficace pour détecter cette augmentation ponctuelle de température.

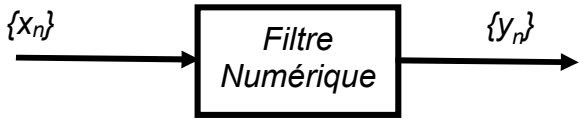

Dans le but de détecter cette anomalie, un filtre numérique est mis en œuvre afin d'éliminer la composante périodique due aux variations journalières de la température.

Ce filtre est défini par l'équation de récurrence (R) suivante :

$$\text{Pour tout } n,\ y_n = x_n - x_{n-6} \quad (R)$$

Pour les deux questions suivantes, le signal à l'entrée du filtre est une impulsion unité définie par :

$$\text{Pour tout } n \neq 0 \qquad x_n = 0.$$
$$\text{Pour } n = 0 \qquad x_0 = 1.$$

Q29. Compléter la dernière ligne tableau du document réponse **DR-SP1** en déterminant la valeur des 10 premiers échantillons de la réponse impulsionnelle du filtre $\{y_n\}$ à cette excitation $\{x_n\}$.

Q30. Préciser, en justifiant votre réponse, si le filtre est à réponse impulsionnelle finie (RIF) ou à réponse impulsionnelle infinie (RII).

Maintenant, le signal $\{x_n\}$ appliqué à l'entrée du filtre peut s'écrire comme la somme d'une composante périodique $\{p_n\}$ de période 6 et une composante non-périodique $\{r_n\}$:

$$\text{Pour tout } n,\ x_n = p_n + r_n.$$

La composante périodique $\{p_n\}$ de période 6 vérifie la propriété suivante :

$$\text{Pour tout } n,\ p_n = p_{n-6}.$$

Q31. Démontrer que le signal en sortie de filtre a pour expression :

$$\text{Pour tout } n,\ y_n = r_n - r_{n-6}.$$

Q32. Indiquer alors quel est l'effet du filtre sur la composante périodique de période 6.

La transformée en z du signal $\{x_n\}$ appliqué à l'entrée du filtre est notée X(z).
La transformée en z du signal $\{y_n\}$ appliqué à l'entrée du filtre est notée Y(z).

Q33. Déterminer, à partir de l'équation de récurrence (R) reliant $\{y_n\}$ et $\{x_n\}$, l'expression de la transmittance en z du filtre : $H(z) = \dfrac{Y(z)}{X(z)}$.

À partir de la transmittance H(z), on déduit le module de la transmittance qui a pour expression :

$$\left|H\left(j\frac{F}{Fe}\right)\right| = 2\left|\sin\left(2\pi\cdot 3\frac{F}{Fe}\right)\right| \qquad \text{où } F/F_e \text{ est la fréquence réduite}$$

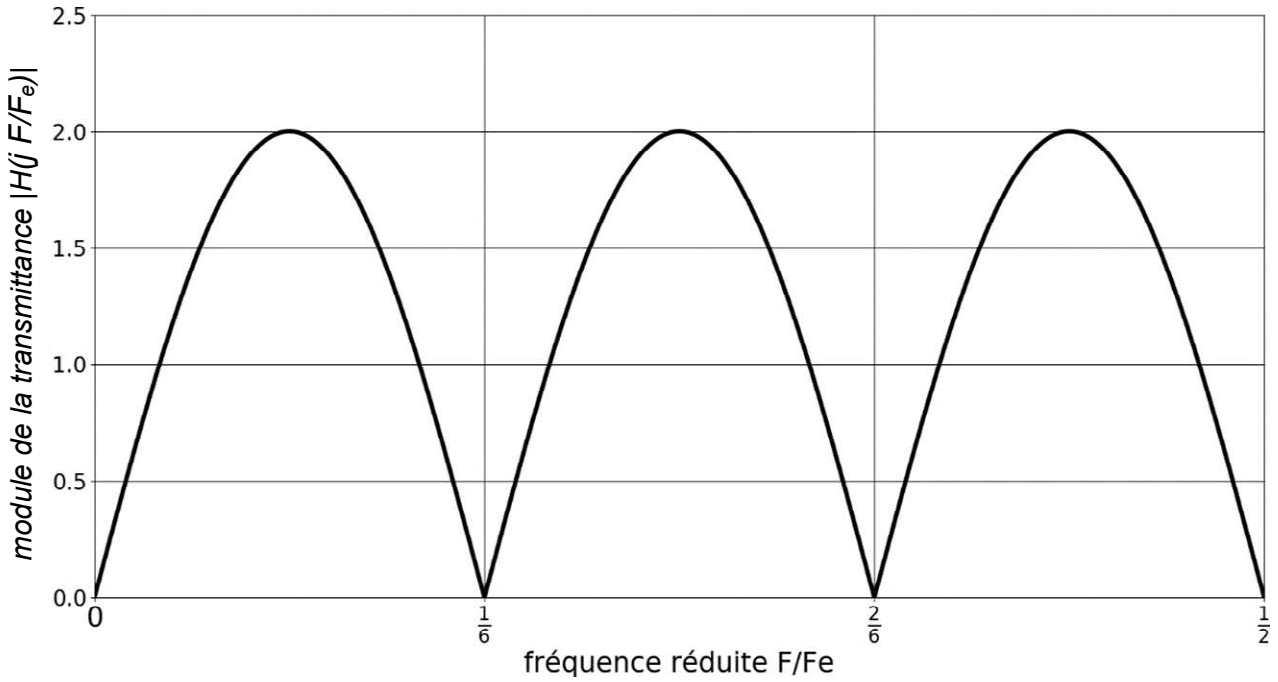

Figure 4 – Diagramme d'amplification du Filtre

La figure 4 donne l'allure du module $|H(j\ F/F_e)|$ en fonction de la fréquence réduite F/F_e.

Q34. Préciser, en justifiant votre réponse à partir de la figure 4, si la valeur moyenne du signal $\{x_n\}$, est restituée à la sortie du filtre.

Q35. Indiquer le(s) élément(s) de la figure 4 permettant d'affirmer que le filtre élimine toute composante périodique de période 6 qui serait présente sur le signal d'entrée $\{x_n\}$.

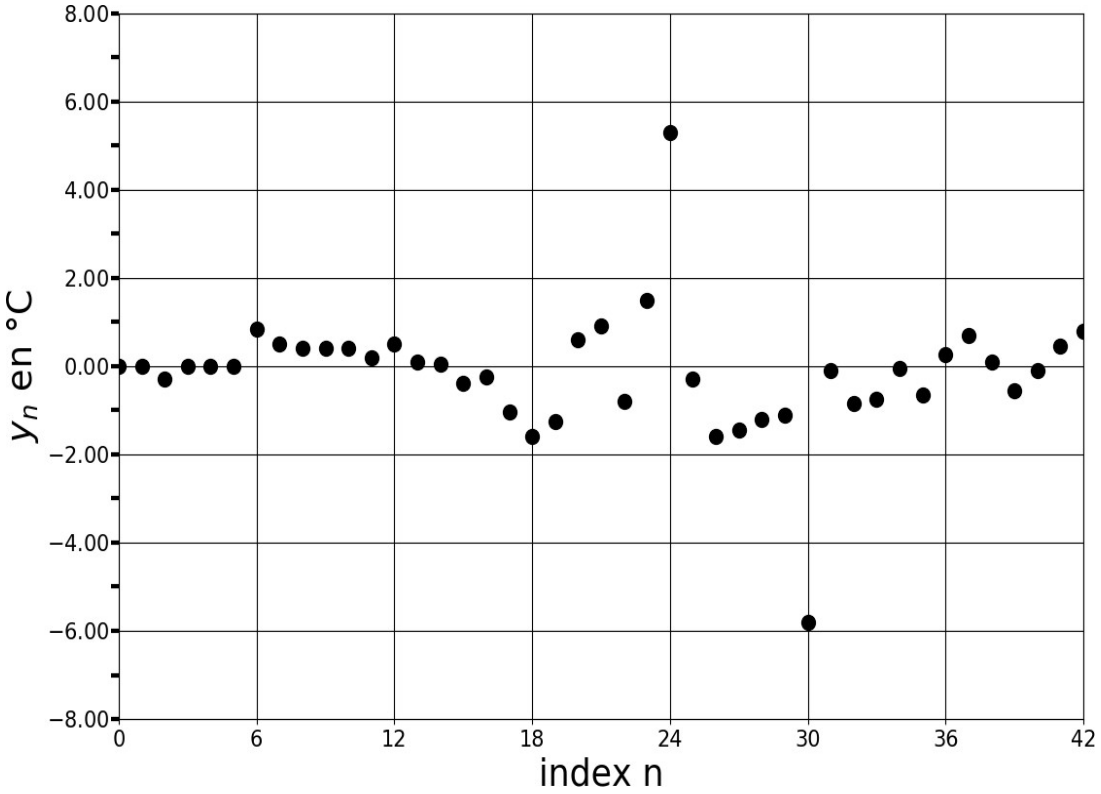

Figure 5 – Signal $\{y_n\}$ en sortie de filtre

Le signal $\{x_n\}$ donné à la figure 3 est appliqué à l'entrée du filtre. Le signal en sortie de filtre $\{y_n\}$ est représenté sur la figure 5.

Q36. Indiquer comment utiliser le signal $\{y_n\}$ de la figure 5 pour lancer une alerte de variation anormale de température.

Partie C. Performances comparées de deux modulations 4G

La norme 4G-LTE prévoit d'utiliser plusieurs types de modulation pour transmettre des données. Afin de simplifier, l'étude se limitera dans ce sujet à deux modulations : la QPSK et la 16-QAM. La fréquence porteuse et la puissance d'émission ont la même valeur pour ces deux modulations.

L'objectif de cette partie est de choisir une modulation qui permet d'avoir un taux d'erreur binaire inférieur à 10^{-4} pour un rapport signal sur bruit SNR_{dB} de 10 dB.

Dans un premier temps, le modulateur QPSK est étudié.
Le signal e(t) émis par le modulateur QPSK lors de l'émission du $k^{ème}$ état a pour expression :

$$e(t) = E_{max} \cos(2 \cdot \pi \cdot F_p \cdot t + \varphi_k)$$

La valeur de la phase φ_k dépend de l'état des bits émis.

La porteuse non modulée u(t), qui sert de référence de phase, a pour expression :

$$u(t) = U_{max} \cos(2 \cdot \pi \cdot F_p \cdot t)$$

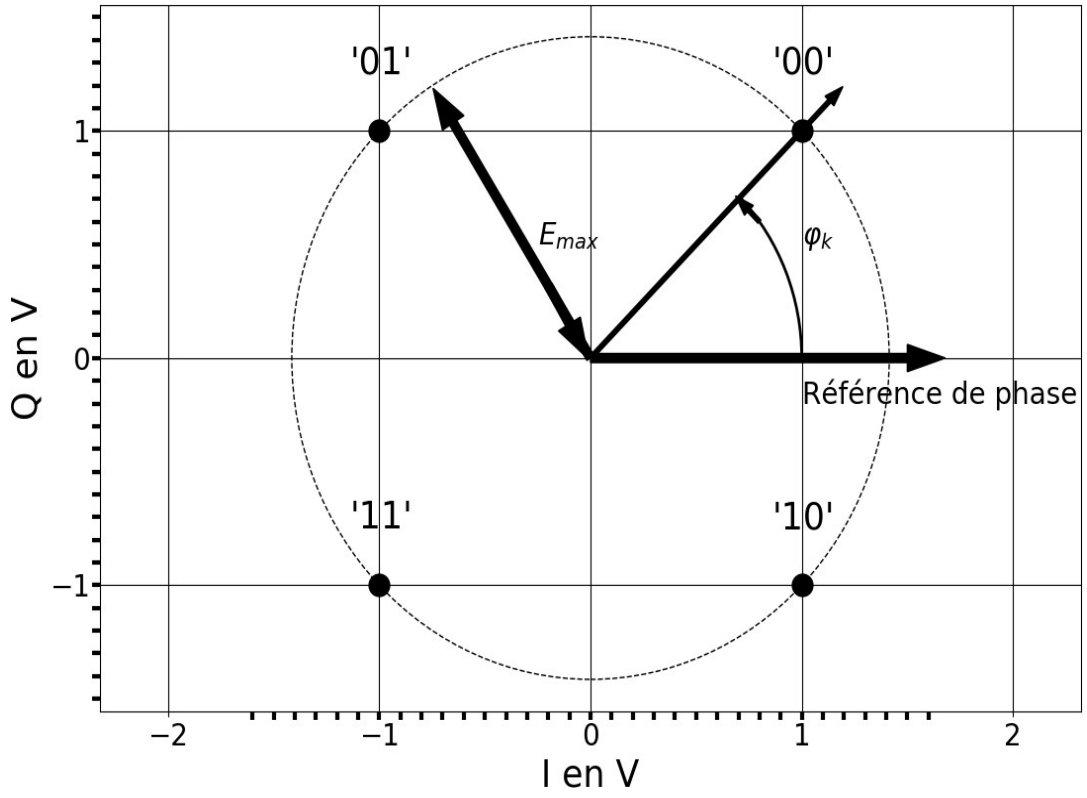

Figure 6 – Constellation QPSK

Les 4 états de la modulation QPSK sont donnés sur le diagramme de constellation, figure 6.

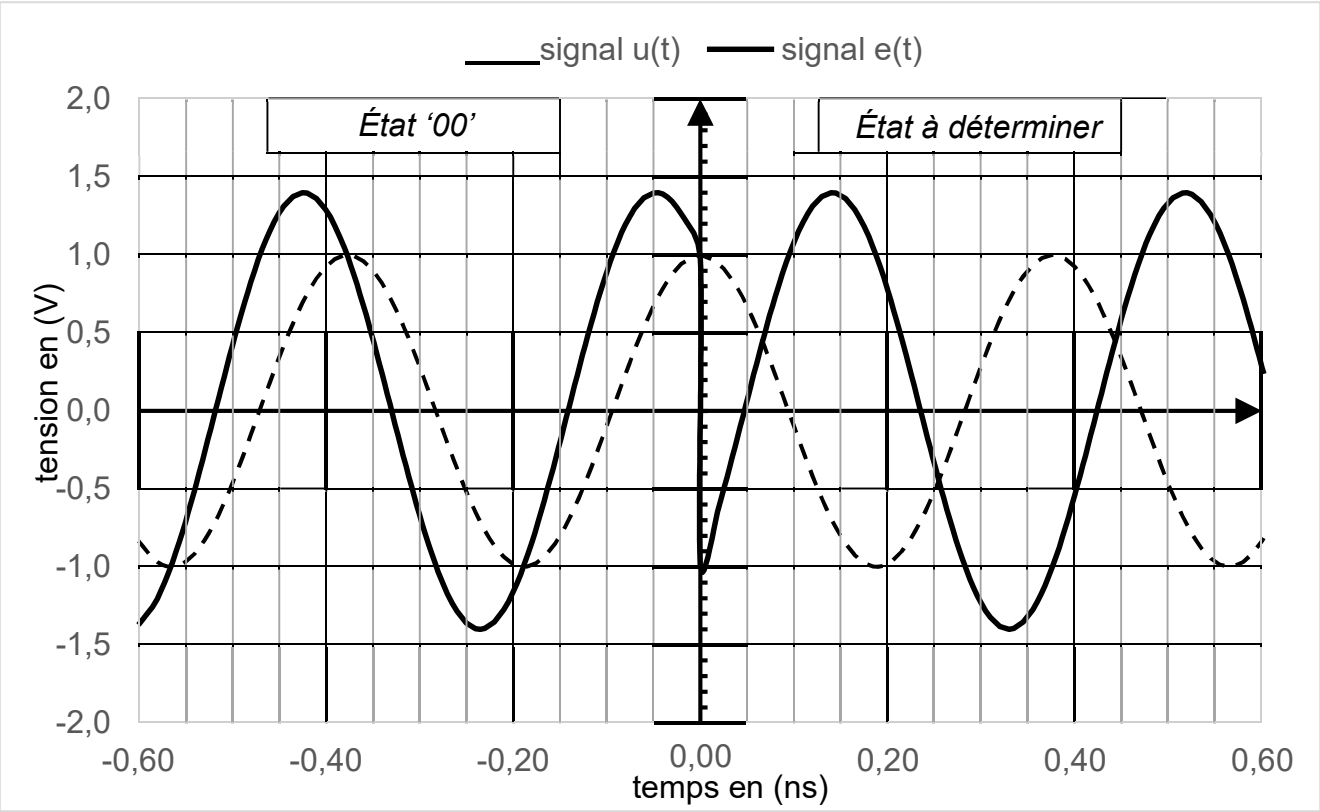

Figure 7 – Chronogramme d'un signal modulé QPSK

Un chronogramme du signal e(t) modulé QPSK est donné en trait plein sur la figure 7. Il correspond à l'émission de l'état '00' pour t < 0 et d'un état indéterminé pour t > 0.

Le chronogramme de la porteuse non modulée u(t) est tracé en pointillés sur la figure 7.

Q37. Déterminer la valeur de la fréquence de la porteuse, notée F_p.

Q38. Déterminer la valeur efficace du signal e(t), notée E, en supposant que ce signal est sinusoïdal.

La tension e(t) est appliquée aux bornes d'une résistance R.

Q39. Exprimer la puissance moyenne, notée P_{QPSK}, dissipée par e(t) dans la résistance R, en fonction de E et R.

L'état '00' a été émis pour t < 0. On cherche à déterminer l'état émis pour t > 0 de la figure 7.

Q40. Décrire la méthode utilisée pour mesurer le déphasage, noté φ, du signal de e(t) par rapport à la porteuse u(t) pour t > 0 à partir du contenu de la figure 7.

Pour la suite du problème, on considère que le déphasage de e(t) par rapport à u(t) est de - 135°.

Q41. Identifier alors l'état émis pour t > 0, à l'aide de la figure 6.

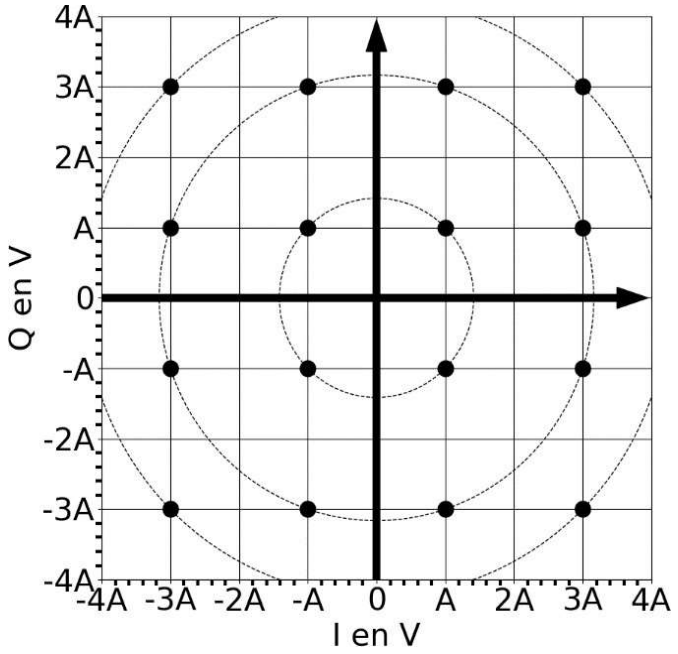

Figure 8 – Constellation 16-QAM

Le signal modulé 16-QAM peut prendre trois valeurs d'amplitudes différentes.

L'étude porte maintenant sur le modulateur qui émet en 16-QAM. Les 16 états de cette modulation sont donnés sur le diagramme de constellation en figure 8. La valeur du paramètre A, qui s'exprime en volts, sera déterminée ultérieurement.

En modulation 16-QAM, le signal e(t) est modulé en phase et en amplitude. Son expression analytique, lors de l'émission du $k^{ème}$ état, est de la forme :

$$e(t) = E_k \cos(2\cdot\pi\cdot F_p\cdot t + \varphi_k)$$

Q42. Compléter le document réponse **DR-SP1**, en déterminant les deux valeurs d'amplitudes manquantes ainsi que le nombre d'états correspondants, en fonction de A.

Les 16 états de la constellation 16-QAM sont équiprobables. La tension e(t) appliquée aux bornes d'une résistance R dissipe une puissance moyenne P_{QAM}.

La puissance moyenne du signal e(t), modulé en 16-QAM, a pour expression :

$$P_{QAM} = \frac{5A^2}{R}$$

Le modulateur émet avec la même puissance moyenne quelle que soit la modulation employée, QPSK ou 16-QAM.

Q43. Démontrer que la valeur du paramètre A doit être égale à environ 0,45 V pour que la modulation 16-QAM ait la même puissance que la QPSK. On utilisera l'expression de P_{QPSK} établie à la question **Q39.**

Q44. Déterminer l'écart de tension, en volt, de la position de deux états plus proches voisins, pour chacune des deux constellations.

Q45. En déduire, parmi les deux modulations (QPSK ou 16-QAM), celle qui est la plus sensible au bruit présent sur le canal de transmission.

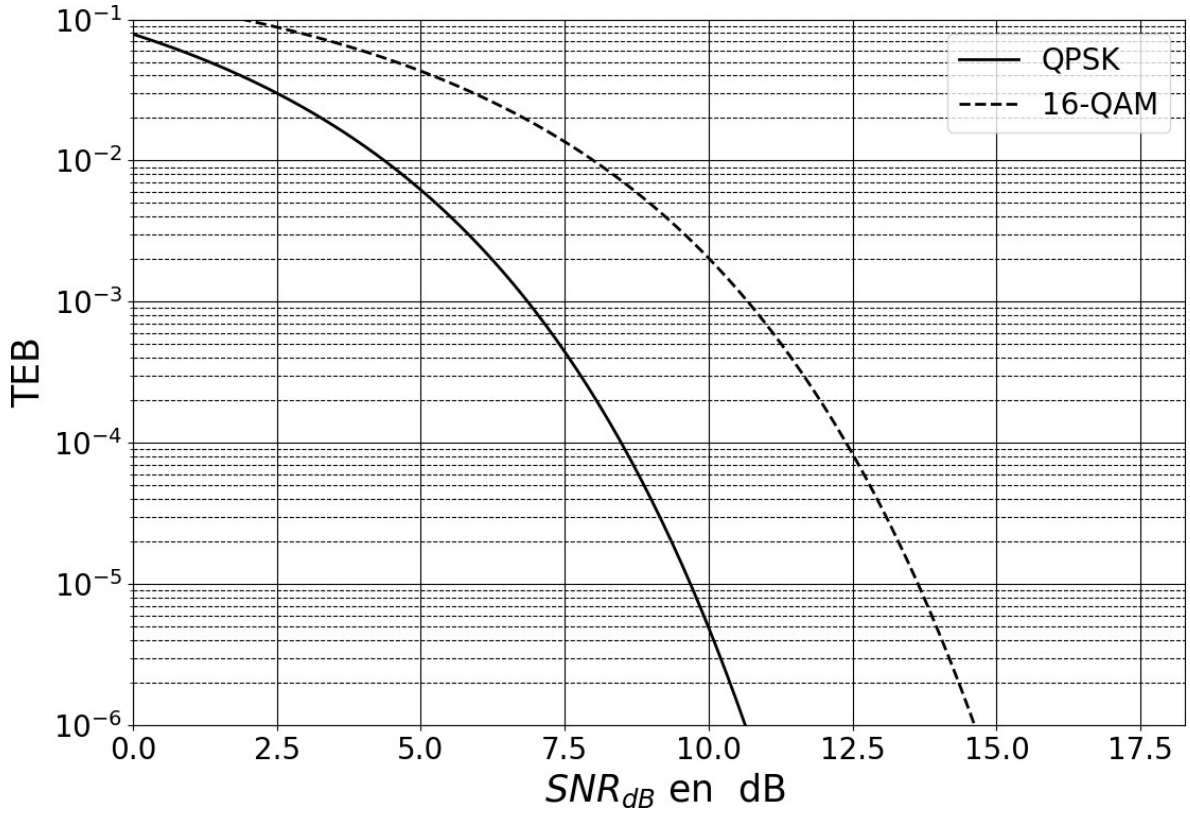

Figure 9 – TEB en fonction de SNR_{dB}

La figure 9 donne le taux d'erreur binaire, TEB, en fonction du rapport signal sur bruit du canal SNR_{dB} pour les deux modulations.

Le rapport signal sur bruit SNR_{dB} dans le canal de transmission doit être de 10 dB.

Q46. Déterminer, dans ces conditions, le taux d'erreur binaire, noté TEB, pour les deux modulations.

Q47. Préciser, dans ces conditions, la modulation qui doit être utilisée.

DOCUMENT RÉPONSES - Sciences Physiques

À RENDRE AVEC LA COPIE

Réponses à la question Q29

n	**-1**	**0**	**1**	**2**	**3**	**4**	**5**	**6**	**7**	**8**	**9**
x_n	0	1	0	0	0	0	0	0	0	0	0
x_{n-1}	0	0	1	0	0	0	0	0	0	0	0
x_{n-2}	0	0	0	1	0	0	0	0	0	0	0
x_{n-3}	0	0	0	0	1	0	0	0	0	0	0
x_{n-4}	0	0	0	0	0	1	0	0	0	0	0
x_{n-5}	0	0	0	0	0	0	1	0	0	0	0
x_{n-6}	0	0	0	0	0	0	0	1	0	0	0
y_n	**0**	…	…	…	…	…	…	…	…	…	…

Réponses à la question Q42

Amplitude en Volt	**Nombre d'états**
$\sqrt{2}$ A	4
…	…
…	…

DOCUMENTATION

PP1 : Fiche technique Modem LM4G-LTE 2
PP2 : APN Privé 6
PP3 : VPN (Virtual Private Network) 8
PP4 : Protocole pré-formatage SMS 9
PP5 : Protocole de communication ALPHA® 11
PP6 : Diagramme de classes partiel de l'application embarquée 13
PP7 : Modélisation de la base de données 14
PP8 : Principaux types de données MySQL 15
PP9 : Principales Requêtes SQL 16

PP1 : Fiche technique Modem LM4G-LTE

KORTEX PSI

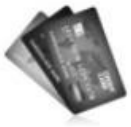

Machine to Machine 4G Lyra Network

LM4G by Lyra Network

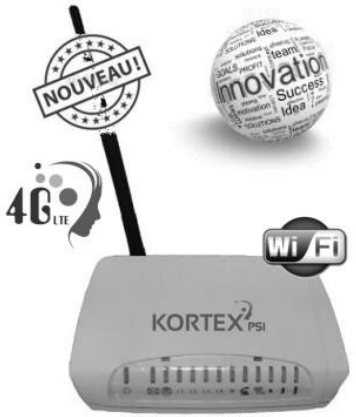

Réf.: X095SLM4G

POINTS CLES

- Modules intégré 3G ou 4G LTE multi-bandes, WIFI
- Configuration simple & rapide via le portail LYRA ou à partir de l'interface Web
- Compatible avec la totalité des TPE IP/Wifi, automates et serveurs Monétiques.
- Compatible LYRA SECURE SWITCH LSS (COMPATIBLE LSS LYRA SECURE SWITCH)
- Attachement automatique en mode 3G ou 4G LTE
- 4 ports LAN, 1 port WAN
- Management TR069
- Connexion sécurisée
- Supporte un grand nombre d'applications M2M

Un routeur cellulaire spécialement conçu pour les applications monétiques professionnelles

Le **LM4G LTE** est un routeur cellulaire monétique professionnel disponible en version 3G/4G LTE de faible encombrement pouvant être utilisé avec des terminaux de paiement Ethernet (fonction concentrateur), des serveurs monétiques locaux ou centralisés.

La sécurisation des transactions bancaires est assurée par le protocole SSL V3 disponible dans les terminaux de paiement ou dans LSS (Lyra Secure Switch), pour les serveurs monétiques locaux. Notre routeur **LM4G LTE** est totalement indépendant des équipements monétiques en place, et parfaitement compatible avec l'ensemble des solutions monétiques IP du marché.

En présence d'une ligne ADSL, grâce à son proxy intégré le **LM4G LTE** est en mesure d'assurer une fonction de secours 3G/4G LTE en cas de coupure de celle-ci. Il répond également à de multiples besoins de communication en **M2M** (Machine to Machine) pour des systèmes industriels, monétiques ou informatiques.

Ce routeur peut être utilisé pour des connexions entrantes ou sortantes en fonction du type d'applications.

Pourquoi une fonction de secours intégrée ?

Les solutions de monétique sur IP/ADSL permettent de concentrer le maximum d'équipements et d'applications bancaires sur un seul et même lien IP. Pourtant, en cas de rupture du réseau IP/ADSL, il est capital pour un magasin de maintenir la qualité de service et de continuer à accepter les cartes bancaires, privatives ou à maintenir d'autres services. Sa capacité à rétablir automatiquement le lien IP du magasin au travers d'une connexion à haut débit sans fil (3G ou 4G), et à garantir la continuité de service et la sécurité pour les appels bancaires, font de notre routeur **LM4G LTE** l'assurance

FC RoHS CE

sérénité de votre activité.
Dans le cadre d'un « Backup » Monétique, les flux des terminaux IP ou du serveur monétique/LSS arrivent sur le **LM4G LTE** qui les renvoie sur le routeur IP/ADSL du magasin. En cas de rupture du lien IP/ADSL, le **LM4G LTE** va automatiquement orienter les flux monétiques du magasin sur le réseau cellulaire de secours et garantir ainsi la continuité d'acheminement des transactions bancaires sous IP. Une fois le réseau rétabli, le retour en mode IP/ADSL se fait de manière transparente pour l'utilisateur.
Le **LM4G LTE** est équipé :

- De quatre ports Ethernet LAN et d'un accès Wifi pour la connexion de PC, d'automates, de terminaux de paiements IP et/ou Wifi.
- De treize indicateurs lumineux dont 3 permettent de connaître à tout moment la force du signal.

Interface Web & facearrière du routeur LM4G LTE

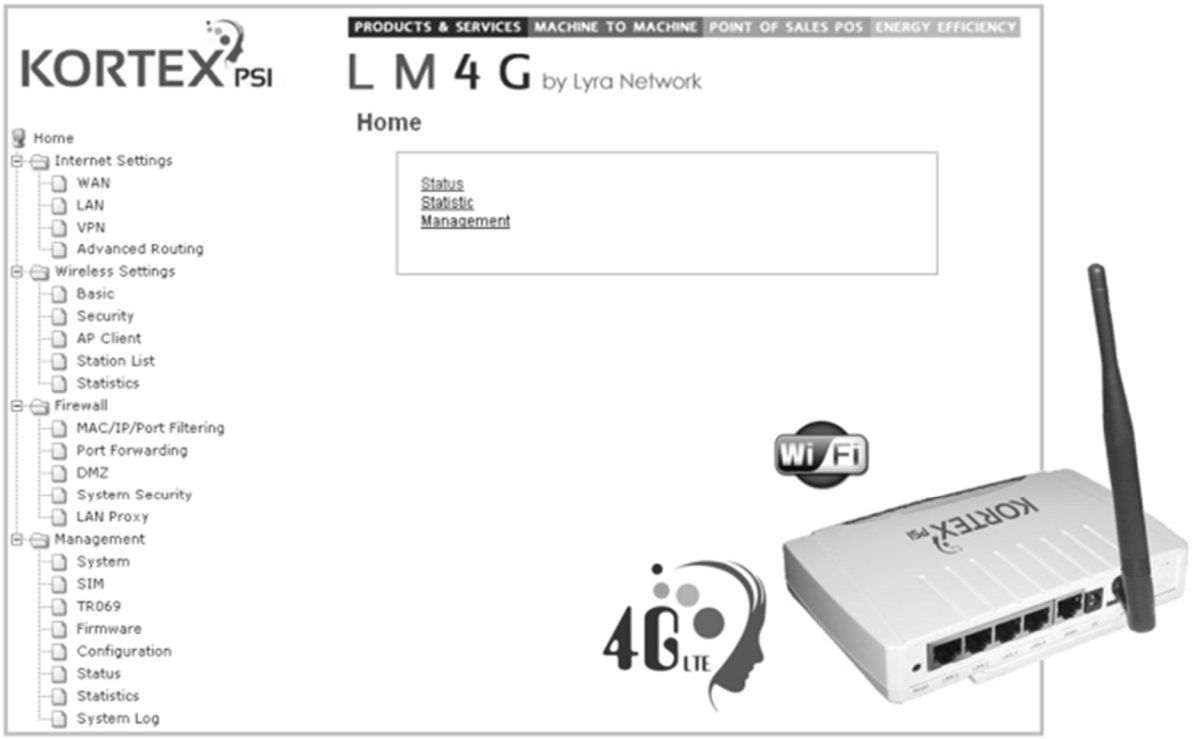

Les cartes SIM

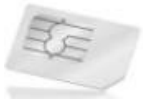

Dans le cadre d'une utilisation de notre équipement avec les réseaux 4G LTE, 3G/3G+ ou GPRS/EDGE, vous devez disposer d'une carte SIM adaptée à votre usage. Nous vous proposons pour cela un large éventail de cartes SIM et de forfaits avec les principaux opérateurs :

- APN privé sécurisé LYRA
- APN public délivrant des adresses IP dynamiques publiques ou privées
- SIM Multi-opérateurs
- 2Mo, 5Mo, 10Mo, illimités.

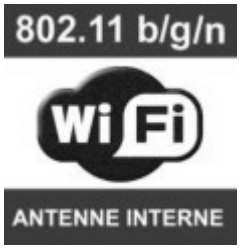

Caractéristiques matérielles

- 4 port LAN Fast Ethernet 10/100 (RJ45)
- 1 port WAN Fast Ethernet 10/100 (RJ45)
- Modem ***intégré*** haute vitesse 3G, 3G+ et **4G**
- Lecteur de carte SIM intégré (SIM CR 3.0V, 1,8V)
- Connecteur SMA pour antenne externe (50 Ohm)
- Point d'accès sans fil 802.11n intégré
- 13 indicateurs lumineux (LEDS) :

o Alimentation, WAN, sans fil, LAN (ports 1-4), SMS, 3G/4G, niveaux, config...

- Bouton reset pour retour en configuration usine

Fonctionnalités

Configuration	Interface de configuration Web / Telnet sur ports 23 et 2000 Configuration et supervision au travers du portail LYRA • Se connecter à la SIM • LyraDynDNS • LyraProxy • Proxy LM4G ...
Informations	Affichage du statut : • Référence du module • Niveau de réception (CSQ) • Type de connexion : HSPA, UMTS, EDGE... • ICCID (numéro de carte SIM) • IMEI (numéro unique du module) Journal d'utilisation (logs) Envoi des notifications vers un serveur
Gestion	Management local et distant de l'équipement par : • Web Http / Telnet port 2000 et 23 (activable) • SMS avec des mots clés prédéfinis
SMS	Envoi / Réception de SMS Serveur de SMS sur le port 2005 (défaut)
Protocoles de communications	IP, NAT, DHCP, PAP, CHAP, PPP, TCP, UDP, http, NTP, TR-069 (option)

Spécification du routeur LM4G
KORTEX

Connexion	Fonctionnement **automatique** sur les réseaux **3G/4G** Multiples tentatives de connexions Reboot automatique / programmable Mode de connexion sur demande Gestion du code Pin de la carte SIM et APN
Secours	Basculement automatique en 3G/4G sur indisponibilité de l'ADSL ou du port WAN et retour automatique vers l'ADSL ou le port WAN dès disponibilité AP-WIFI secours 3G/4G Ordre de priorité des WAN : WIFI, 3G/4G, WAN
Routage	Routage statique, Routage dynamique RIP (Routing Information Protocol) v1 et v2 Routage entre réseaux locaux virtuels (VLAN)
Facilités	Mise à jour du firmware possible Import/Export de configuration Serveur de temps NTP Statistiques de consommation Reboot par interface Web ou Telnet
Facilités	Serveur DHCP (Dynamic Host Configuration Protocol) Protocole PPPoE (Point-to-Point Protocol over Ethernet) Protocole de tunnelisation point à point (PPTP) Protocole de tunnelisation couche 2 (L2TP) VPN « Pass-Through » DNS dynamique (DynDNS.org, No-ip.com, Ovh.com, Lyraddns.com...) Traduction d'adresse réseau NAT (masquage des adresses) Gestion des ports, Serveurs virtuels Périphérie du réseau configurable par DMZ sur une adresse IP LAN
Sécurité	Pare-feu dynamique (SPI) Filtrage MAC/IP/PORT Redirection de port Blocage SYN Flood Blocage du Scan des ports Blocage des Ping en provenance du WAN Système d'exploitation interne « Linux » fiable et sécurisé Accès au routeur avec mode Admin et User protégés par mot de passe

Caractéristiques cellulaires
4G

Fréquences 4G LTE FDD	Bande 1 : 2100 MHz Bande 3 : 1800 MHz Bande 7 : 2600 MHz Bande 8 : 900 MHz Bande 20 : 800 MHz
Fréquence 4G LTE TDD	Bande 40 : 2600 Mhz autres pays (Lithuania (mezon), Russia (Tele2, Vainah Telecom)
Débit LTE-FDD	Jusqu'à 100Mbps en réception et 50Mbps en émission
Débit LTE-TDD	Jusqu'à 61Mbps en réception et 18Mbps en émission

PP2 : APN Privé

APN pour (Access Point Name).
L'APN privé est une solution avantageuse en matière de sécurité et de gestion à distance des objets connectés.

L'installation, l'exploitation et la maintenance des flottes d'objets connectés sont les trois étapes primordiales pour le déploiement d'un projet IoT/M2M. Dans le cadre de l'industrialisation d'un projet de grande envergure, il est nécessaire de pouvoir assurer la gestion à distance des objets pour des opérations de maintenance, des actes de supervision ou des ajouts de services.

Connexion via Internet VS connexion via un réseau privé

Il est possible de connecter un objet électronique via Internet – ou un autre réseau – à condition de connaître l'adresse IP associée à l'objet en question. Visible et accessible depuis Internet, l'adresse IP Publique permet au serveur de l'identifier et de gérer à distance différentes opérations de maintenance. L'avantage de connecter un objet via une adresse IP Publique réside dans sa simplicité d'installation. Mais à quel coût ! Étant accessible sur Internet, elle présente des failles au niveau sécurité : des hackers pourraient contourner les défenses mises en place, accéder aux objets/boîtiers et mettre en péril la sécurité des données et du système.

Un objet peut également être connecté via un réseau privé non visible sur Internet, c'est-à-dire qu'il est associé à une carte SIM avec IP Privée fixe. La carte SIM permet à l'objet d'être connecté au réseau opérateur et de transmettre les données via un lien sécurisé (APN) au système d'information. L'APN privé assure ainsi le lien entre l'objet, les infrastructures Telecom et le système d'information.

L'APN Privé : une solution avantageuse en matière de sécurité et de gestion à distance

L'APN Privé donne la possibilité d'accéder à distance et en temps réel aux objets connectés en toute sécurité, le transfert des flux de données étant infaillible de bout en bout. Cette solution permet de faciliter les opérations de mise à jour, de maintenance et de supervision.

L'APN Privé sert également à gérer l'ensemble des objets de façon isolée du reste du trafic opérateur, ce qui rend la supervision du parc plus simple et plus précise. Enfin, le déploiement de l'APN est unique quel que soit le nombre d'objets connectés associés, c'est-à-dire que l'entreprise qui utilise ces cartes SIM avec IP Privée n'a aucune limitation dans ses déploiements. Bien que cette solution puisse s'avérer complexe lors de son déploiement initial, elle permet, en outre, de bénéficier d'une réduction des coûts internes de fonctionnement et des dépenses d'exploitations.

Les cas d'usage

La télérelève d'une régie des eaux et les distributeurs connectés sont deux exemples d'application où l'utilisation d'un APN Privé peut s'avérer utile.

Aujourd'hui, l'ensemble des équipements d'une régie des eaux sont interrogés à distance par un poste de supervision équipé d'un modem RTC. La relève des données des compteurs est assurée en action de "pooling", c'est-à-dire que les équipements distants sont appelés les uns après les autres. Toutefois, cette action prend un temps considérable et impose des limitations techniques et économiques (facturé en voix à la minute par exemple).

Avec la fin du RTC, prévue en 2022, l'APN privé, couplé à une carte SIM multi-opérateur, devient une solution intéressante. Il permettra un accès à distance en temps réel, une sécurisation efficace du flux de données, une réduction des coûts de communication (facturée en data au ko), une simplification du système de collecte de données, mais également un gain de temps en ce qui concerne l'accès aux équipements. Par ailleurs, grâce à l'option SIM-to-SIM, les objets pourront communiquer entre eux (exemple : communication d'un compteur vers un autre compteur pour distribuer de l'eau).

L'APN privé prend également tout son sens pour les distributeurs connectés, en libre-service, automatiques (nourriture et boissons), mais également pour les consignes connectées (click-and-collect) ou encore les bornes de mobilité verte (voitures, vélos, trottinettes électriques). En effet, ces différentes applications seront associées à des terminaux de paiement ou de contrôle d'accès et auront besoin d'une solution parfaitement sécurisée pour gérer leurs données sensibles (exemple : demande de paiement à une banque). Leurs flux de données doivent donc être parfaitement étanches et sécurisés de bout en bout, et ce sans être accessibles sur Internet.

Sources :
Extrait de la chronique de Frédéric Salles du 21 janvier 2020 dans le le Journal du Net
https://www.journaldunet.com/ebusiness/internet-mobile/1488274-comment-connecter-ses-objets-en-alliant-securite-maintenance-et-supervision-a-distance/

PP3 : VPN (Virtual Private Network)

SSL (Secure Socket Layer) et TLS (Transport Layer Security) sont deux protocoles cryptographiques qui permettent l'authentification, et le chiffrement des données qui transitent entre des serveurs, des machines et des applications en réseau (en particulier quand un client se connecte à un serveur via HTTPS).

IPsec regroupe un ensemble de protocoles de communication sécurisée conçue pour la protection des flux réseaux et en particulier pour établir une communication privée (un tunnel) entre des entités distantes, séparées par un réseau réputé non sûr ou public comme Internet.

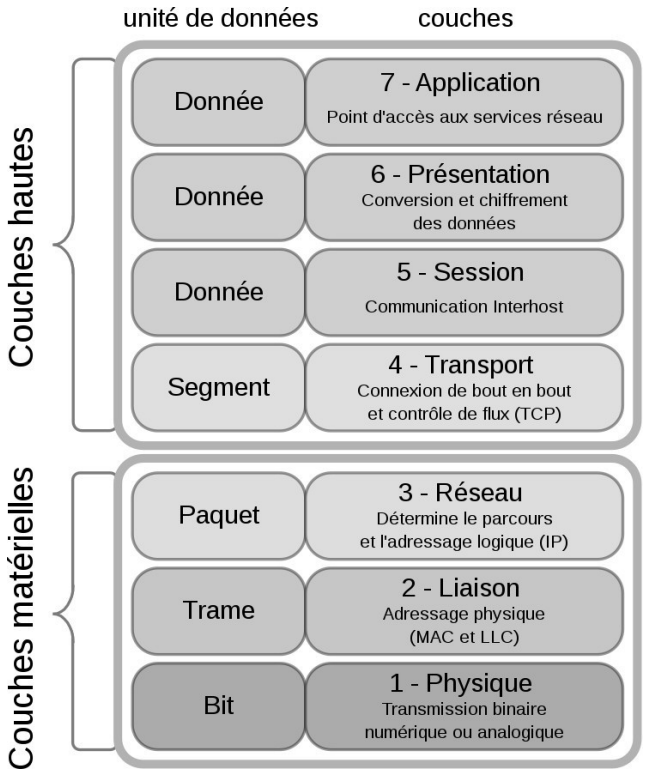

La grande différence entre IPsec et SSL/TLS se situe au niveau des couches réseaux dans lesquelles s'effectuent les étapes d'authentification et de chiffrement.

Par encapsulation, IPsec garantit la confidentialité et l'intégrité d'un flux au niveau de la couche réseau (couche « Internet » de la pile TCP/IP ou couche 3 « réseau » du modèle OSI).

SSL/TLS agit lui beaucoup plus haut dans la pile réseau qu'IPsec, en se plaçant au-dessus de la couche transport réalisée par TCP. C'est un protocole conçu pour garantir la sécurité des communications Web sur Internet en fournissant un « socket sécurisé » pour protéger les paquets IP entre le navigateur et le serveur Web lorsque le flux de données transmis via HTTP nécessite d'être chiffré.

Sources :
Extrait de l'article Arnaud Dufournet (Chief Marketing Officer) du 16/11/2021 du blog THEGREENBOW : « *Pourquoi privilégier les VPN IPsec par rapport aux VPN SSL/TLS* ».
https://www.thegreenbow.com/fr/ressource/blog/pourquoi-privilegier-les-vpn-ipsec/

PP4 : Protocole pré-formatage SMS

Pour simplifier l'envoi de SMS et garder une grande flexibilité par rapport à l'affichage des messages sur les PML, deux types de commandes SMS ont été créés. Chaque commande est protégée par un mot de passe paramétré lors de la configuration du modem avec les logiciels KORTEX. A noter, qu'une commande commence toujours par 4 octets définissant le mot de passe, suivie de MT (Message Type) 1 ou 2 et du signe '=' puis des paramètres appropriés au type de message et au PML voulu.

MT1 : La commande MT1 affiche un message pré-enregistré dans la mémoire du PML.

Exemple : **MT1=A,1** où A représente le message pré-enregistré dans le PML 1.

Si le numéro de PML n'est pas précisé, alors la commande sera exécutée par défaut, sur le premier PML figurant dans la liste.

MT2 : La commande MT2 envoie une ou plusieurs chaînes dans les zones variables d'un message pré-enregistré dans la mémoire du PML. Une chaîne ne doit pas dépasser 50 octets.

Exemple : **MT2=A Plein,B VIDE,1** où Plein et VIDE représentent le texte à afficher dans les zones variables A et B (sensible à la casse) du PML 1.

Un panneau peut stocker jusqu'à six messages pré-enregistrés dans la mémoire, identifiés de A à F. Chaque message peut comporter des zones variables identifiées pas des lettres (A-Z).

Le **panneau 2** de la zone déchetterie dispose de **trois** messages en mémoire (A, B et C) :

Message A	Message B	Message C
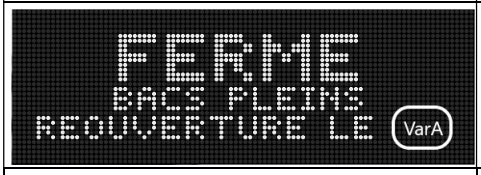	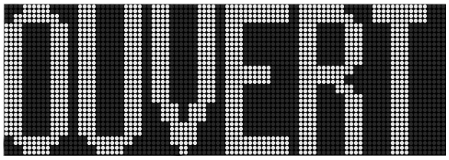	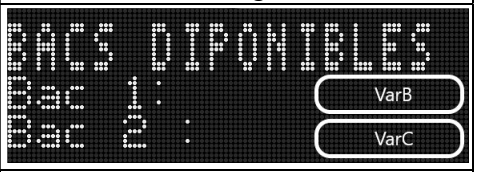
Zone variable A	Pas de zone variable	Zone variable B et C

Par exemple pour afficher le message A sur le panneau 2 :

L'agent devra d'abord envoyer le SMS : **MT1=A**. C'est-à-dire la commande « **MT1** » suivi de l'identifiant du message « **A** » et du numéro de panneau **2**.

Le SMS est alors converti en trame au format du protocole ALPHA® à destination de l'afficheur du panneau, par l'application embarquée sur le Modem Kortex LM4G.

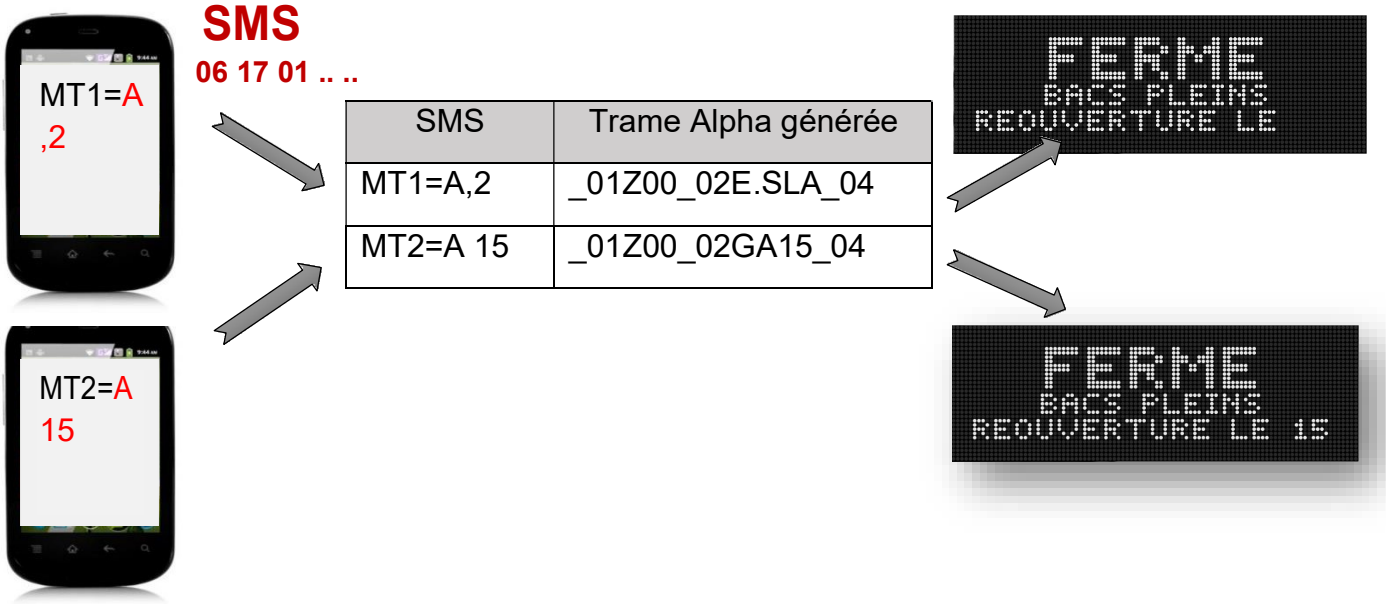

Pour modifier la zone variable et indiquer le jour de réouverture, il faudra qu'il envoi ensuite **MT2=A 15**, où **MT2** est la commande, **A** est l'identifiant de la variable du message A et **15** la valeur de cette variable.

SMS	Trame Alpha générée
MT1=A,2	_01Z00_02E.SLA_04
MT2=A 15	_01Z00_02GA15_04

PP5 : Protocole de communication ALPHA®

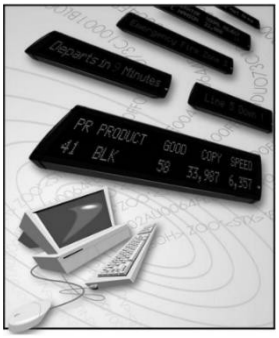

Extrait de la documentation constructeur : *Alpha® Sign Communications Protocol (9708-8061F)*

Alpha® Sign Communications Protocol Revision F

Standard transmission packet ("1-byte" or "^A") format

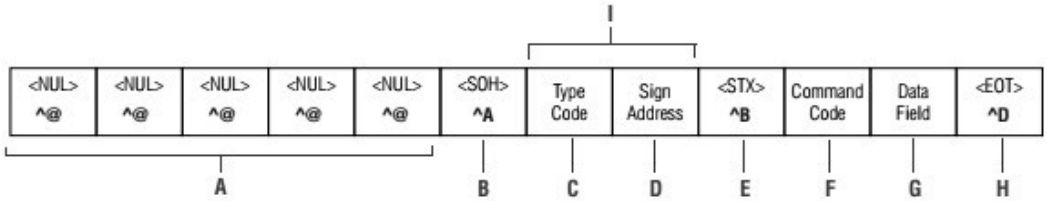

This is called the "1-byte" or "^A" format because single-byte, non-printable control characters like <SOH> are used in the packet:

Item	Name	Description
A	<NUL>	A minimum of five <NUL>s (00H) must be transmitted as packet synchronization characters. Five <SOH>s (01H) may be substituted for the five <NUL>s. The sign uses these five characters to establish the baud rate.
B	<SOH>	The <SOH> (01H) is the "Start Of Header" ASCII character.
C	Type Code	A single ASCII character (to send multiple Type Codes, see item I):

Table 5: Type Codes

Sign Type Code		Sign	Sign Type Code		Sign
"!"	21H	All signs with Visual Verification. This code causes a sign to display the *Transmission OK* message when a transmission packet is received without an error. Otherwise, *Transmission Error* will appear.	"c"	63H	4200C sign
""	22H	Serial clock	"d"	64H	4240C sign
"#"	23H	AlphaVision sign	"e"	65H	215R sign
"$"	24H	Full matrix AlphaVision sign	"f"	66H	215C sign
"%"	25H	Character matrix AlphaVision sign	"g"	67H	4120R sign
"&"	26H	Line matrix AlphaVision	"h"	68H	4160R sign
"0"	30H	Response code used only when a sign responds to a request.	"i"	69H	4200R sign
"1"	31H	One-line signs	"j"	6AH	4240R sign
"2"	32H	Two-line signs	"k"	6BH	300 series sign
"?"	3FH	All signs	"l"	6CH	7000 series sign
"C"	43H	430i sign	"m"	6DH	96x16 matrix Solar sign
"D"	44H	440i sign	"n"	6EH	128x16 matrix Solar sign
"E"	45H	460i sign	"o"	6FH	160x16 matrix Solar sign
"F"	46H	AlphaEclipse 3600 display driver board	"p"	70H	192x16 matrix Solar sign
"G"	47H	AlphaEclipse 3600 Turbo Adapter board	"q"	71H	PPD sign
"L"	4CH	Light sensor probe	"r"	72H	Director sign
"U"	55H	790i sign	"s"	73H	1005 digit controller
"V"	56H	AlphaEclipse 3600 series	"t"	74H	4080C sign
"W"	57H	AlphaEclipse Time/Temp	"u"	75H	210C and 220C signs
"X"	58H	AlphaPremiere 4000 and 9000 series	"v"	76H	AlphaEclipse 3500 signs
"Z"	5AH	All signs	"w"	77H	AlphaEclipse 1500 Time & Temp sign
"^"	5EH	Betabrite sign	"x"	78H	AlphaPremiere 9000 sign
"a"	61H	4120C sign	"y"	79H	Temperature Probe
"b"	62H	4160C sign	"z"	7AH	All signs with memory configured for 26 files ("A" - "Z").

D	Sign Address	The identifier or "address" of the sign represented by two ASCII digits as a number between "00" and "FF" (0 to 255). Address "00" is reserved as a broadcast address. The wildcard character "?" (3FH) can be used to send messages to a range of addresses. For example, a Sign Address of "0?" will access signs with address between 01H and 0FH (1 and 15). To send multiple Sign Addresses, see item I.
E	<STX>	"Start of TeXt" (02H) character. <STX> always precedes a Command Code. NOTE: When nesting packets, there must be at least a 100-millisecond delay after the <STX>.
F	Command Code	One ASCII character that defines the transmission and data types: **Table 6: Command Codes** NOTE: When nesting commands, only one "Read" Command Code may be used, and it must be the last Command Code before the <EOT>. NOTE: The "Write SPECIAL FUNCTION commands" to Speaker Tone Generation must be the last command in a nested string.
G	Data Field	Made up of ASCII characters. The Data Field format is dependent on the preceding Command Code.
H	<EOT>	"End Of Transmission" (04H) character
I	Multiple Type Codes and Sign Address	Instead of sending a single Type Code and Sign Address (like "g02"), multiple Type Codes and Sign Addresses can be transmitted using the following format: Aaa,Bbb,Ccc, . . . where: A, B, and C = ASCII Type Codes aa,bb,cc = ASCII Sign Addresses separated by commas (2CH), for example, g02,U01,21F,220

Command Code		Reference
"A"	41H	Write TEXT file
"B"	42H	Read TEXT file
"E"	45H	Write SPECIAL FUNCTION commands
"F"	46H	Read SPECIAL FUNCTION commands
"G"	47H	Write STRING file
"H"	48H	Read STRING file
"I"	49H	Write SMALL DOTS PICTURE file
"J"	4AH	Read SMALL DOTS PICTURE file
"K"	4BH	Write RGB DOTS PICTURE file (Alpha 3.0 protocol only)
"L"	4CH	Read RGB DOTS PICTURE file (Alpha 3.0 protocol only)
"M"	4DH	Write LARGE DOTS PICTURE file
"N"	4EH	Read LARGE DOTS PICTURE file
"O"	4FH	Write ALPHAVISION BULLETIN message
"T"	54H	Set Timeout Message (Alpha 2.0 and 3.0 protocols only)

PP6 : Diagramme de classes partiel de l'application embarquée

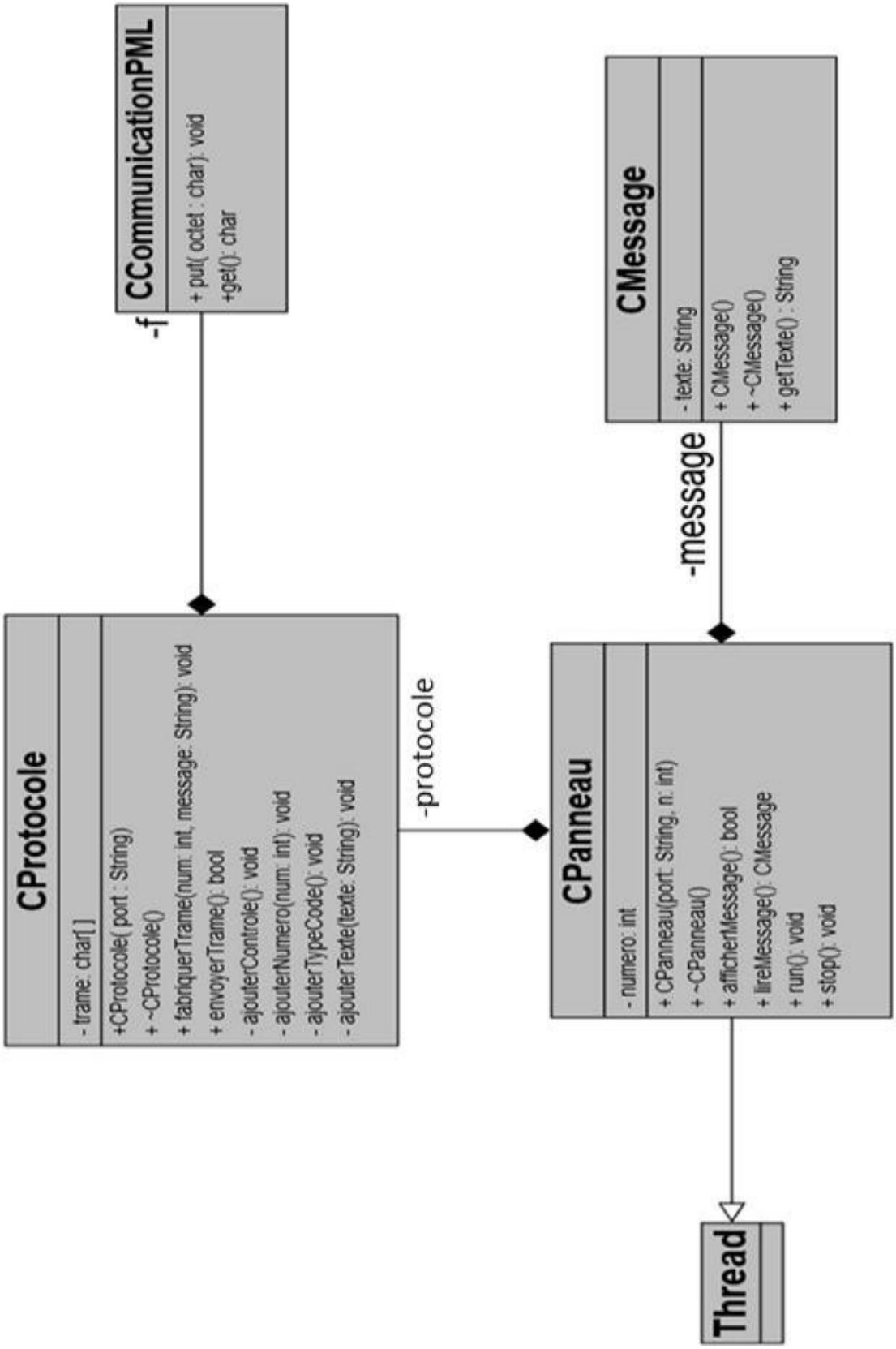

PP7 : Modélisation de la base de données

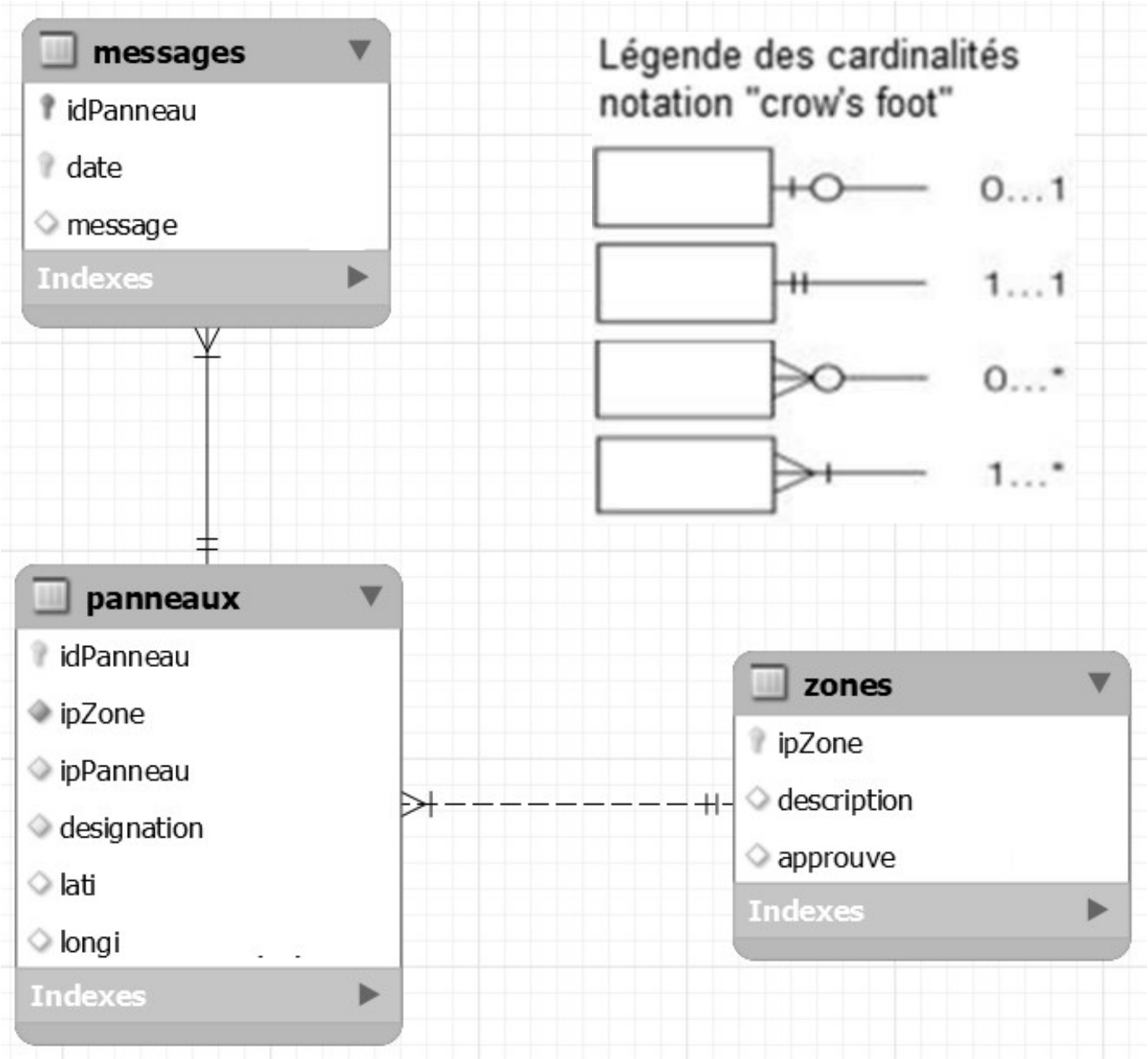

PP8 : Principaux types de données MySQL

MySQL Data Types (extrait)

Data Type	Storage Size (bytes)	Description
String Data Types		
CHAR(s)	s	A FIXED length string (can contain letters, numbers, and special characters). The s parameter specifies the column length in characters - can be from 0 to 255. Default is 1
VARCHAR(s)	s+1	A VARIABLE length string (can contain letters, numbers, and special characters). The s parameter specifies the maximum column length in characters - can be from 0 to 65535
TEXT	string length +2	Holds a string with a maximum length of 65,535 bytes
Numeric Data Types		
TINYINT	1	A very small integer. Signed range is from -128 to 127. Unsigned range is from 0 to 255.
SMALLINT	2	A small integer. Signed range is from -32768 to 32767. Unsigned range is from 0 to 65535.
INT	4	A medium integer. Signed range is from -2147483648 to 2147483647. Unsigned range is from 0 to 4294967295.
BIGINT	8	A large integer. Signed range is from -9223372036854775808 to 9223372036854775807. Unsigned range is from 0 to 18446744073709551615.
FLOAT	4	A floating point number
DOUBLE	8	A normal-size floating point number
Date and Time Data Types		
DATETIME	8	A date and time combination. Format: YYYY-MM-DD hh:mm:ss. The supported range is from '1000-01-01 00:00:00' to '9999-12-31 23:59:59
TIMESTAMP	4	A timestamp. TIMESTAMP values are stored as the number of seconds since the Unix epoch ('1970-01-01 00:00:00' UTC). Format: YYYY-MM-DD hh:mm:ss. The supported range is from '1970-01-01 00:00:01' UTC to '2038-01-09 03:14:07' UTC

PP9 : Principales Requêtes SQL

Utiliser (rendre active) une base de données existante :	**use** nom_de_la_base;
Créer une base de données :	**create database** nom_de_la_base;
Supprimer une base de données	**drop database** nom_de_la_base;
Créer une table dans la base de données active	**create table** nomTable (id **int auto_increment**, champ1 **double**, champ2 **float**, champ3 **varchar**, champ4 **timestamp not null**, champ5 **boolean default false**, ..., **primary key**(id));
Lister la structure d'une table	**describe** nomTable;
Sélectionner toutes les informations de la table	**select** * **from** nomTable;
Sélectionner seulement les informations d'un champ	**select** nomChamp **from** nomTable;
Sélectionner tous les champs de la table nomTable correspondant à deux critères.	**select** * **from** nomTable **where** nomChamp1 = 'poste' **and** nomChamp3 < 12;
Sélectionner sur plusieurs tables (jointure) nomTable1.nomChamp1 est clé primaire. nomTable2.nomChamp4 est une clé étrangère vers nomTable1.	**select** * **from** nomTable1, nomTable2 **where** nom_table1.nomChamp1 = nom_table2.nomChamp4;
Écrire une nouvelle entrée dans une table	**insert into** nomTable(champ1,champ2) **values**(32.327432, 'un texte');
Modifier les informations d'un enregistrement dont le champ date = '2018/07/21 0:28:12';	**update** nomTable **set** nomChamp1 = 10, valeur2 = 32 **where** date = '2018/07/21 0:28:12';
Ajouter des nouveaux champs (colonnes) dans une table	**alter table** nomTable **add** champ1 **double**, **add** champ2 **boolean default false**;

Remarque : Dans la colonne de droite les mots en gras sont des mots réservés par le langage SQL.